円周をしらべよう！
円周率は「3.14」とします。

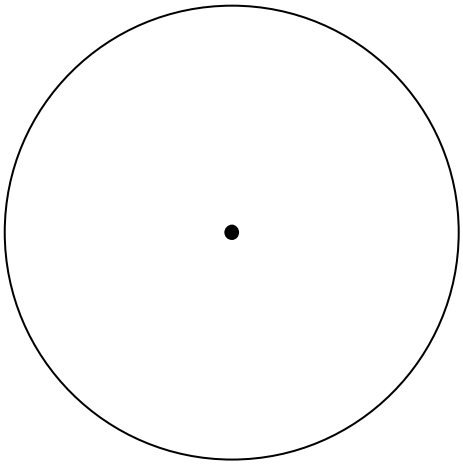

円周を調べましょう。

答え：＿＿＿＿＿＿＿＿＿＿.

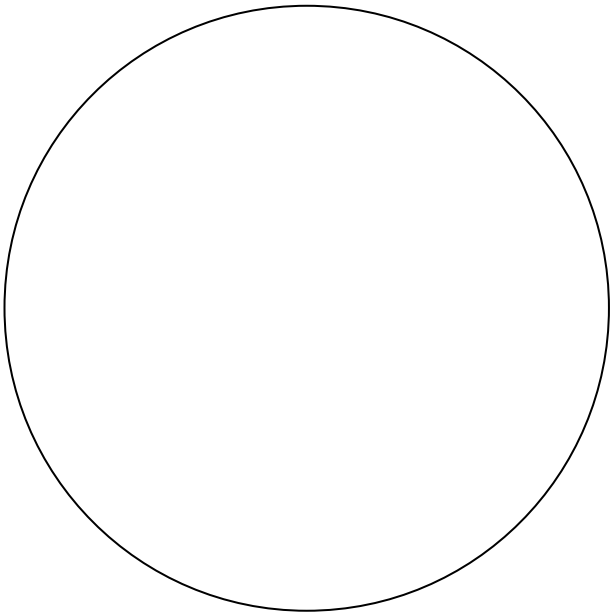

円周を調べましょう。円の中心を調べておく必要があります。

答え：＿＿＿＿＿＿＿＿＿＿.

Copyright © Alpha.Inc All Rights Reserved.

円周をしらべよう！
円周率は「3.14」とします。

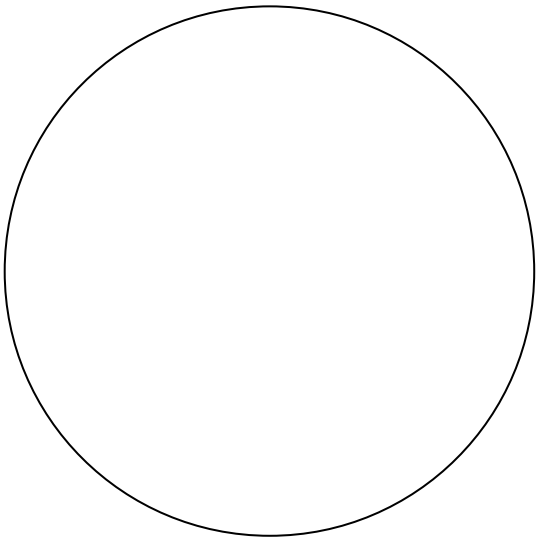

円周を調べましょう。

答え：＿＿＿＿＿＿＿＿＿＿.

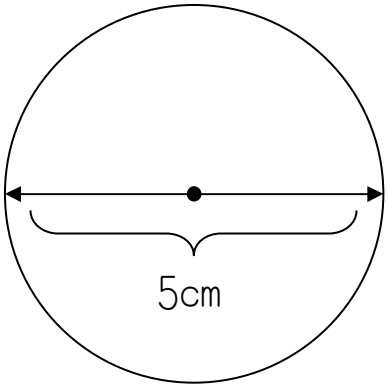

円周を調べましょう。

答え：＿＿＿＿＿＿＿＿＿＿.

Copyright © Alpha.Inc All Rights Reserved.