割り切れるまで割ろう_2桁(20まで)÷1桁_問題

名前：＿＿＿＿＿＿＿＿＿＿＿＿＿＿＿＿.

割り切れるまで計算してください

(01) 6÷4 こたえ：	(02) 13÷5 こたえ：	(03) 6÷8 こたえ：
(04) 9÷2 こたえ：	(05) 17÷5 こたえ：	(06) 15÷8 こたえ：

＿＿＿＿分＿＿＿＿秒

Copyright © Alpha.Inc All Rights Reserved.

割り切れるまで割ろう_2桁(20まで)÷1桁_問題

名前：＿＿＿＿＿＿＿＿＿＿＿＿＿＿＿＿.

割り切れるまで計算してください

(01) 7÷8 こたえ：	(02) 4÷8 こたえ：	(03) 10÷4 こたえ：
(04) 6÷8 こたえ：	(05) 13÷2 こたえ：	(06) 3÷6 こたえ：

＿＿＿＿分＿＿＿＿秒

Copyright © Alpha.Inc All Rights Reserved.

割り切れるまで割ろう_2桁(20まで)÷1桁_問題

名前：＿＿＿＿＿＿＿＿＿＿＿＿＿＿＿＿.

割り切れるまで計算してください

(01) 17÷8 こたえ：	(02) 12÷8 こたえ：	(03) 6÷8 こたえ：
(04) 1÷2 こたえ：	(05) 9÷5 こたえ：	(06) 3÷5 こたえ：

＿＿＿＿分＿＿＿＿秒

Copyright © Alpha.Inc All Rights Reserved.

割り切れるまで割ろう_2桁(20まで)÷1桁_問題

名前：＿＿＿＿＿＿＿＿＿＿＿＿＿＿＿＿.

割り切れるまで計算してください

(01) 1÷5 こたえ：	(02) 10÷4 こたえ：	(03) 15÷4 こたえ：
(04) 13÷8 こたえ：	(05) 8÷5 こたえ：	(06) 3÷4 こたえ：

＿＿＿＿分＿＿＿＿秒

Copyright © Alpha.Inc All Rights Reserved.

割り切れるまで割ろう_2桁(20まで)÷1桁_問題

名前：＿＿＿＿＿＿＿＿＿＿＿＿＿＿＿＿.

割り切れるまで計算してください

(01) 9÷5 こたえ：	(02) 5÷4 こたえ：	(03) 16÷5 こたえ：
(04) 5÷2 こたえ：	(05) 19÷2 こたえ：	(06) 19÷4 こたえ：

＿＿＿＿分＿＿＿＿秒

Copyright © Alpha.Inc All Rights Reserved.

割り切れるまで割ろう_2桁(20まで)÷1桁_問題

名前：＿＿＿＿＿＿＿＿＿＿＿＿＿＿＿＿.

割り切れるまで計算してください

(01) 17÷4 こたえ：	(02) 7÷8 こたえ：	(03) 9÷6 こたえ：
(04) 2÷4 こたえ：	(05) 1÷4 こたえ：	(06) 1÷5 こたえ：

＿＿＿＿分＿＿＿＿秒

Copyright © Alpha.Inc All Rights Reserved.

割り切れるまで割ろう_2桁(20まで)÷1桁_問題

名前：＿＿＿＿＿＿＿＿＿＿＿＿＿＿＿＿＿＿＿＿.

割り切れるまで計算してください

(01) 12÷8 こたえ：	(02) 11÷2 こたえ：	(03) 3÷2 こたえ：
(04) 1÷4 こたえ：	(05) 2÷4 こたえ：	(06) 7÷5 こたえ：

＿＿＿＿＿分＿＿＿＿＿秒

Copyright © Alpha.Inc All Rights Reserved.

割り切れるまで割ろう_2桁(20まで)÷1桁_問題

名前：＿＿＿＿＿＿＿＿＿＿＿＿＿＿＿＿.

割り切れるまで計算してください

(01) 10÷4 こたえ：	(02) 17÷2 こたえ：	(03) 7÷8 こたえ：
(04) 9÷8 こたえ：	(05) 14÷8 こたえ：	(06) 7÷5 こたえ：

＿＿＿＿分＿＿＿＿秒

Copyright © Alpha.Inc All Rights Reserved.

割り切れるまで割ろう_2桁(20まで)÷1桁_問題

名前：＿＿＿＿＿＿＿＿＿＿＿＿＿＿＿＿.

割り切れるまで計算してください

(01) 5÷2 こたえ：	(02) 14÷8 こたえ：	(03) 17÷8 こたえ：
(04) 8÷5 こたえ：	(05) 3÷6 こたえ：	(06) 19÷5 こたえ：

＿＿＿＿分＿＿＿＿秒

Copyright © Alpha.Inc All Rights Reserved.

割り切れるまで割ろう_2桁(20まで)÷1桁_問題

名前：＿＿＿＿＿＿＿＿＿＿＿＿＿＿＿＿.

割り切れるまで計算してください

(01) 11÷8 こたえ：	(02) 17÷2 こたえ：	(03) 7÷5 こたえ：
(04) 19÷4 こたえ：	(05) 13÷4 こたえ：	(06) 1÷2 こたえ：

＿＿＿＿分＿＿＿＿秒

Copyright © Alpha.Inc All Rights Reserved.

割り切れるまで割ろう_2桁(20まで)÷1桁_問題

名前：＿＿＿＿＿＿＿＿＿＿＿＿＿＿＿＿.

割り切れるまで計算してください

(01) 13÷2 こたえ：	(02) 2÷8 こたえ：	(03) 18÷4 こたえ：
(04) 17÷8 こたえ：	(05) 13÷5 こたえ：	(06) 11÷4 こたえ：

＿＿＿＿＿分＿＿＿＿＿秒

Copyright © Alpha.Inc All Rights Reserved.

割り切れるまで割ろう_2桁(20まで)÷1桁_問題

名前：＿＿＿＿＿＿＿＿＿＿＿＿＿＿＿＿.

割り切れるまで計算してください

(01) 6÷4 こたえ：	(02) 2÷8 こたえ：	(03) 7÷8 こたえ：
(04) 3÷4 こたえ：	(05) 10÷4 こたえ：	(06) 17÷5 こたえ：

＿＿＿＿分＿＿＿＿秒

Copyright © Alpha.Inc All Rights Reserved.

割り切れるまで割ろう_2桁(20まで)÷1桁_問題

名前：＿＿＿＿＿＿＿＿＿＿＿＿＿＿＿＿.

割り切れるまで計算してください

(01) 2÷5 こたえ：	(02) 1÷2 こたえ：	(03) 3÷6 こたえ：
(04) 3÷5 こたえ：	(05) 9÷8 こたえ：	(06) 17÷4 こたえ：

＿＿＿＿分＿＿＿＿秒

Copyright © Alpha.Inc All Rights Reserved.

割り切れるまで割ろう_2桁(20まで)÷1桁_問題

名前：＿＿＿＿＿＿＿＿＿＿＿＿＿＿＿＿＿＿＿＿.

割り切れるまで計算してください

(01) 17÷4 こたえ：	(02) 16÷5 こたえ：	(03) 2÷4 こたえ：
(04) 1÷4 こたえ：	(05) 8÷5 こたえ：	(06) 7÷8 こたえ：

＿＿＿＿＿分＿＿＿＿＿秒

Copyright © Alpha.Inc All Rights Reserved.

割り切れるまで割ろう_2桁(20まで)÷1桁_問題

名前：＿＿＿＿＿＿＿＿＿＿＿＿＿＿＿＿.

割り切れるまで計算してください

(01) 16÷5 こたえ：	(02) 6÷8 こたえ：	(03) 7÷2 こたえ：
(04) 9÷8 こたえ：	(05) 1÷2 こたえ：	(06) 15÷8 こたえ：

＿＿＿＿分＿＿＿＿秒

Copyright © Alpha.Inc All Rights Reserved.

割り切れるまで割ろう_2桁(20まで)÷1桁_問題

名前：＿＿＿＿＿＿＿＿＿＿＿＿＿＿＿＿＿＿＿＿.

割り切れるまで計算してください

(01) 5÷8 こたえ：	(02) 11÷5 こたえ：	(03) 2÷4 こたえ：
(04) 18÷4 こたえ：	(05) 1÷2 こたえ：	(06) 9÷2 こたえ：

＿＿＿＿＿分＿＿＿＿＿秒

Copyright © Alpha.Inc All Rights Reserved.

割り切れるまで割ろう_2桁(20まで)÷1桁_問題

名前：＿＿＿＿＿＿＿＿＿＿＿＿＿＿＿＿.

割り切れるまで計算してください

(01) 9÷8 こたえ：	(02) 2÷4 こたえ：	(03) 19÷2 こたえ：
(04) 11÷4 こたえ：	(05) 15÷4 こたえ：	(06) 17÷5 こたえ：

＿＿＿＿分＿＿＿＿秒

Copyright © Alpha.Inc All Rights Reserved.

割り切れるまで割ろう_2桁(20まで)÷1桁_問題

名前：＿＿＿＿＿＿＿＿＿＿＿＿＿＿＿＿.

割り切れるまで計算してください

(01) 15÷2 こたえ：	(02) 5÷4 こたえ：	(03) 11÷8 こたえ：
(04) 5÷2 こたえ：	(05) 9÷8 こたえ：	(06) 7÷8 こたえ：

＿＿＿＿分＿＿＿＿秒

Copyright © Alpha.Inc All Rights Reserved.

割り切れるまで割ろう_2桁(20まで)÷1桁_問題

名前：＿＿＿＿＿＿＿＿＿＿＿＿＿＿＿＿.

割り切れるまで計算してください

(01) 17÷8 こたえ：	(02) 12÷5 こたえ：	(03) 6÷4 こたえ：
(04) 13÷8 こたえ：	(05) 4÷8 こたえ：	(06) 19÷5 こたえ：

＿＿＿＿分＿＿＿＿秒

Copyright © Alpha.Inc All Rights Reserved.

割り切れるまで割ろう_2桁(20まで)÷1桁_問題

名前：＿＿＿＿＿＿＿＿＿＿＿＿＿＿＿＿＿＿＿＿.

割り切れるまで計算してください

(01) 5÷4 こたえ：	(02) 17÷8 こたえ：	(03) 15÷8 こたえ：
(04) 17÷5 こたえ：	(05) 3÷8 こたえ：	(06) 5÷2 こたえ：

＿＿＿＿＿分＿＿＿＿＿秒

Copyright © Alpha.Inc All Rights Reserved.

割り切れるまで割ろう_2桁(20まで)÷1桁_問題

名前：＿＿＿＿＿＿＿＿＿＿＿＿＿＿＿＿＿＿＿＿.

割り切れるまで計算してください

(01) 15÷2 こたえ：	(02) 11÷8 こたえ：	(03) 15÷8 こたえ：
(04) 12÷5 こたえ：	(05) 19÷8 こたえ：	(06) 20÷8 こたえ：

＿＿＿＿＿分＿＿＿＿＿秒

Copyright © Alpha.Inc All Rights Reserved.

割り切れるまで割ろう_2桁(20まで)÷1桁_問題

名前：＿＿＿＿＿＿＿＿＿＿＿＿＿＿＿＿.

割り切れるまで計算してください

(01) 8÷5 こたえ：	(02) 13÷4 こたえ：	(03) 19÷5 こたえ：
(04) 19÷2 こたえ：	(05) 3÷5 こたえ：	(06) 11÷5 こたえ：

＿＿＿＿分＿＿＿＿秒

Copyright © Alpha.Inc All Rights Reserved.

割り切れるまで割ろう_2桁(20まで)÷1桁_問題

名前：＿＿＿＿＿＿＿＿＿＿＿＿＿＿＿＿.

割り切れるまで計算してください

(01) 15÷8 こたえ：	(02) 15÷2 こたえ：	(03) 11÷4 こたえ：
(04) 3÷6 こたえ：	(05) 9÷4 こたえ：	(06) 3÷4 こたえ：

＿＿＿＿分＿＿＿＿秒

Copyright © Alpha.Inc All Rights Reserved.

割り切れるまで割ろう_2桁(20まで)÷1桁_問題

名前：＿＿＿＿＿＿＿＿＿＿＿＿＿＿＿＿.

割り切れるまで計算してください

(01) 13÷8 こたえ：	(02) 4÷8 こたえ：	(03) 8÷5 こたえ：
(04) 15÷6 こたえ：	(05) 14÷4 こたえ：	(06) 20÷8 こたえ：

＿＿＿＿分＿＿＿＿秒

Copyright © Alpha.Inc All Rights Reserved.

割り切れるまで割ろう_2桁(20まで)÷1桁_問題

名前：＿＿＿＿＿＿＿＿＿＿＿＿＿＿＿＿＿＿＿＿.

割り切れるまで計算してください

(01) 13÷5 こたえ：	(02) 1÷4 こたえ：	(03) 9÷6 こたえ：
(04) 5÷8 こたえ：	(05) 12÷5 こたえ：	(06) 9÷2 こたえ：

＿＿＿＿＿分＿＿＿＿＿秒

Copyright © Alpha.Inc All Rights Reserved.

割り切れるまで割ろう_2桁(20まで)÷1桁_問題

名前：＿＿＿＿＿＿＿＿＿＿＿＿＿＿＿＿.

割り切れるまで計算してください

(01) 1÷2 こたえ：	(02) 12÷5 こたえ：	(03) 15÷6 こたえ：
(04) 7÷5 こたえ：	(05) 17÷8 こたえ：	(06) 14÷8 こたえ：

＿＿＿＿分＿＿＿＿秒

Copyright © Alpha.Inc All Rights Reserved.

割り切れるまで割ろう_2桁(20まで)÷1桁_問題

名前：＿＿＿＿＿＿＿＿＿＿＿＿＿＿＿＿.

割り切れるまで計算してください

(01) 14÷4 こたえ：	(02) 1÷2 こたえ：	(03) 5÷4 こたえ：
(04) 13÷5 こたえ：	(05) 7÷8 こたえ：	(06) 18÷4 こたえ：

＿＿＿＿分＿＿＿＿秒

Copyright © Alpha.Inc All Rights Reserved.

割り切れるまで割ろう_2桁(20まで)÷1桁_問題

名前：＿＿＿＿＿＿＿＿＿＿＿＿＿＿＿＿.

割り切れるまで計算してください

(01) 5÷2 こたえ：	(02) 3÷2 こたえ：	(03) 1÷2 こたえ：
(04) 11÷8 こたえ：	(05) 14÷8 こたえ：	(06) 9÷4 こたえ：

＿＿＿＿分＿＿＿＿秒

Copyright © Alpha.Inc All Rights Reserved.

割り切れるまで割ろう_2桁(20まで)÷1桁_問題

名前：＿＿＿＿＿＿＿＿＿＿＿＿＿＿＿＿.

割り切れるまで計算してください

(01) 1÷4 こたえ：	(02) 15÷6 こたえ：	(03) 9÷4 こたえ：
(04) 14÷5 こたえ：	(05) 16÷5 こたえ：	(06) 19÷2 こたえ：

＿＿＿＿分＿＿＿＿秒

Copyright © Alpha.Inc All Rights Reserved.

割り切れるまで割ろう_2桁(20まで)÷1桁_問題

名前：＿＿＿＿＿＿＿＿＿＿＿＿＿＿＿＿.

割り切れるまで計算してください

(01) 17÷4 こたえ：	(02) 11÷4 こたえ：	(03) 7÷5 こたえ：
(04) 10÷4 こたえ：	(05) 8÷5 こたえ：	(06) 6÷8 こたえ：

＿＿＿＿分＿＿＿＿秒

Copyright © Alpha.Inc All Rights Reserved.

割り切れるまで割ろう_2桁(20まで)÷1桁_問題

名前：＿＿＿＿＿＿＿＿＿＿＿＿＿＿＿＿.

割り切れるまで計算してください

(01) 5÷4 こたえ：	(02) 19÷8 こたえ：	(03) 19÷2 こたえ：
(04) 1÷4 こたえ：	(05) 11÷2 こたえ：	(06) 17÷8 こたえ：

＿＿＿＿分＿＿＿＿秒

Copyright © Alpha.Inc All Rights Reserved.

割り切れるまで割ろう_2桁(20まで)÷1桁_問題

名前：＿＿＿＿＿＿＿＿＿＿＿＿＿＿＿＿.

割り切れるまで計算してください

(01) 7÷5 こたえ：	(02) 11÷8 こたえ：	(03) 9÷5 こたえ：
(04) 2÷8 こたえ：	(05) 5÷8 こたえ：	(06) 4÷5 こたえ：

＿＿＿＿分＿＿＿＿秒

Copyright © Alpha.Inc All Rights Reserved.

割り切れるまで割ろう_2桁(20まで)÷1桁_問題

名前：＿＿＿＿＿＿＿＿＿＿＿＿＿＿＿＿.

割り切れるまで計算してください

(01) 9÷6 こたえ：	(02) 14÷8 こたえ：	(03) 1÷5 こたえ：
(04) 11÷5 こたえ：	(05) 19÷5 こたえ：	(06) 2÷8 こたえ：

＿＿＿＿分＿＿＿＿秒

Copyright © Alpha.Inc All Rights Reserved.

割り切れるまで割ろう_2桁(20まで)÷1桁_問題

名前：＿＿＿＿＿＿＿＿＿＿＿＿＿＿＿＿.

割り切れるまで計算してください

(01) 15÷2 こたえ：	(02) 17÷5 こたえ：	(03) 1÷5 こたえ：
(04) 3÷4 こたえ：	(05) 19÷8 こたえ：	(06) 9÷4 こたえ：

＿＿＿＿分＿＿＿＿秒

Copyright © Alpha.Inc All Rights Reserved.

割り切れるまで割ろう_2桁(20まで)÷1桁_問題

名前：＿＿＿＿＿＿＿＿＿＿＿＿＿＿＿＿＿＿＿＿.

割り切れるまで計算してください

(01) 19÷2 こたえ：	(02) 2÷5 こたえ：	(03) 6÷8 こたえ：
(04) 20÷8 こたえ：	(05) 4÷8 こたえ：	(06) 14÷8 こたえ：

＿＿＿＿＿分＿＿＿＿＿秒

Copyright © Alpha.Inc All Rights Reserved.

割り切れるまで割ろう_2桁(20まで)÷1桁_問題

名前：＿＿＿＿＿＿＿＿＿＿＿＿＿＿＿＿.

割り切れるまで計算してください

(01) 17÷5 こたえ：	(02) 9÷6 こたえ：	(03) 4÷5 こたえ：
(04) 2÷4 こたえ：	(05) 9÷5 こたえ：	(06) 1÷4 こたえ：

＿＿＿＿分＿＿＿＿秒

Copyright © Alpha.Inc All Rights Reserved.

割り切れるまで割ろう_2桁(20まで)÷1桁_問題

名前：＿＿＿＿＿＿＿＿＿＿＿＿＿＿＿＿.

割り切れるまで計算してください

(01) 17÷4 こたえ：	(02) 3÷6 こたえ：	(03) 1÷8 こたえ：
(04) 3÷4 こたえ：	(05) 2÷8 こたえ：	(06) 4÷5 こたえ：

＿＿＿＿分＿＿＿＿秒

Copyright © Alpha.Inc All Rights Reserved.

割り切れるまで割ろう_2桁(20まで)÷1桁_問題

名前：＿＿＿＿＿＿＿＿＿＿＿＿＿＿＿＿.

割り切れるまで計算してください

(01) 13÷4 こたえ：	(02) 12÷5 こたえ：	(03) 15÷8 こたえ：
(04) 9÷2 こたえ：	(05) 1÷5 こたえ：	(06) 17÷5 こたえ：

＿＿＿＿分＿＿＿＿秒

Copyright © Alpha.Inc All Rights Reserved.

割り切れるまで割ろう_2桁(20まで)÷1桁_問題

名前：＿＿＿＿＿＿＿＿＿＿＿＿＿＿＿＿.

割り切れるまで計算してください

(01) 6÷5 こたえ：	(02) 16÷5 こたえ：	(03) 18÷8 こたえ：
(04) 3÷6 こたえ：	(05) 3÷8 こたえ：	(06) 17÷4 こたえ：

＿＿＿＿分＿＿＿＿秒

Copyright © Alpha.Inc All Rights Reserved.

割り切れるまで割ろう_2桁(20まで)÷1桁_問題

名前：＿＿＿＿＿＿＿＿＿＿＿＿＿＿＿＿.

割り切れるまで計算してください

(01) 9÷2 こたえ：	(02) 15÷8 こたえ：	(03) 2÷5 こたえ：
(04) 15÷2 こたえ：	(05) 14÷4 こたえ：	(06) 7÷8 こたえ：

＿＿＿＿分＿＿＿＿秒

Copyright © Alpha.Inc All Rights Reserved.

割り切れるまで割ろう_2桁(20まで)÷1桁_問題

名前：＿＿＿＿＿＿＿＿＿＿＿＿＿＿＿＿.

割り切れるまで計算してください

(01) 19÷5 こたえ：	(02) 19÷8 こたえ：	(03) 12÷8 こたえ：
(04) 5÷4 こたえ：	(05) 11÷4 こたえ：	(06) 18÷8 こたえ：

＿＿＿＿分＿＿＿＿秒

Copyright © Alpha.Inc All Rights Reserved.

割り切れるまで割ろう_2桁(20まで)÷1桁_問題

名前：＿＿＿＿＿＿＿＿＿＿＿＿＿＿＿＿.

割り切れるまで計算してください

(01) 19÷4 こたえ：	(02) 18÷5 こたえ：	(03) 3÷5 こたえ：
(04) 6÷4 こたえ：	(05) 10÷8 こたえ：	(06) 17÷2 こたえ：

＿＿＿＿分＿＿＿＿秒

Copyright © Alpha.Inc All Rights Reserved.

割り切れるまで割ろう_2桁(20まで)÷1桁_問題

名前：＿＿＿＿＿＿＿＿＿＿＿＿＿＿＿＿.

割り切れるまで計算してください

(01) 3÷2 こたえ：	(02) 3÷5 こたえ：	(03) 1÷4 こたえ：
(04) 5÷8 こたえ：	(05) 9÷2 こたえ：	(06) 10÷4 こたえ：

＿＿＿＿分＿＿＿＿秒

Copyright © Alpha.Inc All Rights Reserved.

割り切れるまで割ろう_2桁(20まで)÷1桁_問題

名前：＿＿＿＿＿＿＿＿＿＿＿＿＿＿＿＿.

割り切れるまで計算してください

(01) 10÷8 こたえ：	(02) 19÷8 こたえ：	(03) 17÷5 こたえ：
(04) 15÷8 こたえ：	(05) 3÷5 こたえ：	(06) 13÷2 こたえ：

＿＿＿＿分＿＿＿＿秒

Copyright © Alpha.Inc All Rights Reserved.

割り切れるまで割ろう_2桁(20まで)÷1桁_問題

名前：＿＿＿＿＿＿＿＿＿＿＿＿＿＿＿＿.

割り切れるまで計算してください

(01) 13÷4 こたえ：	(02) 9÷6 こたえ：	(03) 13÷8 こたえ：
(04) 1÷8 こたえ：	(05) 7÷4 こたえ：	(06) 2÷8 こたえ：

＿＿＿＿分＿＿＿＿秒

Copyright © Alpha.Inc All Rights Reserved.

割り切れるまで割ろう_2桁(20まで)÷1桁_問題

名前：＿＿＿＿＿＿＿＿＿＿＿＿＿＿＿＿.

割り切れるまで計算してください

(01) 15÷8 こたえ：	(02) 14÷5 こたえ：	(03) 3÷5 こたえ：
(04) 18÷8 こたえ：	(05) 9÷5 こたえ：	(06) 10÷8 こたえ：

＿＿＿＿分＿＿＿＿秒

Copyright © Alpha.Inc All Rights Reserved.

割り切れるまで割ろう_2桁(20まで)÷1桁_問題

名前：＿＿＿＿＿＿＿＿＿＿＿＿＿＿＿＿.

割り切れるまで計算してください

(01) 19÷4 こたえ：	(02) 11÷2 こたえ：	(03) 3÷6 こたえ：
(04) 9÷6 こたえ：	(05) 12÷8 こたえ：	(06) 9÷8 こたえ：

＿＿＿＿分＿＿＿＿秒

Copyright © Alpha.Inc All Rights Reserved.

割り切れるまで割ろう_2桁(20まで)÷1桁_問題

名前：＿＿＿＿＿＿＿＿＿＿＿＿＿＿＿＿.

割り切れるまで計算してください

(01) 14÷4 こたえ：	(02) 11÷8 こたえ：	(03) 6÷5 こたえ：
(04) 2÷8 こたえ：	(05) 15÷2 こたえ：	(06) 19÷8 こたえ：

＿＿＿＿＿分＿＿＿＿＿秒

Copyright © Alpha.Inc All Rights Reserved.

割り切れるまで割ろう_2桁(20まで)÷1桁_問題

名前：＿＿＿＿＿＿＿＿＿＿＿＿＿＿＿＿＿＿＿＿.

割り切れるまで計算してください

(01) 6÷4 こたえ：	(02) 2÷5 こたえ：	(03) 15÷2 こたえ：
(04) 9÷2 こたえ：	(05) 1÷4 こたえ：	(06) 20÷8 こたえ：

＿＿＿＿＿分＿＿＿＿＿秒

Copyright © Alpha.Inc All Rights Reserved.

割り切れるまで割ろう_2桁(20まで)÷1桁_問題

名前：＿＿＿＿＿＿＿＿＿＿＿＿＿＿＿＿.

割り切れるまで計算してください

(01) 17÷5 こたえ：	(02) 5÷4 こたえ：	(03) 20÷8 こたえ：
(04) 11÷4 こたえ：	(05) 6÷4 こたえ：	(06) 19÷4 こたえ：

＿＿＿＿＿分＿＿＿＿＿秒

Copyright © Alpha.Inc All Rights Reserved.

割り切れるまで割ろう_2桁(20まで)÷1桁_問題

名前：＿＿＿＿＿＿＿＿＿＿＿＿＿＿＿＿.

割り切れるまで計算してください

(01) 9÷8 こたえ：	(02) 2÷4 こたえ：	(03) 14÷8 こたえ：
(04) 18÷4 こたえ：	(05) 15÷8 こたえ：	(06) 6÷5 こたえ：

＿＿＿＿分＿＿＿＿秒

Copyright © Alpha.Inc All Rights Reserved.

割り切れるまで割ろう_2桁(20まで)÷1桁_問題

名前：＿＿＿＿＿＿＿＿＿＿＿＿＿＿＿＿＿＿＿＿.

割り切れるまで計算してください

(01) 15÷2 こたえ：	(02) 8÷5 こたえ：	(03) 18÷4 こたえ：
(04) 2÷5 こたえ：	(05) 5÷2 こたえ：	(06) 3÷6 こたえ：

＿＿＿＿＿分＿＿＿＿＿秒

Copyright © Alpha.Inc All Rights Reserved.

割り切れるまで割ろう_2桁(20まで)÷1桁_問題

名前：＿＿＿＿＿＿＿＿＿＿＿＿＿＿＿＿.

割り切れるまで計算してください

(01) 13÷4 こたえ：	(02) 18÷8 こたえ：	(03) 6÷5 こたえ：
(04) 11÷8 こたえ：	(05) 11÷4 こたえ：	(06) 3÷4 こたえ：

＿＿＿＿＿分＿＿＿＿＿秒

Copyright © Alpha.Inc All Rights Reserved.

割り切れるまで割ろう_2桁(20まで)÷1桁_問題

名前：＿＿＿＿＿＿＿＿＿＿＿＿＿＿＿＿.

割り切れるまで計算してください

(01) 1÷2 こたえ：	(02) 19÷5 こたえ：	(03) 17÷5 こたえ：
(04) 20÷8 こたえ：	(05) 4÷5 こたえ：	(06) 14÷8 こたえ：

＿＿＿＿分＿＿＿＿秒

Copyright © Alpha.Inc All Rights Reserved.

割り切れるまで割ろう_2桁(20まで)÷1桁_問題

名前：＿＿＿＿＿＿＿＿＿＿＿＿＿＿＿＿＿＿＿＿.

割り切れるまで計算してください

(01) 15÷8 こたえ：	(02) 6÷4 こたえ：	(03) 17÷4 こたえ：
(04) 11÷5 こたえ：	(05) 15÷2 こたえ：	(06) 6÷5 こたえ：

＿＿＿＿＿分＿＿＿＿＿秒

Copyright © Alpha.Inc All Rights Reserved.

割り切れるまで割ろう_2桁(20まで)÷1桁_問題

名前：＿＿＿＿＿＿＿＿＿＿＿＿＿＿＿＿＿＿＿＿.

割り切れるまで計算してください

(01) 5÷8 こたえ：	(02) 4÷8 こたえ：	(03) 1÷8 こたえ：
(04) 6÷8 こたえ：	(05) 1÷5 こたえ：	(06) 11÷5 こたえ：

＿＿＿＿＿分＿＿＿＿＿秒

Copyright © Alpha.Inc All Rights Reserved.

割り切れるまで割ろう_2桁(20まで)÷1桁_問題

名前：＿＿＿＿＿＿＿＿＿＿＿＿＿＿＿＿.

割り切れるまで計算してください

(01) 6÷4 こたえ：	(02) 13÷4 こたえ：	(03) 18÷5 こたえ：
(04) 4÷5 こたえ：	(05) 5÷8 こたえ：	(06) 15÷8 こたえ：

＿＿＿＿分＿＿＿＿秒

Copyright © Alpha.Inc All Rights Reserved.

割り切れるまで割ろう_2桁(20まで)÷1桁_問題

名前：＿＿＿＿＿＿＿＿＿＿＿＿＿＿＿＿＿＿＿＿.

割り切れるまで計算してください

(01) 12÷8 こたえ：	(02) 9÷8 こたえ：	(03) 1÷4 こたえ：
(04) 13÷8 こたえ：	(05) 18÷8 こたえ：	(06) 5÷4 こたえ：

＿＿＿＿＿分＿＿＿＿＿秒

Copyright © Alpha.Inc All Rights Reserved.

割り切れるまで割ろう_2桁(20まで)÷1桁_問題

名前：＿＿＿＿＿＿＿＿＿＿＿＿＿＿＿＿.

割り切れるまで計算してください

(01) 15÷2 こたえ：	(02) 7÷8 こたえ：	(03) 13÷4 こたえ：
(04) 6÷4 こたえ：	(05) 20÷8 こたえ：	(06) 9÷4 こたえ：

＿＿＿＿分＿＿＿＿秒

Copyright © Alpha.Inc All Rights Reserved.

割り切れるまで割ろう_2桁(20まで)÷1桁_問題

名前：＿＿＿＿＿＿＿＿＿＿＿＿＿＿＿＿.

割り切れるまで計算してください

(01) 19÷5 こたえ：	(02) 7÷8 こたえ：	(03) 14÷4 こたえ：
(04) 7÷4 こたえ：	(05) 7÷5 こたえ：	(06) 2÷8 こたえ：

＿＿＿＿分＿＿＿＿秒

Copyright © Alpha.Inc All Rights Reserved.

割り切れるまで割ろう_2桁(20まで)÷1桁_問題

名前：＿＿＿＿＿＿＿＿＿＿＿＿＿＿＿＿.

割り切れるまで計算してください

(01) 4÷5 こたえ：	(02) 20÷8 こたえ：	(03) 9÷6 こたえ：
(04) 6÷5 こたえ：	(05) 17÷4 こたえ：	(06) 4÷8 こたえ：

＿＿＿＿分＿＿＿＿秒

Copyright © Alpha.Inc All Rights Reserved.

割り切れるまで割ろう_2桁(20まで)÷1桁_問題

名前：＿＿＿＿＿＿＿＿＿＿＿＿＿＿＿＿.

割り切れるまで計算してください

(01) 19÷8 こたえ：	(02) 4÷8 こたえ：	(03) 5÷4 こたえ：
(04) 18÷5 こたえ：	(05) 5÷2 こたえ：	(06) 2÷5 こたえ：

＿＿＿＿分＿＿＿＿秒

Copyright © Alpha.Inc All Rights Reserved.

割り切れるまで割ろう_2桁(20まで)÷1桁_問題

名前：＿＿＿＿＿＿＿＿＿＿＿＿＿＿＿＿.

割り切れるまで計算してください

(01) 19÷8 こたえ：	(02) 7÷8 こたえ：	(03) 8÷5 こたえ：
(04) 12÷5 こたえ：	(05) 3÷6 こたえ：	(06) 7÷5 こたえ：

＿＿＿＿分＿＿＿＿秒

Copyright © Alpha.Inc All Rights Reserved.

割り切れるまで割ろう_2桁(20まで)÷1桁_問題

名前：＿＿＿＿＿＿＿＿＿＿＿＿＿＿＿＿.

割り切れるまで計算してください

(01) 18÷8 こたえ：	(02) 4÷5 こたえ：	(03) 2÷4 こたえ：
(04) 13÷8 こたえ：	(05) 8÷5 こたえ：	(06) 13÷4 こたえ：

＿＿＿＿分＿＿＿＿秒

Copyright © Alpha.Inc All Rights Reserved.

割り切れるまで割ろう_2桁(20まで)÷1桁_問題

名前：＿＿＿＿＿＿＿＿＿＿＿＿＿＿＿＿.

割り切れるまで計算してください

(01) 17÷8 こたえ：	(02) 6÷4 こたえ：	(03) 10÷8 こたえ：
(04) 14÷4 こたえ：	(05) 5÷8 こたえ：	(06) 11÷4 こたえ：

＿＿＿＿分＿＿＿＿秒

Copyright © Alpha.Inc All Rights Reserved.

割り切れるまで割ろう_2桁(20まで)÷1桁_問題

名前：＿＿＿＿＿＿＿＿＿＿＿＿＿＿＿＿.

割り切れるまで計算してください

(01) 5÷4 こたえ：	(02) 3÷2 こたえ：	(03) 4÷8 こたえ：
(04) 19÷2 こたえ：	(05) 15÷2 こたえ：	(06) 18÷4 こたえ：

＿＿＿＿分＿＿＿＿秒

Copyright © Alpha.Inc All Rights Reserved.

割り切れるまで割ろう_2桁(20まで)÷1桁_問題

名前：＿＿＿＿＿＿＿＿＿＿＿＿＿＿＿＿.

割り切れるまで計算してください

(01) 5÷2 こたえ：	(02) 13÷5 こたえ：	(03) 19÷2 こたえ：
(04) 12÷8 こたえ：	(05) 18÷4 こたえ：	(06) 1÷8 こたえ：

＿＿＿＿分＿＿＿＿秒

Copyright © Alpha.Inc All Rights Reserved.

割り切れるまで割ろう_2桁(20まで)÷1桁_問題

名前：＿＿＿＿＿＿＿＿＿＿＿＿＿＿＿＿.

割り切れるまで計算してください

(01) 15÷6 こたえ：	(02) 19÷8 こたえ：	(03) 3÷6 こたえ：
(04) 10÷4 こたえ：	(05) 5÷2 こたえ：	(06) 2÷8 こたえ：

＿＿＿＿分＿＿＿＿秒

Copyright © Alpha.Inc All Rights Reserved.

割り切れるまで割ろう_2桁(20まで)÷1桁_問題

名前：＿＿＿＿＿＿＿＿＿＿＿＿＿＿＿＿＿＿＿＿.

割り切れるまで計算してください

(01) 5÷2 こたえ：	(02) 14÷4 こたえ：	(03) 18÷5 こたえ：
(04) 5÷8 こたえ：	(05) 10÷4 こたえ：	(06) 11÷8 こたえ：

＿＿＿＿＿分＿＿＿＿＿秒

Copyright © Alpha.Inc All Rights Reserved.

割り切れるまで割ろう_2桁(20まで)÷1桁_問題

名前：＿＿＿＿＿＿＿＿＿＿＿＿＿＿＿＿.

割り切れるまで計算してください

(01) 3÷5 こたえ：	(02) 9÷4 こたえ：	(03) 15÷4 こたえ：
(04) 3÷6 こたえ：	(05) 7÷4 こたえ：	(06) 17÷8 こたえ：

＿＿＿＿分＿＿＿＿秒

Copyright © Alpha.Inc All Rights Reserved.

割り切れるまで割ろう_2桁(20まで)÷1桁_問題

名前：＿＿＿＿＿＿＿＿＿＿＿＿＿＿＿＿＿＿＿＿.

割り切れるまで計算してください

(01) 2÷8 こたえ：	(02) 8÷5 こたえ：	(03) 14÷8 こたえ：
(04) 14÷4 こたえ：	(05) 9÷6 こたえ：	(06) 17÷4 こたえ：

＿＿＿＿＿分＿＿＿＿＿秒

Copyright © Alpha.Inc All Rights Reserved.

割り切れるまで割ろう_2桁(20まで)÷1桁_問題

名前：＿＿＿＿＿＿＿＿＿＿＿＿＿＿＿＿.

割り切れるまで計算してください

(01) 6÷8 こたえ：	(02) 14÷5 こたえ：	(03) 18÷8 こたえ：
(04) 10÷8 こたえ：	(05) 6÷5 こたえ：	(06) 17÷8 こたえ：

＿＿＿＿分＿＿＿＿秒

Copyright © Alpha.Inc All Rights Reserved.

割り切れるまで割ろう_2桁(20まで)÷1桁_問題

名前：＿＿＿＿＿＿＿＿＿＿＿＿＿＿＿＿.

割り切れるまで計算してください

(01) 5÷8 こたえ：	(02) 15÷6 こたえ：	(03) 3÷6 こたえ：
(04) 17÷5 こたえ：	(05) 19÷4 こたえ：	(06) 9÷4 こたえ：

＿＿＿＿分＿＿＿＿秒

Copyright © Alpha.Inc All Rights Reserved.

割り切れるまで割ろう_2桁(20まで)÷1桁_問題

名前：＿＿＿＿＿＿＿＿＿＿＿＿＿＿＿＿.

割り切れるまで計算してください

(01) 10÷4 こたえ：	(02) 1÷4 こたえ：	(03) 19÷4 こたえ：
(04) 7÷5 こたえ：	(05) 14÷4 こたえ：	(06) 3÷4 こたえ：

＿＿＿＿分＿＿＿＿秒

Copyright © Alpha.Inc All Rights Reserved.

割り切れるまで割ろう_2桁(20まで)÷1桁_問題

名前：＿＿＿＿＿＿＿＿＿＿＿＿＿＿＿＿.

割り切れるまで計算してください

(01) 15÷8 こたえ：	(02) 13÷2 こたえ：	(03) 7÷8 こたえ：
(04) 9÷8 こたえ：	(05) 17÷8 こたえ：	(06) 9÷4 こたえ：

＿＿＿＿分＿＿＿＿秒

Copyright © Alpha.Inc All Rights Reserved.

割り切れるまで割ろう_2桁(20まで)÷1桁_問題

名前：＿＿＿＿＿＿＿＿＿＿＿＿＿＿＿＿.

割り切れるまで計算してください

(01) 3÷4 こたえ：	(02) 3÷8 こたえ：	(03) 13÷5 こたえ：
(04) 11÷5 こたえ：	(05) 13÷4 こたえ：	(06) 14÷4 こたえ：

＿＿＿＿分＿＿＿＿秒

Copyright © Alpha.Inc All Rights Reserved.

割り切れるまで割ろう_2桁(20まで)÷1桁_問題

名前：＿＿＿＿＿＿＿＿＿＿＿＿＿＿＿＿.

割り切れるまで計算してください

(01) 7÷4 こたえ：	(02) 4÷5 こたえ：	(03) 13÷4 こたえ：
(04) 9÷4 こたえ：	(05) 13÷5 こたえ：	(06) 5÷2 こたえ：

＿＿＿＿分＿＿＿＿秒

Copyright © Alpha.Inc All Rights Reserved.

割り切れるまで割ろう_2桁(20まで)÷1桁_問題

名前：＿＿＿＿＿＿＿＿＿＿＿＿＿＿＿＿.

割り切れるまで計算してください

(01) 19÷5 こたえ：	(02) 19÷2 こたえ：	(03) 7÷5 こたえ：
(04) 13÷2 こたえ：	(05) 11÷8 こたえ：	(06) 14÷8 こたえ：

＿＿＿＿分＿＿＿＿秒

Copyright © Alpha.Inc All Rights Reserved.

割り切れるまで割ろう_2桁(20まで)÷1桁_問題

名前：＿＿＿＿＿＿＿＿＿＿＿＿＿＿＿＿.

割り切れるまで計算してください

(01) 9÷6 こたえ：	(02) 11÷8 こたえ：	(03) 6÷4 こたえ：
(04) 4÷5 こたえ：	(05) 19÷4 こたえ：	(06) 11÷5 こたえ：

＿＿＿＿分＿＿＿＿秒

Copyright © Alpha.Inc All Rights Reserved.

割り切れるまで割ろう_2桁(20まで)÷1桁_問題

名前：＿＿＿＿＿＿＿＿＿＿＿＿＿＿＿＿＿＿＿＿.

割り切れるまで計算してください

(01) 5÷2 こたえ：	(02) 6÷8 こたえ：	(03) 16÷5 こたえ：
(04) 1÷8 こたえ：	(05) 19÷5 こたえ：	(06) 20÷8 こたえ：

＿＿＿＿＿分＿＿＿＿＿秒

Copyright © Alpha.Inc All Rights Reserved.

割り切れるまで割ろう_2桁(20まで)÷1桁_問題

名前：＿＿＿＿＿＿＿＿＿＿＿＿＿＿＿＿＿＿＿＿.

割り切れるまで計算してください

(01) 17÷4 こたえ：	(02) 9÷8 こたえ：	(03) 6÷8 こたえ：
(04) 3÷2 こたえ：	(05) 19÷8 こたえ：	(06) 6÷4 こたえ：

＿＿＿＿＿分＿＿＿＿＿秒

Copyright © Alpha.Inc All Rights Reserved.

割り切れるまで割ろう_2桁(20まで)÷1桁_問題

名前：＿＿＿＿＿＿＿＿＿＿＿＿＿＿＿＿＿＿＿＿.

割り切れるまで計算してください

(01) 3÷4 こたえ：	(02) 11÷5 こたえ：	(03) 2÷4 こたえ：
(04) 4÷5 こたえ：	(05) 4÷8 こたえ：	(06) 18÷4 こたえ：

＿＿＿＿＿分＿＿＿＿＿秒

Copyright © Alpha.Inc All Rights Reserved.

割り切れるまで割ろう_2桁(20まで)÷1桁_問題

名前：＿＿＿＿＿＿＿＿＿＿＿＿＿＿＿＿＿＿＿＿.

割り切れるまで計算してください

(01) 5÷8 こたえ：	(02) 1÷2 こたえ：	(03) 7÷5 こたえ：
(04) 3÷2 こたえ：	(05) 1÷4 こたえ：	(06) 7÷2 こたえ：

＿＿＿＿＿分＿＿＿＿＿秒

Copyright © Alpha.Inc All Rights Reserved.

割り切れるまで割ろう_2桁(20まで)÷1桁_問題

名前：＿＿＿＿＿＿＿＿＿＿＿＿＿＿＿＿.

割り切れるまで計算してください

(01) 10÷4 こたえ：	(02) 3÷5 こたえ：	(03) 17÷4 こたえ：
(04) 9÷4 こたえ：	(05) 13÷8 こたえ：	(06) 15÷2 こたえ：

＿＿＿＿分＿＿＿＿秒

Copyright © Alpha.Inc All Rights Reserved.

割り切れるまで割ろう_2桁(20まで)÷1桁_問題

名前：＿＿＿＿＿＿＿＿＿＿＿＿＿＿＿＿.

割り切れるまで計算してください

(01) 11÷2 こたえ：	(02) 15÷6 こたえ：	(03) 18÷5 こたえ：
(04) 3÷6 こたえ：	(05) 9÷2 こたえ：	(06) 3÷8 こたえ：

＿＿＿＿分＿＿＿＿秒

Copyright © Alpha.Inc All Rights Reserved.

割り切れるまで割ろう_2桁(20まで)÷1桁_問題

名前：＿＿＿＿＿＿＿＿＿＿＿＿＿＿＿＿.

割り切れるまで計算してください

(01) 5÷8 こたえ：	(02) 13÷8 こたえ：	(03) 9÷6 こたえ：
(04) 9÷8 こたえ：	(05) 7÷4 こたえ：	(06) 19÷5 こたえ：

＿＿＿＿分＿＿＿＿秒

Copyright © Alpha.Inc All Rights Reserved.

割り切れるまで割ろう_2桁(20まで)÷1桁_問題

名前：＿＿＿＿＿＿＿＿＿＿＿＿＿＿＿＿.

割り切れるまで計算してください

(01) 6÷4 こたえ：	(02) 6÷5 こたえ：	(03) 2÷8 こたえ：
(04) 17÷5 こたえ：	(05) 19÷8 こたえ：	(06) 10÷8 こたえ：

＿＿＿＿分＿＿＿＿秒

Copyright © Alpha.Inc All Rights Reserved.

割り切れるまで割ろう_2桁(20まで)÷1桁_問題

名前：＿＿＿＿＿＿＿＿＿＿＿＿＿＿＿＿.

割り切れるまで計算してください

(01) 13÷5 こたえ：	(02) 12÷5 こたえ：	(03) 3÷6 こたえ：
(04) 2÷8 こたえ：	(05) 1÷4 こたえ：	(06) 10÷8 こたえ：

＿＿＿＿分＿＿＿＿秒

Copyright © Alpha.Inc All Rights Reserved.

割り切れるまで割ろう_2桁(20まで)÷1桁_問題

名前：＿＿＿＿＿＿＿＿＿＿＿＿＿＿＿＿.

割り切れるまで計算してください

(01) 17÷5 こたえ：	(02) 9÷5 こたえ：	(03) 7÷8 こたえ：
(04) 19÷5 こたえ：	(05) 17÷8 こたえ：	(06) 9÷2 こたえ：

＿＿＿＿分＿＿＿＿秒

Copyright © Alpha.Inc All Rights Reserved.

割り切れるまで割ろう_2桁(20まで)÷1桁_問題

名前：＿＿＿＿＿＿＿＿＿＿＿＿＿＿＿＿.

割り切れるまで計算してください

(01) 14÷8 こたえ：	(02) 13÷2 こたえ：	(03) 17÷4 こたえ：
(04) 15÷8 こたえ：	(05) 9÷2 こたえ：	(06) 7÷2 こたえ：

＿＿＿＿分＿＿＿＿秒

Copyright © Alpha.Inc All Rights Reserved.

割り切れるまで割ろう_2桁(20まで)÷1桁_問題

名前：＿＿＿＿＿＿＿＿＿＿＿＿＿＿＿＿.

割り切れるまで計算してください

(01) 1÷2 こたえ：	(02) 6÷5 こたえ：	(03) 3÷2 こたえ：
(04) 2÷4 こたえ：	(05) 2÷5 こたえ：	(06) 7÷4 こたえ：

＿＿＿＿分＿＿＿＿秒

Copyright © Alpha.Inc All Rights Reserved.

割り切れるまで割ろう_2桁(20まで)÷1桁_問題

名前：＿＿＿＿＿＿＿＿＿＿＿＿＿＿＿＿＿＿＿＿.

割り切れるまで計算してください

(01) 13÷4 こたえ：	(02) 1÷2 こたえ：	(03) 12÷8 こたえ：
(04) 7÷5 こたえ：	(05) 2÷8 こたえ：	(06) 6÷4 こたえ：

＿＿＿＿＿分＿＿＿＿＿秒

Copyright © Alpha.Inc All Rights Reserved.

割り切れるまで割ろう_2桁(20まで)÷1桁_問題

名前：＿＿＿＿＿＿＿＿＿＿＿＿＿＿＿＿＿＿＿＿.

割り切れるまで計算してください

(01) 18÷5 こたえ：	(02) 6÷4 こたえ：	(03) 12÷5 こたえ：
(04) 1÷2 こたえ：	(05) 3÷5 こたえ：	(06) 3÷8 こたえ：

＿＿＿＿＿分＿＿＿＿＿秒

Copyright © Alpha.Inc All Rights Reserved.

割り切れるまで割ろう_2桁(20まで)÷1桁_問題

名前：＿＿＿＿＿＿＿＿＿＿＿＿＿＿＿＿.

割り切れるまで計算してください

(01) 9÷6 こたえ：	(02) 6÷4 こたえ：	(03) 19÷8 こたえ：
(04) 15÷6 こたえ：	(05) 18÷4 こたえ：	(06) 3÷6 こたえ：

＿＿＿＿分＿＿＿＿秒

Copyright © Alpha.Inc All Rights Reserved.

割り切れるまで割ろう_2桁(20まで)÷1桁_問題

名前：＿＿＿＿＿＿＿＿＿＿＿＿＿＿＿＿.

割り切れるまで計算してください

(01) 2÷4 こたえ：	(02) 18÷4 こたえ：	(03) 7÷4 こたえ：
(04) 19÷5 こたえ：	(05) 15÷6 こたえ：	(06) 13÷5 こたえ：

＿＿＿＿分＿＿＿＿秒

Copyright © Alpha.Inc All Rights Reserved.

割り切れるまで割ろう_2桁(20まで)÷1桁_問題

名前：＿＿＿＿＿＿＿＿＿＿＿＿＿＿＿＿.

割り切れるまで計算してください

(01) 16÷5 こたえ：	(02) 18÷5 こたえ：	(03) 8÷5 こたえ：
(04) 6÷8 こたえ：	(05) 3÷8 こたえ：	(06) 15÷4 こたえ：

＿＿＿＿分＿＿＿＿秒

Copyright © Alpha.Inc All Rights Reserved.

割り切れるまで割ろう_2桁(20まで)÷1桁_問題

名前：＿＿＿＿＿＿＿＿＿＿＿＿＿＿＿＿.

割り切れるまで計算してください

(01) 1÷5 こたえ：	(02) 13÷4 こたえ：	(03) 9÷2 こたえ：
(04) 16÷5 こたえ：	(05) 18÷5 こたえ：	(06) 3÷2 こたえ：

＿＿＿＿＿分＿＿＿＿＿秒

Copyright © Alpha.Inc All Rights Reserved.

割り切れるまで割ろう_2桁(20まで)÷1桁_問題

名前：＿＿＿＿＿＿＿＿＿＿＿＿＿＿＿＿.

割り切れるまで計算してください

(01) 3÷4 こたえ：	(02) 11÷5 こたえ：	(03) 15÷8 こたえ：
(04) 6÷5 こたえ：	(05) 10÷4 こたえ：	(06) 7÷4 こたえ：

＿＿＿＿分＿＿＿＿秒

Copyright © Alpha.Inc All Rights Reserved.

割り切れるまで割ろう_2桁(20まで)÷1桁_問題

名前：＿＿＿＿＿＿＿＿＿＿＿＿＿＿＿＿.

割り切れるまで計算してください

(01) 11÷2 こたえ：	(02) 11÷5 こたえ：	(03) 17÷4 こたえ：
(04) 10÷4 こたえ：	(05) 4÷5 こたえ：	(06) 9÷2 こたえ：

＿＿＿＿分＿＿＿＿秒

Copyright © Alpha.Inc All Rights Reserved.

割り切れるまで割ろう_2桁(20まで)÷1桁_問題

名前：＿＿＿＿＿＿＿＿＿＿＿＿＿＿＿＿.

割り切れるまで計算してください

(01) 9÷5 こたえ：	(02) 7÷5 こたえ：	(03) 2÷5 こたえ：
(04) 17÷8 こたえ：	(05) 16÷5 こたえ：	(06) 2÷8 こたえ：

＿＿＿＿分＿＿＿＿秒

Copyright © Alpha.Inc All Rights Reserved.

割り切れるまで割ろう_2桁(20まで)÷1桁_問題

名前：＿＿＿＿＿＿＿＿＿＿＿＿＿＿＿＿.

割り切れるまで計算してください

(01) 11÷8 こたえ：	(02) 1÷5 こたえ：	(03) 13÷5 こたえ：
(04) 7÷8 こたえ：	(05) 14÷8 こたえ：	(06) 16÷5 こたえ：

＿＿＿＿＿分＿＿＿＿＿秒

Copyright © Alpha.Inc All Rights Reserved.

割り切れるまで割ろう_2桁(20まで)÷1桁_問題

名前：＿＿＿＿＿＿＿＿＿＿＿＿＿＿＿＿.

割り切れるまで計算してください

(01) 15÷4 こたえ：	(02) 15÷8 こたえ：	(03) 15÷6 こたえ：
(04) 11÷8 こたえ：	(05) 6÷8 こたえ：	(06) 17÷5 こたえ：

＿＿＿＿分＿＿＿＿秒

Copyright © Alpha.Inc All Rights Reserved.

割り切れるまで割ろう_2桁(20まで)÷1桁_問題

名前：＿＿＿＿＿＿＿＿＿＿＿＿＿＿＿＿.

割り切れるまで計算してください

(01) 2÷4 こたえ：	(02) 6÷5 こたえ：	(03) 10÷4 こたえ：
(04) 4÷8 こたえ：	(05) 9÷4 こたえ：	(06) 2÷8 こたえ：

＿＿＿＿分＿＿＿＿秒

Copyright © Alpha.Inc All Rights Reserved.

割り切れるまで割ろう_2桁(20まで)÷1桁_問題

名前：＿＿＿＿＿＿＿＿＿＿＿＿＿＿＿＿.

割り切れるまで計算してください

(01) 3÷2 こたえ：	(02) 11÷8 こたえ：	(03) 4÷8 こたえ：
(04) 1÷8 こたえ：	(05) 11÷4 こたえ：	(06) 3÷6 こたえ：

＿＿＿＿分＿＿＿＿秒

Copyright © Alpha.Inc All Rights Reserved.

割り切れるまで割ろう_2桁(20まで)÷1桁_問題

名前：＿＿＿＿＿＿＿＿＿＿＿＿＿＿＿＿.

割り切れるまで計算してください

(01) 11÷8 こたえ：	(02) 1÷5 こたえ：	(03) 3÷5 こたえ：
(04) 19÷8 こたえ：	(05) 2÷4 こたえ：	(06) 12÷5 こたえ：

＿＿＿＿分＿＿＿＿秒

Copyright © Alpha.Inc All Rights Reserved.

割り切れるまで割ろう_2桁(20まで)÷1桁_問題

名前：＿＿＿＿＿＿＿＿＿＿＿＿＿＿＿＿.

割り切れるまで計算してください

(01) 7÷4 こたえ：	(02) 6÷4 こたえ：	(03) 15÷4 こたえ：
(04) 5÷4 こたえ：	(05) 4÷5 こたえ：	(06) 16÷5 こたえ：

＿＿＿＿分＿＿＿＿秒

Copyright © Alpha.Inc All Rights Reserved.

割り切れるまで割ろう_2桁(20まで)÷1桁_問題

名前：＿＿＿＿＿＿＿＿＿＿＿＿＿＿＿＿.

割り切れるまで計算してください

(01) 20÷8 こたえ：	(02) 11÷8 こたえ：	(03) 13÷2 こたえ：
(04) 19÷8 こたえ：	(05) 11÷5 こたえ：	(06) 13÷8 こたえ：

＿＿＿＿分＿＿＿＿秒

Copyright © Alpha.Inc All Rights Reserved.

割り切れるまで割ろう_2桁(20まで)÷1桁_問題

名前：＿＿＿＿＿＿＿＿＿＿＿＿＿＿＿＿.

割り切れるまで計算してください

(01) 19÷8 こたえ：	(02) 11÷8 こたえ：	(03) 18÷8 こたえ：
(04) 4÷5 こたえ：	(05) 14÷4 こたえ：	(06) 19÷4 こたえ：

＿＿＿＿＿分＿＿＿＿＿秒

Copyright © Alpha.Inc All Rights Reserved.

割り切れるまで割ろう_2桁(20まで)÷1桁_問題

名前：＿＿＿＿＿＿＿＿＿＿＿＿＿＿＿＿.

割り切れるまで計算してください

(01) 6÷4 こたえ：	(02) 10÷8 こたえ：	(03) 18÷8 こたえ：
(04) 14÷4 こたえ：	(05) 13÷2 こたえ：	(06) 15÷6 こたえ：

＿＿＿＿分＿＿＿＿秒

Copyright © Alpha.Inc All Rights Reserved.

割り切れるまで割ろう_2桁(20まで)÷1桁_問題

名前：＿＿＿＿＿＿＿＿＿＿＿＿＿＿＿＿.

割り切れるまで計算してください

(01) 7÷5 こたえ：	(02) 3÷6 こたえ：	(03) 3÷8 こたえ：
(04) 17÷5 こたえ：	(05) 15÷4 こたえ：	(06) 9÷8 こたえ：

＿＿＿＿分＿＿＿＿秒

Copyright © Alpha.Inc All Rights Reserved.

割り切れるまで割ろう_2桁(20まで)÷1桁_問題

名前：＿＿＿＿＿＿＿＿＿＿＿＿＿＿＿＿.

割り切れるまで計算してください

(01) 17÷4 こたえ：	(02) 13÷8 こたえ：	(03) 19÷2 こたえ：
(04) 18÷5 こたえ：	(05) 11÷8 こたえ：	(06) 6÷5 こたえ：

＿＿＿＿分＿＿＿＿秒

Copyright © Alpha.Inc All Rights Reserved.

割り切れるまで割ろう_2桁(20まで)÷1桁_問題

名前：＿＿＿＿＿＿＿＿＿＿＿＿＿＿＿＿.

割り切れるまで計算してください

(01) 13÷5 こたえ：	(02) 4÷8 こたえ：	(03) 8÷5 こたえ：
(04) 15÷4 こたえ：	(05) 6÷5 こたえ：	(06) 9÷4 こたえ：

＿＿＿＿分＿＿＿＿秒

Copyright © Alpha.Inc All Rights Reserved.

割り切れるまで割ろう_2桁(20まで)÷1桁_問題

名前：＿＿＿＿＿＿＿＿＿＿＿＿＿＿＿＿.

割り切れるまで計算してください

(01) 19÷5 こたえ：	(02) 6÷5 こたえ：	(03) 17÷5 こたえ：
(04) 11÷2 こたえ：	(05) 20÷8 こたえ：	(06) 3÷6 こたえ：

＿＿＿＿分＿＿＿＿秒

Copyright © Alpha.Inc All Rights Reserved.

割り切れるまで割ろう_2桁(20まで)÷1桁_問題

名前：＿＿＿＿＿＿＿＿＿＿＿＿＿＿＿＿.

割り切れるまで計算してください

(01) 13÷2 こたえ：	(02) 17÷4 こたえ：	(03) 19÷8 こたえ：
(04) 20÷8 こたえ：	(05) 15÷4 こたえ：	(06) 14÷8 こたえ：

＿＿＿＿分＿＿＿＿秒

Copyright © Alpha.Inc All Rights Reserved.

割り切れるまで割ろう_2桁(20まで)÷1桁_問題

名前：＿＿＿＿＿＿＿＿＿＿＿＿＿＿＿＿.

割り切れるまで計算してください

(01) 5÷8 こたえ：	(02) 5÷4 こたえ：	(03) 17÷5 こたえ：
(04) 5÷2 こたえ：	(05) 3÷6 こたえ：	(06) 14÷8 こたえ：

＿＿＿＿分＿＿＿＿秒

Copyright © Alpha.Inc All Rights Reserved.

割り切れるまで割ろう_2桁(20まで)÷1桁_問題

名前：＿＿＿＿＿＿＿＿＿＿＿＿＿＿＿＿.

割り切れるまで計算してください

(01) 3÷5 こたえ：	(02) 18÷4 こたえ：	(03) 11÷8 こたえ：
(04) 11÷4 こたえ：	(05) 10÷4 こたえ：	(06) 9÷2 こたえ：

＿＿＿＿分＿＿＿＿秒

Copyright © Alpha.Inc All Rights Reserved.

割り切れるまで割ろう_2桁(20まで)÷1桁_問題

名前：＿＿＿＿＿＿＿＿＿＿＿＿＿＿＿＿.

割り切れるまで計算してください

(01) 9÷2 こたえ：	(02) 18÷8 こたえ：	(03) 9÷6 こたえ：
(04) 14÷5 こたえ：	(05) 2÷8 こたえ：	(06) 14÷4 こたえ：

＿＿＿＿分＿＿＿＿秒

Copyright © Alpha.Inc All Rights Reserved.

割り切れるまで割ろう_2桁(20まで)÷1桁_問題

名前：＿＿＿＿＿＿＿＿＿＿＿＿＿＿＿＿.

割り切れるまで計算してください

(01) 1÷8 こたえ：	(02) 2÷8 こたえ：	(03) 5÷4 こたえ：
(04) 19÷4 こたえ：	(05) 9÷6 こたえ：	(06) 3÷5 こたえ：

＿＿＿＿分＿＿＿＿秒

Copyright © Alpha.Inc All Rights Reserved.

割り切れるまで割ろう_2桁(20まで)÷1桁_問題

名前：＿＿＿＿＿＿＿＿＿＿＿＿＿＿＿＿.

割り切れるまで計算してください

(01) 2÷5 こたえ：	(02) 7÷2 こたえ：	(03) 3÷8 こたえ：
(04) 6÷8 こたえ：	(05) 3÷5 こたえ：	(06) 15÷8 こたえ：

＿＿＿＿分＿＿＿＿秒

Copyright © Alpha.Inc All Rights Reserved.

割り切れるまで割ろう_2桁(20まで)÷1桁_問題

名前：＿＿＿＿＿＿＿＿＿＿＿＿＿＿＿＿＿＿＿＿.

割り切れるまで計算してください

(01) 15÷4 こたえ：	(02) 2÷5 こたえ：	(03) 19÷2 こたえ：
(04) 6÷4 こたえ：	(05) 17÷5 こたえ：	(06) 3÷2 こたえ：

＿＿＿＿＿分＿＿＿＿＿秒

Copyright © Alpha.Inc All Rights Reserved.

割り切れるまで割ろう_2桁(20まで)÷1桁_問題

名前：＿＿＿＿＿＿＿＿＿＿＿＿＿＿＿＿.

割り切れるまで計算してください

(01) 7÷4 こたえ：	(02) 5÷2 こたえ：	(03) 6÷8 こたえ：
(04) 2÷4 こたえ：	(05) 5÷4 こたえ：	(06) 6÷4 こたえ：

＿＿＿＿分＿＿＿＿秒

Copyright © Alpha.Inc All Rights Reserved.

割り切れるまで割ろう_2桁(20まで)÷1桁_問題

名前：＿＿＿＿＿＿＿＿＿＿＿＿＿＿＿＿.

割り切れるまで計算してください

(01) 7÷4 こたえ：	(02) 13÷2 こたえ：	(03) 13÷8 こたえ：
(04) 18÷8 こたえ：	(05) 9÷2 こたえ：	(06) 12÷5 こたえ：

＿＿＿＿分＿＿＿＿秒

Copyright © Alpha.Inc All Rights Reserved.

割り切れるまで割ろう_2桁(20まで)÷1桁_問題

名前：＿＿＿＿＿＿＿＿＿＿＿＿＿＿＿＿.

割り切れるまで計算してください

(01) 16÷5 こたえ：	(02) 19÷8 こたえ：	(03) 10÷4 こたえ：
(04) 15÷8 こたえ：	(05) 6÷8 こたえ：	(06) 9÷6 こたえ：

＿＿＿＿分＿＿＿＿秒

Copyright © Alpha.Inc All Rights Reserved.

割り切れるまで割ろう_2桁(20まで)÷1桁_問題

名前：＿＿＿＿＿＿＿＿＿＿＿＿＿＿＿＿.

割り切れるまで計算してください

(01) 9÷5 こたえ：	(02) 3÷8 こたえ：	(03) 17÷4 こたえ：
(04) 14÷5 こたえ：	(05) 13÷4 こたえ：	(06) 1÷8 こたえ：

＿＿＿＿＿分＿＿＿＿＿秒

Copyright © Alpha.Inc All Rights Reserved.

割り切れるまで割ろう_2桁(20まで)÷1桁_問題

名前：＿＿＿＿＿＿＿＿＿＿＿＿＿＿＿＿＿＿＿＿.

割り切れるまで計算してください

(01) 6÷5 こたえ：	(02) 7÷5 こたえ：	(03) 19÷8 こたえ：
(04) 18÷4 こたえ：	(05) 11÷4 こたえ：	(06) 3÷4 こたえ：

＿＿＿＿＿分＿＿＿＿＿秒

Copyright © Alpha.Inc All Rights Reserved.

割り切れるまで割ろう_2桁(20まで)÷1桁_問題

名前：＿＿＿＿＿＿＿＿＿＿＿＿＿＿＿＿.

割り切れるまで計算してください

(01) 14÷8 こたえ：	(02) 15÷2 こたえ：	(03) 2÷4 こたえ：
(04) 11÷8 こたえ：	(05) 1÷5 こたえ：	(06) 19÷8 こたえ：

＿＿＿＿分＿＿＿＿秒

Copyright © Alpha.Inc All Rights Reserved.

割り切れるまで割ろう_2桁(20まで)÷1桁_問題

名前：＿＿＿＿＿＿＿＿＿＿＿＿＿＿＿＿.

割り切れるまで計算してください

(01) 19÷8 こたえ：	(02) 2÷4 こたえ：	(03) 7÷2 こたえ：
(04) 13÷2 こたえ：	(05) 19÷5 こたえ：	(06) 1÷5 こたえ：

＿＿＿＿＿分＿＿＿＿＿秒

Copyright © Alpha.Inc All Rights Reserved.

割り切れるまで割ろう_2桁(20まで)÷1桁_問題

名前：＿＿＿＿＿＿＿＿＿＿＿＿＿＿＿＿.

割り切れるまで計算してください

(01) 2÷8 こたえ：	(02) 20÷8 こたえ：	(03) 14÷4 こたえ：
(04) 3÷8 こたえ：	(05) 5÷4 こたえ：	(06) 2÷5 こたえ：

＿＿＿＿分＿＿＿＿秒

Copyright © Alpha.Inc All Rights Reserved.

割り切れるまで割ろう_2桁(20まで)÷1桁_問題

名前：＿＿＿＿＿＿＿＿＿＿＿＿＿＿＿＿＿＿＿＿.

割り切れるまで計算してください

(01) 15÷2 こたえ：	(02) 4÷5 こたえ：	(03) 15÷8 こたえ：
(04) 19÷2 こたえ：	(05) 3÷8 こたえ：	(06) 11÷2 こたえ：

＿＿＿＿＿分＿＿＿＿＿秒

Copyright © Alpha.Inc All Rights Reserved.

割り切れるまで割ろう_2桁(20まで)÷1桁_問題

名前：＿＿＿＿＿＿＿＿＿＿＿＿＿＿＿＿.

割り切れるまで計算してください

(01) 18÷5 こたえ：	(02) 16÷5 こたえ：	(03) 6÷4 こたえ：
(04) 18÷8 こたえ：	(05) 15÷8 こたえ：	(06) 14÷5 こたえ：

＿＿＿＿分＿＿＿＿秒

Copyright © Alpha.Inc All Rights Reserved.

割り切れるまで割ろう_2桁(20まで)÷1桁_問題

名前：＿＿＿＿＿＿＿＿＿＿＿＿＿＿＿＿＿＿＿＿.

割り切れるまで計算してください

(01) 10÷8 こたえ：	(02) 1÷5 こたえ：	(03) 2÷5 こたえ：
(04) 9÷6 こたえ：	(05) 9÷5 こたえ：	(06) 11÷2 こたえ：

＿＿＿＿＿分＿＿＿＿＿秒

Copyright © Alpha.Inc All Rights Reserved.

割り切れるまで割ろう_2桁(20まで)÷1桁_問題

名前：＿＿＿＿＿＿＿＿＿＿＿＿＿＿＿＿.

割り切れるまで計算してください

(01) 6÷8 こたえ：	(02) 9÷4 こたえ：	(03) 11÷2 こたえ：
(04) 17÷5 こたえ：	(05) 16÷5 こたえ：	(06) 9÷5 こたえ：

＿＿＿＿分＿＿＿＿秒

Copyright © Alpha.Inc All Rights Reserved.

割り切れるまで割ろう_2桁(20まで)÷1桁_問題

名前：＿＿＿＿＿＿＿＿＿＿＿＿＿＿＿＿.

割り切れるまで計算してください

(01) 3÷5 こたえ：	(02) 15÷6 こたえ：	(03) 4÷5 こたえ：
(04) 9÷6 こたえ：	(05) 17÷4 こたえ：	(06) 9÷4 こたえ：

＿＿＿＿分＿＿＿＿秒

Copyright © Alpha.Inc All Rights Reserved.

割り切れるまで割ろう_2桁(20まで)÷1桁_問題

名前：＿＿＿＿＿＿＿＿＿＿＿＿＿＿＿＿＿＿＿＿.

割り切れるまで計算してください

(01) 2÷5 こたえ：	(02) 4÷5 こたえ：	(03) 6÷5 こたえ：
(04) 11÷5 こたえ：	(05) 13÷2 こたえ：	(06) 5÷8 こたえ：

＿＿＿＿＿分＿＿＿＿＿秒

Copyright © Alpha.Inc All Rights Reserved.

割り切れるまで割ろう_2桁(20まで)÷1桁_問題

名前：＿＿＿＿＿＿＿＿＿＿＿＿＿＿＿＿.

割り切れるまで計算してください

(01) 4÷5 こたえ：	(02) 6÷5 こたえ：	(03) 1÷8 こたえ：
(04) 1÷4 こたえ：	(05) 17÷5 こたえ：	(06) 9÷4 こたえ：

＿＿＿＿分＿＿＿＿秒

Copyright © Alpha.Inc All Rights Reserved.

割り切れるまで割ろう_2桁(20まで)÷1桁_問題

名前：＿＿＿＿＿＿＿＿＿＿＿＿＿＿＿＿.

割り切れるまで計算してください

(01) 4÷8 こたえ：	(02) 1÷2 こたえ：	(03) 17÷2 こたえ：
(04) 9÷6 こたえ：	(05) 9÷4 こたえ：	(06) 2÷8 こたえ：

＿＿＿＿分＿＿＿＿秒

Copyright © Alpha.Inc All Rights Reserved.

割り切れるまで割ろう_2桁(20まで)÷1桁_問題

名前：＿＿＿＿＿＿＿＿＿＿＿＿＿＿＿＿＿＿＿＿.

割り切れるまで計算してください

(01) 17÷5 こたえ：	(02) 15÷6 こたえ：	(03) 17÷4 こたえ：
(04) 19÷8 こたえ：	(05) 7÷4 こたえ：	(06) 15÷4 こたえ：

＿＿＿＿＿分＿＿＿＿＿秒

Copyright © Alpha.Inc All Rights Reserved.

割り切れるまで割ろう_2桁(20まで)÷1桁_問題

名前：＿＿＿

割り切れるまで割ろう_2桁(20まで)÷1桁_問題

名前：＿＿＿＿＿＿＿＿＿＿＿＿＿＿＿＿.

割り切れるまで計算してください

(01) 13÷4 こたえ：	(02) 9÷5 こたえ：	(03) 5÷8 こたえ：
(04) 4÷5 こたえ：	(05) 17÷4 こたえ：	(06) 18÷5 こたえ：

＿＿＿＿分＿＿＿＿秒

Copyright © Alpha.Inc All Rights Reserved.

割り切れるまで割ろう_2桁(20まで)÷1桁_問題

名前：＿＿＿＿＿＿＿＿＿＿＿＿＿＿＿＿.

割り切れるまで計算してください

(01) 17÷5 こたえ：	(02) 9÷2 こたえ：	(03) 13÷2 こたえ：
(04) 11÷8 こたえ：	(05) 3÷2 こたえ：	(06) 1÷5 こたえ：

＿＿＿＿＿分＿＿＿＿＿秒

Copyright © Alpha.Inc All Rights Reserved.

割り切れるまで割ろう_2桁(20まで)÷1桁_問題

名前：＿＿＿＿＿＿＿＿＿＿＿＿＿＿＿＿＿＿＿＿.

割り切れるまで計算してください

(01) 7÷5 こたえ：	(02) 6÷5 こたえ：	(03) 4÷5 こたえ：
(04) 9÷8 こたえ：	(05) 18÷5 こたえ：	(06) 11÷4 こたえ：

＿＿＿＿＿分＿＿＿＿＿秒

Copyright © Alpha.Inc All Rights Reserved.

割り切れるまで割ろう_2桁(20まで)÷1桁_問題

名前：＿＿＿＿＿＿＿＿＿＿＿＿＿＿＿＿＿＿＿＿.

割り切れるまで計算してください

(01) 14÷8 こたえ：	(02) 1÷8 こたえ：	(03) 13÷2 こたえ：
(04) 7÷8 こたえ：	(05) 20÷8 こたえ：	(06) 18÷4 こたえ：

＿＿＿＿＿分＿＿＿＿＿秒

Copyright © Alpha.Inc All Rights Reserved.

割り切れるまで割ろう_2桁(20まで)÷1桁_問題

名前：＿＿＿＿＿＿＿＿＿＿＿＿＿＿＿＿＿＿＿＿.

割り切れるまで計算してください

(01) 4÷8 こたえ：	(02) 9÷5 こたえ：	(03) 13÷2 こたえ：
(04) 7÷2 こたえ：	(05) 3÷8 こたえ：	(06) 19÷8 こたえ：

＿＿＿＿＿分＿＿＿＿＿秒

Copyright © Alpha.Inc All Rights Reserved.

割り切れるまで割ろう_2桁(20まで)÷1桁_問題

名前：＿＿＿＿＿＿＿＿＿＿＿＿＿＿＿＿.

割り切れるまで計算してください

(01) 3÷4 こたえ：	(02) 3÷5 こたえ：	(03) 7÷2 こたえ：
(04) 13÷5 こたえ：	(05) 19÷2 こたえ：	(06) 6÷8 こたえ：

＿＿＿＿分＿＿＿＿秒

Copyright © Alpha.Inc All Rights Reserved.

割り切れるまで割ろう_2桁(20まで)÷1桁_問題

名前：＿＿＿＿＿＿＿＿＿＿＿＿＿＿＿＿＿＿＿＿.

割り切れるまで計算してください

(01) 19÷8 こたえ：	(02) 5÷2 こたえ：	(03) 9÷8 こたえ：
(04) 15÷6 こたえ：	(05) 8÷5 こたえ：	(06) 2÷5 こたえ：

＿＿＿＿＿分＿＿＿＿＿秒

Copyright © Alpha.Inc All Rights Reserved.

割り切れるまで割ろう_2桁(20まで)÷1桁_問題

名前：＿＿＿＿＿＿＿＿＿＿＿＿＿＿＿＿.

割り切れるまで計算してください

(01) 3÷4 こたえ：	(02) 7÷2 こたえ：	(03) 11÷8 こたえ：
(04) 7÷4 こたえ：	(05) 13÷5 こたえ：	(06) 2÷5 こたえ：

＿＿＿＿分＿＿＿＿秒

Copyright © Alpha.Inc All Rights Reserved.

割り切れるまで割ろう_2桁(20まで)÷1桁_問題

名前：＿＿＿＿＿＿＿＿＿＿＿＿＿＿＿＿＿＿＿＿.

割り切れるまで計算してください

(01) 19÷5 こたえ：	(02) 9÷6 こたえ：	(03) 19÷8 こたえ：
(04) 9÷2 こたえ：	(05) 15÷8 こたえ：	(06) 2÷4 こたえ：

＿＿＿＿＿分＿＿＿＿＿秒

Copyright © Alpha.Inc All Rights Reserved.

割り切れるまで割ろう_2桁(20まで)÷1桁_問題

名前：＿＿＿＿＿＿＿＿＿＿＿＿＿＿＿＿.

割り切れるまで計算してください

(01) 11÷4 こたえ：	(02) 17÷5 こたえ：	(03) 6÷5 こたえ：
(04) 5÷4 こたえ：	(05) 1÷2 こたえ：	(06) 4÷5 こたえ：

＿＿＿＿分＿＿＿＿秒

Copyright © Alpha.Inc All Rights Reserved.

割り切れるまで割ろう_2桁(20まで)÷1桁_問題

名前：＿＿＿＿＿＿＿＿＿＿＿＿＿＿＿＿.

割り切れるまで計算してください

(01) 12÷8 こたえ：	(02) 4÷8 こたえ：	(03) 16÷5 こたえ：
(04) 6÷8 こたえ：	(05) 18÷5 こたえ：	(06) 19÷5 こたえ：

＿＿＿＿分＿＿＿＿秒

Copyright © Alpha.Inc All Rights Reserved.

割り切れるまで割ろう_2桁(20まで)÷1桁_問題

名前：＿＿＿＿＿＿＿＿＿＿＿＿＿＿＿＿.

割り切れるまで計算してください

(01) 18÷8 こたえ：	(02) 1÷5 こたえ：	(03) 7÷2 こたえ：
(04) 19÷2 こたえ：	(05) 11÷5 こたえ：	(06) 3÷5 こたえ：

＿＿＿＿分＿＿＿＿秒

Copyright © Alpha.Inc All Rights Reserved.

割り切れるまで割ろう_2桁(20まで)÷1桁_問題

名前：＿＿＿＿＿＿＿＿＿＿＿＿＿＿＿＿.

割り切れるまで計算してください

(01) 14÷8 こたえ：	(02) 19÷5 こたえ：	(03) 13÷2 こたえ：
(04) 13÷4 こたえ：	(05) 3÷4 こたえ：	(06) 5÷8 こたえ：

＿＿＿＿分＿＿＿＿秒

Copyright © Alpha.Inc All Rights Reserved.

割り切れるまで割ろう_2桁(20まで)÷1桁_問題

名前：＿＿＿＿＿＿＿＿＿＿＿＿＿＿＿＿.

割り切れるまで計算してください

(01) 13÷2 こたえ：	(02) 19÷5 こたえ：	(03) 8÷5 こたえ：
(04) 17÷8 こたえ：	(05) 4÷8 こたえ：	(06) 20÷8 こたえ：

＿＿＿＿分＿＿＿＿秒

Copyright © Alpha.Inc All Rights Reserved.

割り切れるまで割ろう_2桁(20まで)÷1桁_問題

名前：＿＿＿＿＿＿＿＿＿＿＿＿＿＿＿＿＿＿＿＿.

割り切れるまで計算してください

(01) 14÷5 こたえ：	(02) 11÷5 こたえ：	(03) 12÷8 こたえ：
(04) 1÷4 こたえ：	(05) 18÷8 こたえ：	(06) 5÷8 こたえ：

＿＿＿＿＿分＿＿＿＿＿秒

Copyright © Alpha.Inc All Rights Reserved.

割り切れるまで割ろう_2桁(20まで)÷1桁_問題

名前：＿＿＿＿＿＿＿＿＿＿＿＿＿＿＿＿.

割り切れるまで計算してください

(01) 3÷8 こたえ：	(02) 1÷2 こたえ：	(03) 19÷4 こたえ：
(04) 19÷5 こたえ：	(05) 14÷4 こたえ：	(06) 4÷8 こたえ：

＿＿＿＿分＿＿＿＿秒

Copyright © Alpha.Inc All Rights Reserved.

割り切れるまで割ろう_2桁(20まで)÷1桁_問題

名前：＿＿＿＿＿＿＿＿＿＿＿＿＿＿＿＿.

割り切れるまで計算してください

(01) 7÷4 こたえ：	(02) 17÷2 こたえ：	(03) 13÷2 こたえ：
(04) 9÷4 こたえ：	(05) 17÷5 こたえ：	(06) 7÷5 こたえ：

＿＿＿＿分＿＿＿＿秒

Copyright © Alpha.Inc All Rights Reserved.

割り切れるまで割ろう_2桁(20まで)÷1桁_問題

名前：＿＿＿＿＿＿＿＿＿＿＿＿＿＿＿＿＿＿＿＿.

割り切れるまで計算してください

(01) 5÷2 こたえ：	(02) 8÷5 こたえ：	(03) 14÷8 こたえ：
(04) 7÷4 こたえ：	(05) 18÷5 こたえ：	(06) 6÷4 こたえ：

＿＿＿＿＿分＿＿＿＿＿秒

Copyright © Alpha.Inc All Rights Reserved.

割り切れるまで割ろう_2桁(20まで)÷1桁_問題

名前：＿＿＿＿＿＿＿＿＿＿＿＿＿＿＿＿＿＿＿＿.

割り切れるまで計算してください

(01) 13÷2 こたえ：	(02) 3÷4 こたえ：	(03) 13÷4 こたえ：
(04) 9÷5 こたえ：	(05) 3÷8 こたえ：	(06) 2÷8 こたえ：

＿＿＿＿＿分＿＿＿＿＿秒

Copyright © Alpha.Inc All Rights Reserved.

割り切れるまで割ろう_2桁(20まで)÷1桁_問題

名前：＿＿＿＿＿＿＿＿＿＿＿＿＿＿＿＿.

割り切れるまで計算してください

(01) 7÷8 こたえ：	(02) 19÷5 こたえ：	(03) 13÷4 こたえ：
(04) 18÷4 こたえ：	(05) 1÷2 こたえ：	(06) 13÷2 こたえ：

＿＿＿＿分＿＿＿＿秒

Copyright © Alpha.Inc All Rights Reserved.

割り切れるまで割ろう_2桁(20まで)÷1桁_問題

名前：＿＿＿＿＿＿＿＿＿＿＿＿＿＿＿＿.

割り切れるまで計算してください

(01) 3÷2 こたえ：	(02) 13÷5 こたえ：	(03) 5÷8 こたえ：
(04) 13÷4 こたえ：	(05) 12÷8 こたえ：	(06) 2÷5 こたえ：

＿＿＿＿分＿＿＿＿秒

Copyright © Alpha.Inc All Rights Reserved.

割り切れるまで割ろう_2桁(20まで)÷1桁_問題

名前：＿＿＿＿＿＿＿＿＿＿＿＿＿＿＿＿.

割り切れるまで計算してください

(01) 7÷2 こたえ：	(02) 17÷4 こたえ：	(03) 13÷8 こたえ：
(04) 9÷8 こたえ：	(05) 13÷5 こたえ：	(06) 7÷8 こたえ：

＿＿＿＿分＿＿＿＿秒

Copyright © Alpha.Inc All Rights Reserved.

割り切れるまで割ろう_2桁(20まで)÷1桁_問題

名前：＿＿＿＿＿＿＿＿＿＿＿＿＿＿＿＿.

割り切れるまで計算してください

(01) 5÷8 こたえ：	(02) 11÷4 こたえ：	(03) 9÷4 こたえ：
(04) 3÷5 こたえ：	(05) 9÷6 こたえ：	(06) 11÷2 こたえ：

＿＿＿＿分＿＿＿＿秒

Copyright © Alpha.Inc All Rights Reserved.

割り切れるまで割ろう_2桁(20まで)÷1桁_問題

名前：＿＿＿＿＿＿＿＿＿＿＿＿＿＿＿＿.

割り切れるまで計算してください

(01) 4÷5 こたえ：	(02) 15÷8 こたえ：	(03) 1÷4 こたえ：
(04) 6÷5 こたえ：	(05) 3÷8 こたえ：	(06) 9÷8 こたえ：

＿＿＿＿分＿＿＿＿秒

Copyright © Alpha.Inc All Rights Reserved.

割り切れるまで割ろう_2桁(20まで)÷1桁_問題

名前：＿＿＿＿＿＿＿＿＿＿＿＿＿＿＿＿.

割り切れるまで計算してください

(01) 1÷5 こたえ：	(02) 9÷6 こたえ：	(03) 3÷5 こたえ：
(04) 4÷5 こたえ：	(05) 7÷4 こたえ：	(06) 12÷8 こたえ：

＿＿＿＿分＿＿＿＿秒

Copyright © Alpha.Inc All Rights Reserved.

割り切れるまで割ろう_2桁(20まで)÷1桁_問題

名前：＿＿＿＿＿＿＿＿＿＿＿＿＿＿＿＿＿＿＿＿.

割り切れるまで計算してください

(01) 1÷2 こたえ：	(02) 13÷5 こたえ：	(03) 12÷8 こたえ：
(04) 5÷2 こたえ：	(05) 7÷8 こたえ：	(06) 16÷5 こたえ：

＿＿＿＿＿分＿＿＿＿＿秒

Copyright © Alpha.Inc All Rights Reserved.

割り切れるまで割ろう_2桁(20まで)÷1桁_問題

名前：＿＿＿＿＿＿＿＿＿＿＿＿＿＿＿＿.

割り切れるまで計算してください

(01) 16÷5 こたえ：	(02) 7÷8 こたえ：	(03) 11÷5 こたえ：
(04) 9÷2 こたえ：	(05) 17÷8 こたえ：	(06) 7÷5 こたえ：

＿＿＿＿分＿＿＿＿秒

Copyright © Alpha.Inc All Rights Reserved.

割り切れるまで割ろう_2桁(20まで)÷1桁_問題

名前：＿＿＿＿＿＿＿＿＿＿＿＿＿＿＿＿.

割り切れるまで計算してください

(01) 14÷4 こたえ：	(02) 6÷4 こたえ：	(03) 19÷8 こたえ：
(04) 9÷8 こたえ：	(05) 20÷8 こたえ：	(06) 3÷8 こたえ：

＿＿＿＿＿分＿＿＿＿＿秒

Copyright © Alpha.Inc All Rights Reserved.

割り切れるまで割ろう_2桁(20まで)÷1桁_問題

名前：＿＿＿＿＿＿＿＿＿＿＿＿＿＿＿＿.

割り切れるまで計算してください

(01) 5÷2 こたえ：	(02) 1÷8 こたえ：	(03) 16÷5 こたえ：
(04) 15÷6 こたえ：	(05) 19÷5 こたえ：	(06) 6÷4 こたえ：

＿＿＿＿分＿＿＿＿秒

Copyright © Alpha.Inc All Rights Reserved.

割り切れるまで割ろう_2桁(20まで)÷1桁_問題

名前：＿＿＿＿＿＿＿＿＿＿＿＿＿＿＿＿＿＿＿＿.

割り切れるまで計算してください

(01) 1÷2 こたえ：	(02) 3÷6 こたえ：	(03) 19÷4 こたえ：
(04) 4÷8 こたえ：	(05) 6÷4 こたえ：	(06) 7÷5 こたえ：

＿＿＿＿＿分＿＿＿＿＿秒

Copyright © Alpha.Inc All Rights Reserved.

割り切れるまで割ろう_2桁(20まで)÷1桁_問題

名前：＿＿＿＿＿＿＿＿＿＿＿＿＿＿＿＿＿＿＿＿.

割り切れるまで計算してください

(01) 11÷4 こたえ：	(02) 2÷5 こたえ：	(03) 9÷8 こたえ：
(04) 14÷8 こたえ：	(05) 11÷5 こたえ：	(06) 5÷8 こたえ：

＿＿＿＿＿分＿＿＿＿＿秒

Copyright © Alpha.Inc All Rights Reserved.

割り切れるまで割ろう_2桁(20まで)÷1桁_問題

名前：＿＿＿＿＿＿＿＿＿＿＿＿＿＿＿＿＿＿＿＿.

割り切れるまで計算してください

(01) 10÷4 こたえ：	(02) 13÷4 こたえ：	(03) 11÷4 こたえ：
(04) 18÷5 こたえ：	(05) 4÷5 こたえ：	(06) 18÷8 こたえ：

＿＿＿＿＿＿分＿＿＿＿＿＿秒

Copyright © Alpha.Inc All Rights Reserved.

割り切れるまで割ろう_2桁(20まで)÷1桁_問題

名前：＿＿＿＿＿＿＿＿＿＿＿＿＿＿＿＿.

割り切れるまで計算してください

(01) 14÷5 こたえ：	(02) 4÷8 こたえ：	(03) 7÷8 こたえ：
(04) 18÷8 こたえ：	(05) 15÷6 こたえ：	(06) 9÷4 こたえ：

＿＿＿＿＿分＿＿＿＿＿秒

Copyright © Alpha.Inc All Rights Reserved.

割り切れるまで割ろう_2桁(20まで)÷1桁_問題

名前：＿＿＿＿＿＿＿＿＿＿＿＿＿＿＿＿.

割り切れるまで計算してください

(01) 15÷4 こたえ：	(02) 12÷8 こたえ：	(03) 6÷5 こたえ：
(04) 6÷8 こたえ：	(05) 19÷5 こたえ：	(06) 15÷2 こたえ：

＿＿＿＿分＿＿＿＿秒

Copyright © Alpha.Inc All Rights Reserved.

割り切れるまで割ろう_2桁(20まで)÷1桁_問題

名前：＿＿＿＿＿＿＿＿＿＿＿＿＿＿＿＿.

割り切れるまで計算してください

(01) 14÷5 こたえ：	(02) 11÷2 こたえ：	(03) 16÷5 こたえ：
(04) 15÷6 こたえ：	(05) 1÷5 こたえ：	(06) 9÷8 こたえ：

＿＿＿＿分＿＿＿＿秒

Copyright © Alpha.Inc All Rights Reserved.

割り切れるまで割ろう_2桁(20まで)÷1桁_問題

名前：＿＿＿＿＿＿＿＿＿＿＿＿＿＿＿＿.

割り切れるまで計算してください

(01) 9÷8 こたえ：	(02) 13÷4 こたえ：	(03) 2÷5 こたえ：
(04) 17÷8 こたえ：	(05) 7÷5 こたえ：	(06) 3÷2 こたえ：

＿＿＿＿分＿＿＿＿秒

Copyright © Alpha.Inc All Rights Reserved.

割り切れるまで割ろう_2桁(20まで)÷1桁_問題

名前：＿＿＿＿＿＿＿＿＿＿＿＿＿＿＿＿＿＿＿＿.

割り切れるまで計算してください

(01) 6÷5 こたえ：	(02) 11÷8 こたえ：	(03) 19÷2 こたえ：
(04) 17÷4 こたえ：	(05) 1÷2 こたえ：	(06) 5÷2 こたえ：

＿＿＿＿＿分＿＿＿＿＿秒

Copyright © Alpha.Inc All Rights Reserved.

割り切れるまで割ろう_2桁(20まで)÷1桁_問題

名前：＿＿＿＿＿＿＿＿＿＿＿＿＿＿＿＿＿＿＿＿.

割り切れるまで計算してください

(01) 19÷2 こたえ：	(02) 9÷6 こたえ：	(03) 1÷2 こたえ：
(04) 1÷5 こたえ：	(05) 6÷4 こたえ：	(06) 17÷5 こたえ：

＿＿＿＿＿分＿＿＿＿＿秒

Copyright © Alpha.Inc All Rights Reserved.

割り切れるまで割ろう_2桁(20まで)÷1桁_問題

名前：＿＿＿＿＿＿＿＿＿＿＿＿＿＿＿＿.

割り切れるまで計算してください

(01) 6÷8 こたえ：	(02) 20÷8 こたえ：	(03) 7÷2 こたえ：
(04) 13÷5 こたえ：	(05) 4÷5 こたえ：	(06) 7÷8 こたえ：

＿＿＿＿分＿＿＿＿秒

Copyright © Alpha.Inc All Rights Reserved.

割り切れるまで割ろう_2桁(20まで)÷1桁_問題

名前：＿＿＿＿＿＿＿＿＿＿＿＿＿＿＿＿.

割り切れるまで計算してください

(01) 15÷6 こたえ：	(02) 7÷8 こたえ：	(03) 9÷6 こたえ：
(04) 8÷5 こたえ：	(05) 5÷4 こたえ：	(06) 2÷5 こたえ：

＿＿＿＿＿分＿＿＿＿＿秒

Copyright © Alpha.Inc All Rights Reserved.

割り切れるまで割ろう_2桁(20まで)÷1桁_問題

名前：＿＿＿＿＿＿＿＿＿＿＿＿＿＿＿＿.

割り切れるまで計算してください

(01) 14÷5 こたえ：	(02) 15÷6 こたえ：	(03) 2÷8 こたえ：
(04) 10÷4 こたえ：	(05) 17÷4 こたえ：	(06) 19÷5 こたえ：

＿＿＿＿分＿＿＿＿秒

Copyright © Alpha.Inc All Rights Reserved.

割り切れるまで割ろう_2桁(20まで)÷1桁_問題

名前：＿＿＿＿＿＿＿＿＿＿＿＿＿＿＿＿＿＿＿＿.

割り切れるまで計算してください

(01) 12÷5 こたえ：	(02) 2÷8 こたえ：	(03) 20÷8 こたえ：
(04) 9÷5 こたえ：	(05) 9÷8 こたえ：	(06) 15÷4 こたえ：

＿＿＿＿＿分＿＿＿＿＿秒

180/200

Copyright © Alpha.Inc All Rights Reserved.

割り切れるまで割ろう_2桁(20まで)÷1桁_問題

名前：＿＿＿＿＿＿＿＿＿＿＿＿＿＿＿＿.

割り切れるまで計算してください

(01) 18÷8 こたえ：	(02) 16÷5 こたえ：	(03) 19÷4 こたえ：
(04) 6÷4 こたえ：	(05) 9÷8 こたえ：	(06) 5÷4 こたえ：

＿＿＿＿分＿＿＿＿秒

Copyright © Alpha.Inc All Rights Reserved.

割り切れるまで割ろう_2桁(20まで)÷1桁_問題

名前：＿＿＿＿＿＿＿＿＿＿＿＿＿＿＿＿.

割り切れるまで計算してください

(01) 15÷4 こたえ：	(02) 9÷6 こたえ：	(03) 5÷8 こたえ：
(04) 2÷5 こたえ：	(05) 3÷4 こたえ：	(06) 13÷2 こたえ：

＿＿＿＿分＿＿＿＿秒

Copyright © Alpha.Inc All Rights Reserved.

割り切れるまで割ろう_2桁(20まで)÷1桁_問題

名前：＿＿＿＿＿＿＿＿＿＿＿＿＿＿＿＿.

割り切れるまで計算してください

(01) 1÷5 こたえ：	(02) 3÷6 こたえ：	(03) 3÷5 こたえ：
(04) 4÷8 こたえ：	(05) 13÷2 こたえ：	(06) 17÷4 こたえ：

＿＿＿＿分＿＿＿＿秒

Copyright © Alpha.Inc All Rights Reserved.

割り切れるまで割ろう_2桁(20まで)÷1桁_問題

名前：＿＿＿＿＿＿＿＿＿＿＿＿＿＿＿＿＿＿＿＿.

割り切れるまで計算してください

(01) 13÷8 こたえ：	(02) 3÷2 こたえ：	(03) 4÷5 こたえ：
(04) 17÷2 こたえ：	(05) 1÷4 こたえ：	(06) 8÷5 こたえ：

＿＿＿＿＿分＿＿＿＿＿秒

Copyright © Alpha.Inc All Rights Reserved.

割り切れるまで割ろう_2桁(20まで)÷1桁_問題

名前：＿＿＿＿＿＿＿＿＿＿＿＿＿＿＿＿＿＿＿＿.

割り切れるまで計算してください

(01) 16÷5 こたえ：	(02) 15÷4 こたえ：	(03) 18÷8 こたえ：
(04) 7÷5 こたえ：	(05) 4÷8 こたえ：	(06) 10÷4 こたえ：

＿＿＿＿＿分＿＿＿＿＿秒

Copyright © Alpha.Inc All Rights Reserved.

割り切れるまで割ろう_2桁(20まで)÷1桁_問題

名前：＿＿＿＿＿＿＿＿＿＿＿＿＿＿＿＿.

割り切れるまで計算してください

(01) 5÷8 こたえ：	(02) 20÷8 こたえ：	(03) 14÷4 こたえ：
(04) 8÷5 こたえ：	(05) 11÷2 こたえ：	(06) 3÷5 こたえ：

＿＿＿＿分＿＿＿＿秒

Copyright © Alpha.Inc All Rights Reserved.

割り切れるまで割ろう_2桁(20まで)÷1桁_問題

名前：＿＿＿＿＿＿＿＿＿＿＿＿＿＿＿＿.

割り切れるまで計算してください

(01) 17÷5 こたえ：	(02) 4÷5 こたえ：	(03) 7÷8 こたえ：
(04) 2÷8 こたえ：	(05) 11÷8 こたえ：	(06) 9÷4 こたえ：

＿＿＿＿分＿＿＿＿秒

Copyright © Alpha.Inc All Rights Reserved.

割り切れるまで割ろう_2桁(20まで)÷1桁_問題

名前：＿＿＿＿＿＿＿＿＿＿＿＿＿＿＿＿.

割り切れるまで計算してください

(01) 13÷5 こたえ：	(02) 13÷8 こたえ：	(03) 3÷8 こたえ：
(04) 18÷5 こたえ：	(05) 10÷4 こたえ：	(06) 9÷6 こたえ：

＿＿＿＿分＿＿＿＿秒

Copyright © Alpha.Inc All Rights Reserved.

割り切れるまで割ろう_2桁(20まで)÷1桁_問題

名前：＿＿＿＿＿＿＿＿＿＿＿＿＿＿＿＿＿＿＿＿.

割り切れるまで計算してください

(01) 1÷8 こたえ：	(02) 9÷8 こたえ：	(03) 12÷5 こたえ：
(04) 11÷5 こたえ：	(05) 16÷5 こたえ：	(06) 9÷4 こたえ：

＿＿＿＿＿分＿＿＿＿＿秒

Copyright © Alpha.Inc All Rights Reserved.

割り切れるまで割ろう_2桁(20まで)÷1桁_問題

名前：＿＿＿＿＿＿＿＿＿＿＿＿＿＿＿＿＿＿＿＿.

割り切れるまで計算してください

(01) 15÷6 こたえ：	(02) 1÷4 こたえ：	(03) 11÷8 こたえ：
(04) 6÷4 こたえ：	(05) 7÷5 こたえ：	(06) 18÷8 こたえ：

＿＿＿＿＿分＿＿＿＿＿秒

Copyright © Alpha.Inc All Rights Reserved.

割り切れるまで割ろう_2桁(20まで)÷1桁_問題

名前：＿＿＿＿＿＿＿＿＿＿＿＿＿＿＿＿.

割り切れるまで計算してください

(01) 7÷4 こたえ：	(02) 17÷8 こたえ：	(03) 1÷4 こたえ：
(04) 3÷6 こたえ：	(05) 6÷8 こたえ：	(06) 19÷4 こたえ：

＿＿＿＿＿分＿＿＿＿＿秒

Copyright © Alpha.Inc All Rights Reserved.

割り切れるまで割ろう_2桁(20まで)÷1桁_問題

名前：＿＿＿＿＿＿＿＿＿＿＿＿＿＿＿＿.

割り切れるまで計算してください

(01) 19÷5 こたえ：	(02) 3÷2 こたえ：	(03) 5÷8 こたえ：
(04) 18÷5 こたえ：	(05) 15÷4 こたえ：	(06) 2÷8 こたえ：

＿＿＿＿＿分＿＿＿＿＿秒

Copyright © Alpha.Inc All Rights Reserved.

割り切れるまで割ろう_2桁(20まで)÷1桁_問題

名前：＿＿＿＿＿＿＿＿＿＿＿＿＿＿＿＿.

割り切れるまで計算してください

(01) 16÷5 こたえ：	(02) 7÷8 こたえ：	(03) 15÷4 こたえ：
(04) 1÷8 こたえ：	(05) 3÷4 こたえ：	(06) 12÷5 こたえ：

＿＿＿＿＿分＿＿＿＿＿秒

Copyright © Alpha.Inc All Rights Reserved.

割り切れるまで割ろう_2桁(20まで)÷1桁_問題

名前：＿＿＿＿＿＿＿＿＿＿＿＿＿＿＿＿.

割り切れるまで計算してください

(01) 14÷4 こたえ：	(02) 4÷8 こたえ：	(03) 12÷5 こたえ：
(04) 13÷5 こたえ：	(05) 9÷4 こたえ：	(06) 13÷4 こたえ：

＿＿＿＿分＿＿＿＿秒

Copyright © Alpha.Inc All Rights Reserved.

割り切れるまで割ろう_2桁(20まで)÷1桁_問題

名前：＿＿＿＿＿＿＿＿＿＿＿＿＿＿＿＿.

割り切れるまで計算してください

(01) 11÷5 こたえ：	(02) 2÷5 こたえ：	(03) 14÷5 こたえ：
(04) 1÷4 こたえ：	(05) 4÷8 こたえ：	(06) 3÷5 こたえ：

＿＿＿＿分＿＿＿＿秒

Copyright © Alpha.Inc All Rights Reserved.

割り切れるまで割ろう_2桁(20まで)÷1桁_問題

名前：＿＿＿＿＿＿＿＿＿＿＿＿＿＿＿＿.

割り切れるまで計算してください

(01) 10÷4 こたえ：	(02) 5÷8 こたえ：	(03) 16÷5 こたえ：
(04) 1÷8 こたえ：	(05) 1÷2 こたえ：	(06) 4÷5 こたえ：

＿＿＿＿＿分＿＿＿＿＿秒

Copyright © Alpha.Inc All Rights Reserved.

割り切れるまで割ろう_2桁(20まで)÷1桁_問題

名前：＿＿＿＿＿＿＿＿＿＿＿＿＿＿＿＿＿＿＿＿.

割り切れるまで計算してください

(01) 19÷8 こたえ：	(02) 13÷4 こたえ：	(03) 6÷4 こたえ：
(04) 1÷2 こたえ：	(05) 5÷4 こたえ：	(06) 20÷8 こたえ：

＿＿＿＿＿分＿＿＿＿＿秒

Copyright © Alpha.Inc All Rights Reserved.

割り切れるまで割ろう_2桁(20まで)÷1桁_問題

名前：＿＿＿＿＿＿＿＿＿＿＿＿＿＿＿＿.

割り切れるまで計算してください

(01) 15÷4 こたえ：	(02) 9÷6 こたえ：	(03) 4÷8 こたえ：
(04) 1÷5 こたえ：	(05) 9÷2 こたえ：	(06) 6÷5 こたえ：

＿＿＿＿分＿＿＿＿秒

Copyright © Alpha.Inc All Rights Reserved.

割り切れるまで割ろう_2桁(20まで)÷1桁_問題

名前：＿＿＿＿＿＿＿＿＿＿＿＿＿＿＿＿.

割り切れるまで計算してください

(01) 13÷2 こたえ：	(02) 11÷8 こたえ：	(03) 18÷4 こたえ：
(04) 10÷4 こたえ：	(05) 9÷4 こたえ：	(06) 14÷5 こたえ：

＿＿＿＿＿分＿＿＿＿＿秒

Copyright © Alpha.Inc All Rights Reserved.

割り切れるまで割ろう_2桁(20まで)÷1桁_問題

名前：＿＿＿＿＿＿＿＿＿＿＿＿＿＿＿＿.

割り切れるまで計算してください

(01) 1÷8 こたえ：	(02) 7÷4 こたえ：	(03) 18÷5 こたえ：
(04) 15÷2 こたえ：	(05) 9÷8 こたえ：	(06) 3÷6 こたえ：

＿＿＿＿分＿＿＿＿秒

Copyright © Alpha.Inc All Rights Reserved.