割り切れるまで割ろう_1桁÷1桁(横)_問題

名前：＿＿＿＿＿＿＿＿＿＿＿＿＿＿＿＿.

割り切れるまで計算してください

| (01) 9÷6 | (02) 4÷8 | (03) 2÷4 | (04) 9÷8 |
|---|---|---|---|
| こたえ： | こたえ： | こたえ： | こたえ： |

＿＿＿＿分＿＿＿＿秒



Copyright © Alpha.Inc All Rights Reserved.

割り切れるまで割ろう_1桁÷1桁(横)_問題

名前：＿＿＿＿＿＿＿＿＿＿＿＿＿＿＿＿.

割り切れるまで計算してください

| (01) 9÷2 | (02) 3÷4 | (03) 6÷8 | (04) 1÷8 |
|---|---|---|---|
| こたえ： | こたえ： | こたえ： | こたえ： |

＿＿＿＿分＿＿＿＿秒



Copyright © Alpha.Inc All Rights Reserved.

割り切れるまで割ろう_1桁÷1桁(横)_問題

名前：＿＿＿＿＿＿＿＿＿＿＿＿＿＿＿＿.

割り切れるまで計算してください

| (01) 5÷8 | (02) 9÷5 | (03) 9÷2 | (04) 5÷2 |
|---|---|---|---|
| こたえ： | こたえ： | こたえ： | こたえ： |

＿＿＿＿分＿＿＿＿秒



Copyright © Alpha.Inc All Rights Reserved.

割り切れるまで割ろう_1桁÷1桁(横)_問題

名前：＿＿＿＿＿＿＿＿＿＿＿＿＿＿＿＿.

割り切れるまで計算してください

| (01) 5÷8 | (02) 9÷2 | (03) 9÷5 | (04) 2÷4 |
|---|---|---|---|
| こたえ： | こたえ： | こたえ： | こたえ： |

＿＿＿＿分＿＿＿＿秒



Copyright © Alpha.Inc All Rights Reserved.

割り切れるまで割ろう_1桁÷1桁(横)_問題

名前：＿＿＿＿＿＿＿＿＿＿＿＿＿＿＿＿.

割り切れるまで計算してください

| (01) 3÷8 | (02) 6÷4 | (03) 6÷5 | (04) 1÷2 |
|---|---|---|---|
| こたえ： | こたえ： | こたえ： | こたえ： |

＿＿＿＿分＿＿＿＿秒



Copyright © Alpha.Inc All Rights Reserved.

割り切れるまで割ろう_1桁÷1桁(横)_問題

名前：＿＿＿＿＿＿＿＿＿＿＿＿＿＿＿＿.

割り切れるまで計算してください

| (01) 9÷4 | (02) 5÷2 | (03) 2÷8 | (04) 8÷5 |
|---|---|---|---|
| こたえ： | こたえ： | こたえ： | こたえ： |

＿＿＿＿分＿＿＿＿秒



Copyright © Alpha.Inc All Rights Reserved.

割り切れるまで割ろう_1桁÷1桁(横)_問題

名前：＿＿＿＿＿＿＿＿＿＿＿＿＿＿＿＿.

割り切れるまで計算してください

| (01) 7÷2 | (02) 4÷5 | (03) 9÷5 | (04) 2÷5 |
|---|---|---|---|
| こたえ： | こたえ： | こたえ： | こたえ： |

＿＿＿＿分＿＿＿＿秒



Copyright © Alpha.Inc All Rights Reserved.

割り切れるまで割ろう_1桁÷1桁(横)_問題

名前：＿＿＿＿＿＿＿＿＿＿＿＿＿＿＿＿.

割り切れるまで計算してください

| (01) 1÷8 | (02) 1÷2 | (03) 3÷6 | (04) 2÷8 |
|---|---|---|---|
| こたえ： | こたえ： | こたえ： | こたえ： |

＿＿＿＿分＿＿＿＿秒



Copyright © Alpha.Inc All Rights Reserved.

割り切れるまで割ろう_1桁÷1桁(横)_問題

名前：＿＿＿＿＿＿＿＿＿＿＿＿＿＿＿＿.

割り切れるまで計算してください

| (01) 6÷4 | (02) 9÷6 | (03) 1÷8 | (04) 1÷5 |
|---|---|---|---|
| こたえ： | こたえ： | こたえ： | こたえ： |

＿＿＿＿分＿＿＿＿秒



Copyright © Alpha.Inc All Rights Reserved.

割り切れるまで割ろう_1桁÷1桁(横)_問題

名前：＿＿＿＿＿＿＿＿＿＿＿＿＿＿＿＿.

割り切れるまで計算してください

| (01) 9÷4 | (02) 4÷8 | (03) 1÷5 | (04) 5÷4 |
|---|---|---|---|
| こたえ： | こたえ： | こたえ： | こたえ： |

＿＿＿＿分＿＿＿＿秒



Copyright © Alpha.Inc All Rights Reserved.

割り切れるまで割ろう_1桁÷1桁(横)_問題

名前：＿＿＿＿＿＿＿＿＿＿＿＿＿＿＿＿.

割り切れるまで計算してください

| (01) 7÷2 | (02) 7÷4 | (03) 3÷5 | (04) 1÷2 |
|---|---|---|---|
| こたえ： | こたえ： | こたえ： | こたえ： |

＿＿＿＿分＿＿＿＿秒



Copyright © Alpha.Inc All Rights Reserved.

割り切れるまで割ろう_1桁÷1桁(横)_問題

名前：＿＿＿＿＿＿＿＿＿＿＿＿＿＿＿＿.

割り切れるまで計算してください

| (01) 9÷5 | (02) 1÷4 | (03) 6÷4 | (04) 7÷2 |
|---|---|---|---|
| こたえ： | こたえ： | こたえ： | こたえ： |

＿＿＿＿分＿＿＿＿秒



Copyright © Alpha.Inc All Rights Reserved.

割り切れるまで割ろう_1桁÷1桁(横)_問題

名前：＿＿＿＿＿＿＿＿＿＿＿＿＿＿＿＿.

割り切れるまで計算してください

| (01) 4÷8 | (02) 5÷8 | (03) 1÷8 | (04) 6÷5 |
|---|---|---|---|
| こたえ： | こたえ： | こたえ： | こたえ： |

＿＿＿＿分＿＿＿＿秒



Copyright © Alpha.Inc All Rights Reserved.

割り切れるまで割ろう_1桁÷1桁(横)_問題

名前：＿＿＿＿＿＿＿＿＿＿＿＿＿＿＿＿.

割り切れるまで計算してください

| (01) 5÷2 | (02) 3÷2 | (03) 4÷8 | (04) 3÷4 |
|---|---|---|---|
| こたえ： | こたえ： | こたえ： | こたえ： |

＿＿＿＿分＿＿＿＿秒



Copyright © Alpha.Inc All Rights Reserved.

割り切れるまで割ろう_1桁÷1桁(横)_問題

名前：＿＿＿＿＿＿＿＿＿＿＿＿＿＿＿＿.

割り切れるまで計算してください

| (01) 7÷8 | (02) 9÷8 | (03) 6÷5 | (04) 3÷4 |
|---|---|---|---|
| こたえ： | こたえ： | こたえ： | こたえ： |

＿＿＿＿分＿＿＿＿秒



Copyright © Alpha.Inc All Rights Reserved.

割り切れるまで割ろう_1桁÷1桁(横)_問題

名前：＿＿＿＿＿＿＿＿＿＿＿＿＿＿＿＿.

割り切れるまで計算してください

| (01) 5÷4 | (02) 4÷5 | (03) 8÷5 | (04) 6÷4 |
|---|---|---|---|
| こたえ： | こたえ： | こたえ： | こたえ： |

＿＿＿＿分＿＿＿＿秒



Copyright © Alpha.Inc All Rights Reserved.

割り切れるまで割ろう_1桁÷1桁(横)_問題

名前：＿＿＿＿＿＿＿＿＿＿＿＿＿＿＿＿.

割り切れるまで計算してください

| (01) 1÷2 | (02) 9÷8 | (03) 9÷4 | (04) 6÷4 |
|---|---|---|---|
| こたえ： | こたえ： | こたえ： | こたえ： |

＿＿＿＿分＿＿＿＿秒



Copyright © Alpha.Inc All Rights Reserved.

割り切れるまで割ろう_1桁÷1桁(横)_問題

名前：＿＿＿＿＿＿＿＿＿＿＿＿＿＿＿＿.

割り切れるまで計算してください

| (01) 6÷4 | (02) 2÷8 | (03) 7÷8 | (04) 9÷2 |
|---|---|---|---|
| こたえ： | こたえ： | こたえ： | こたえ： |

＿＿＿＿分＿＿＿＿秒



Copyright © Alpha.Inc All Rights Reserved.

割り切れるまで割ろう_1桁÷1桁(横)_問題

名前：＿＿＿＿＿＿＿＿＿＿＿＿＿＿＿＿.

割り切れるまで計算してください

| (01) 9÷8 | (02) 6÷8 | (03) 5÷8 | (04) 6÷4 |
|---|---|---|---|
| こたえ： | こたえ： | こたえ： | こたえ： |

＿＿＿＿分＿＿＿＿秒



Copyright © Alpha.Inc All Rights Reserved.

割り切れるまで割ろう_1桁÷1桁(横)_問題

名前：＿＿＿＿＿＿＿＿＿＿＿＿＿＿＿＿.

割り切れるまで計算してください

| (01) 2÷5 | (02) 1÷4 | (03) 3÷8 | (04) 6÷4 |
|---|---|---|---|
| こたえ： | こたえ： | こたえ： | こたえ： |

＿＿＿＿分＿＿＿＿秒



Copyright © Alpha.Inc All Rights Reserved.

割り切れるまで割ろう_1桁÷1桁(横)_問題

名前：＿＿＿＿＿＿＿＿＿＿＿＿＿＿＿＿.

割り切れるまで計算してください

| (01) 9÷5 | (02) 5÷2 | (03) 6÷5 | (04) 2÷5 |
|---|---|---|---|
| こたえ： | こたえ： | こたえ： | こたえ： |

＿＿＿＿分＿＿＿＿秒



Copyright © Alpha.Inc All Rights Reserved.

割り切れるまで割ろう_1桁÷1桁(横)_問題

名前：＿＿＿＿＿＿＿＿＿＿＿＿＿＿＿＿.

割り切れるまで計算してください

| (01) 7÷4 | (02) 2÷5 | (03) 7÷8 | (04) 2÷8 |
|---|---|---|---|
| こたえ： | こたえ： | こたえ： | こたえ： |

＿＿＿＿分＿＿＿＿秒



Copyright © Alpha.Inc All Rights Reserved.

割り切れるまで割ろう_1桁÷1桁(横)_問題

名前：＿＿＿＿＿＿＿＿＿＿＿＿＿＿＿＿.

割り切れるまで計算してください

| (01) 7÷8 | (02) 2÷5 | (03) 7÷5 | (04) 6÷4 |
|---|---|---|---|
| こたえ： | こたえ： | こたえ： | こたえ： |

＿＿＿＿分＿＿＿＿秒



Copyright © Alpha.Inc All Rights Reserved.

割り切れるまで割ろう_1桁÷1桁(横)_問題

名前：＿＿＿＿＿＿＿＿＿＿＿＿＿＿＿＿.

割り切れるまで計算してください

| (01) 3÷8 | (02) 6÷8 | (03) 3÷2 | (04) 7÷8 |
|---|---|---|---|
| こたえ： | こたえ： | こたえ： | こたえ： |

＿＿＿＿分＿＿＿＿秒



Copyright © Alpha.Inc All Rights Reserved.

割り切れるまで割ろう_1桁÷1桁(横)_問題

名前：＿＿＿＿＿＿＿＿＿＿＿＿＿＿＿＿.

割り切れるまで計算してください

| (01) 1÷8 | (02) 5÷8 | (03) 3÷8 | (04) 1÷2 |
|---|---|---|---|
| こたえ： | こたえ： | こたえ： | こたえ： |

＿＿＿＿分＿＿＿＿秒



Copyright © Alpha.Inc All Rights Reserved.

割り切れるまで割ろう_1桁÷1桁(横)_問題

名前：＿＿＿＿＿＿＿＿＿＿＿＿＿＿＿＿.

割り切れるまで計算してください

| (01) 7÷5 | (02) 4÷8 | (03) 1÷5 | (04) 5÷2 |
|---|---|---|---|
| こたえ： | こたえ： | こたえ： | こたえ： |

＿＿＿＿分＿＿＿＿秒



Copyright © Alpha.Inc All Rights Reserved.

割り切れるまで割ろう_1桁÷1桁(横)_問題

名前：＿＿＿＿＿＿＿＿＿＿＿＿＿＿＿＿.

割り切れるまで計算してください

| (01) 4÷8 | (02) 3÷2 | (03) 7÷8 | (04) 2÷8 |
|---|---|---|---|
| こたえ： | こたえ： | こたえ： | こたえ： |

＿＿＿＿分＿＿＿＿秒



Copyright © Alpha.Inc All Rights Reserved.

割り切れるまで割ろう_1桁÷1桁(横)_問題

名前：＿＿＿＿＿＿＿＿＿＿＿＿＿＿＿＿.

割り切れるまで計算してください

| (01) 2÷4 | (02) 1÷5 | (03) 5÷4 | (04) 5÷8 |
|---|---|---|---|
| こたえ： | こたえ： | こたえ： | こたえ： |

＿＿＿＿分＿＿＿＿秒



Copyright © Alpha.Inc All Rights Reserved.

割り切れるまで割ろう_1桁÷1桁(横)_問題

名前：＿＿＿＿＿＿＿＿＿＿＿＿＿＿＿＿.

割り切れるまで計算してください

| (01) 6÷8 | (02) 7÷8 | (03) 1÷8 | (04) 5÷8 |
|---|---|---|---|
| こたえ： | こたえ： | こたえ： | こたえ： |

＿＿＿＿分＿＿＿＿秒



Copyright © Alpha.Inc All Rights Reserved.

割り切れるまで割ろう_1桁÷1桁(横)_問題

名前：＿＿＿＿＿＿＿＿＿＿＿＿＿＿＿＿.

割り切れるまで計算してください

| (01) 1÷8 | (02) 4÷8 | (03) 7÷5 | (04) 5÷8 |
|---|---|---|---|
| こたえ： | こたえ： | こたえ： | こたえ： |

＿＿＿＿分＿＿＿＿秒



Copyright © Alpha.Inc All Rights Reserved.

割り切れるまで割ろう_1桁÷1桁(横)_問題

名前：＿＿＿＿＿＿＿＿＿＿＿＿＿＿＿＿.

割り切れるまで計算してください

| (01) 6÷4 | (02) 7÷5 | (03) 5÷8 | (04) 9÷8 |
|---|---|---|---|
| こたえ： | こたえ： | こたえ： | こたえ： |

＿＿＿＿分＿＿＿＿秒



Copyright © Alpha.Inc All Rights Reserved.

割り切れるまで割ろう_1桁÷1桁(横)_問題

名前：＿＿＿＿＿＿＿＿＿＿＿＿＿＿＿＿.

割り切れるまで計算してください

| (01) 9÷6 | (02) 4÷8 | (03) 2÷8 | (04) 1÷5 |
|---|---|---|---|
| こたえ： | こたえ： | こたえ： | こたえ： |

＿＿＿＿分＿＿＿＿秒



Copyright © Alpha.Inc All Rights Reserved.

割り切れるまで割ろう_1桁÷1桁(横)_問題

名前：＿＿＿＿＿＿＿＿＿＿＿＿＿＿＿＿.

割り切れるまで計算してください

| (01) 3÷5 | (02) 1÷5 | (03) 1÷8 | (04) 6÷4 |
|---|---|---|---|
| こたえ： | こたえ： | こたえ： | こたえ： |

＿＿＿＿分＿＿＿＿秒



Copyright © Alpha.Inc All Rights Reserved.

割り切れるまで割ろう_1桁÷1桁(横)_問題

名前：＿＿＿＿＿＿＿＿＿＿＿＿＿＿＿＿.

割り切れるまで計算してください

| (01) 5÷4 | (02) 9÷8 | (03) 4÷8 | (04) 9÷2 |
|---|---|---|---|
| こたえ： | こたえ： | こたえ： | こたえ： |

＿＿＿＿分＿＿＿＿秒



Copyright © Alpha.Inc All Rights Reserved.

割り切れるまで割ろう_1桁÷1桁(横)_問題

名前：＿＿＿＿＿＿＿＿＿＿＿＿＿＿＿＿.

割り切れるまで計算してください

| (01) 8÷5 | (02) 4÷8 | (03) 9÷6 | (04) 6÷5 |
|---|---|---|---|
| こたえ： | こたえ： | こたえ： | こたえ： |

＿＿＿＿分＿＿＿＿秒



Copyright © Alpha.Inc All Rights Reserved.

割り切れるまで割ろう_1桁÷1桁(横)_問題

名前：＿＿＿＿＿＿＿＿＿＿＿＿＿＿＿＿.

割り切れるまで計算してください

| (01) 9÷6 | (02) 5÷8 | (03) 6÷8 | (04) 9÷2 |
|---|---|---|---|
| こたえ： | こたえ： | こたえ： | こたえ： |

＿＿＿＿分＿＿＿＿秒



Copyright © Alpha.Inc All Rights Reserved.

割り切れるまで割ろう_1桁÷1桁(横)_問題

名前：＿＿＿＿＿＿＿＿＿＿＿＿＿＿＿＿.

割り切れるまで計算してください

| (01) 9÷5 | (02) 7÷2 | (03) 3÷5 | (04) 3÷4 |
|---|---|---|---|
| こたえ： | こたえ： | こたえ： | こたえ： |

＿＿＿＿分＿＿＿＿秒



Copyright © Alpha.Inc All Rights Reserved.

割り切れるまで割ろう_1桁÷1桁(横)_問題

名前：＿＿＿＿＿＿＿＿＿＿＿＿＿＿＿＿.

割り切れるまで計算してください

| (01) 5÷2 | (02) 9÷2 | (03) 7÷2 | (04) 2÷5 |
|---|---|---|---|
| こたえ： | こたえ： | こたえ： | こたえ： |

＿＿＿＿分＿＿＿＿秒



Copyright © Alpha.Inc All Rights Reserved.

割り切れるまで割ろう_1桁÷1桁(横)_問題

名前：＿＿＿＿＿＿＿＿＿＿＿＿＿＿＿＿.

割り切れるまで計算してください

| (01) 6÷5 | (02) 7÷2 | (03) 2÷5 | (04) 5÷4 |
|---|---|---|---|
| こたえ： | こたえ： | こたえ： | こたえ： |

＿＿＿＿分＿＿＿＿秒



Copyright © Alpha.Inc All Rights Reserved.

割り切れるまで割ろう_1桁÷1桁(横)_問題

名前：＿＿＿＿＿＿＿＿＿＿＿＿＿＿＿＿.

割り切れるまで計算してください

| (01) 7÷2 | (02) 9÷8 | (03) 3÷5 | (04) 4÷8 |
|---|---|---|---|
| こたえ： | こたえ： | こたえ： | こたえ： |

＿＿＿＿分＿＿＿＿秒



Copyright © Alpha.Inc All Rights Reserved.

割り切れるまで割ろう_1桁÷1桁(横)_問題

名前：＿＿＿＿＿＿＿＿＿＿＿＿＿＿＿＿.

割り切れるまで計算してください

| (01) 3÷4 | (02) 3÷2 | (03) 4÷5 | (04) 5÷8 |
|---|---|---|---|
| こたえ： | こたえ： | こたえ： | こたえ： |

＿＿＿＿分＿＿＿＿秒



Copyright © Alpha.Inc All Rights Reserved.

割り切れるまで割ろう_1桁÷1桁(横)_問題

名前：＿＿＿＿＿＿＿＿＿＿＿＿＿＿＿＿.

割り切れるまで計算してください

| (01) 2÷5 | (02) 7÷5 | (03) 1÷2 | (04) 3÷5 |
|---|---|---|---|
| こたえ： | こたえ： | こたえ： | こたえ： |

＿＿＿＿分＿＿＿＿秒



Copyright © Alpha.Inc All Rights Reserved.

割り切れるまで割ろう_1桁÷1桁(横)_問題

名前：＿＿＿＿＿＿＿＿＿＿＿＿＿＿＿＿.

割り切れるまで計算してください

| (01) 9÷2 | (02) 5÷8 | (03) 9÷5 | (04) 6÷5 |
|---|---|---|---|
| こたえ： | こたえ： | こたえ： | こたえ： |

＿＿＿＿分＿＿＿＿秒



Copyright © Alpha.Inc All Rights Reserved.

割り切れるまで割ろう_1桁÷1桁(横)_問題

名前：＿＿＿＿＿＿＿＿＿＿＿＿＿＿＿＿.

割り切れるまで計算してください

| (01) 1÷2 | (02) 1÷5 | (03) 4÷8 | (04) 4÷5 |
|---|---|---|---|
| こたえ： | こたえ： | こたえ： | こたえ： |

＿＿＿＿分＿＿＿＿秒



Copyright © Alpha.Inc All Rights Reserved.

割り切れるまで割ろう_1桁÷1桁(横)_問題

名前：＿＿＿＿＿＿＿＿＿＿＿＿＿＿＿＿.

割り切れるまで計算してください

| (01) 3÷5 | (02) 2÷5 | (03) 3÷4 | (04) 9÷5 |
|---|---|---|---|
| こたえ： | こたえ： | こたえ： | こたえ： |

＿＿＿＿分＿＿＿＿秒



Copyright © Alpha.Inc All Rights Reserved.

割り切れるまで割ろう_1桁÷1桁(横)_問題

名前：＿＿＿＿＿＿＿＿＿＿＿＿＿＿＿＿.

割り切れるまで計算してください

| (01) 3÷4 | (02) 7÷5 | (03) 6÷4 | (04) 2÷4 |
|---|---|---|---|
| こたえ： | こたえ： | こたえ： | こたえ： |

＿＿＿＿分＿＿＿＿秒



Copyright © Alpha.Inc All Rights Reserved.

割り切れるまで割ろう_1桁÷1桁(横)_問題

名前：＿＿＿＿＿＿＿＿＿＿＿＿＿＿＿＿.

割り切れるまで計算してください

| (01) 6÷5 | (02) 4÷8 | (03) 9÷6 | (04) 4÷5 |
|---|---|---|---|
| こたえ： | こたえ： | こたえ： | こたえ： |

＿＿＿＿分＿＿＿＿秒



Copyright © Alpha.Inc All Rights Reserved.

割り切れるまで割ろう_1桁÷1桁(横)_問題

名前：＿＿＿＿＿＿＿＿＿＿＿＿＿＿＿＿.

割り切れるまで計算してください

| (01) 1÷2 | (02) 7÷2 | (03) 9÷6 | (04) 7÷8 |
|---|---|---|---|
| こたえ： | こたえ： | こたえ： | こたえ： |

＿＿＿＿分＿＿＿＿秒



Copyright © Alpha.Inc All Rights Reserved.

割り切れるまで割ろう_1桁÷1桁(横)_問題

名前：＿＿＿＿＿＿＿＿＿＿＿＿＿＿＿＿.

割り切れるまで計算してください

| (01) 4÷5 | (02) 3÷8 | (03) 5÷8 | (04) 7÷2 |
|---|---|---|---|
| こたえ： | こたえ： | こたえ： | こたえ： |

＿＿＿＿分＿＿＿＿秒



Copyright © Alpha.Inc All Rights Reserved.

割り切れるまで割ろう_1桁÷1桁(横)_問題

名前：＿＿＿＿＿＿＿＿＿＿＿＿＿＿＿＿.

割り切れるまで計算してください

| (01) 9÷5 | (02) 9÷6 | (03) 1÷8 | (04) 7÷5 |
|---|---|---|---|
| こたえ： | こたえ： | こたえ： | こたえ： |

＿＿＿＿分＿＿＿＿秒



Copyright © Alpha.Inc All Rights Reserved.

割り切れるまで割ろう_1桁÷1桁(横)_問題

名前：＿＿＿＿＿＿＿＿＿＿＿＿＿＿＿＿.

割り切れるまで計算してください

| (01) 7÷8 | (02) 6÷5 | (03) 2÷4 | (04) 8÷5 |
|---|---|---|---|
| こたえ： | こたえ： | こたえ： | こたえ： |

＿＿＿＿分＿＿＿＿秒



Copyright © Alpha.Inc All Rights Reserved.

割り切れるまで割ろう_1桁÷1桁(横)_問題

名前：＿＿＿＿＿＿＿＿＿＿＿＿＿＿＿＿.

割り切れるまで計算してください

| (01) 5÷8 | (02) 1÷4 | (03) 9÷4 | (04) 9÷2 |
|---|---|---|---|
| こたえ： | こたえ： | こたえ： | こたえ： |

＿＿＿＿分＿＿＿＿秒



Copyright © Alpha.Inc All Rights Reserved.

割り切れるまで割ろう_1桁÷1桁(横)_問題

名前：＿＿＿＿＿＿＿＿＿＿＿＿＿＿＿＿.

割り切れるまで計算してください

| (01) 6÷5 | (02) 9÷4 | (03) 7÷2 | (04) 9÷6 |
|---|---|---|---|
| こたえ： | こたえ： | こたえ： | こたえ： |

＿＿＿＿分＿＿＿＿秒



Copyright © Alpha.Inc All Rights Reserved.

割り切れるまで割ろう_1桁÷1桁(横)_問題

名前：＿＿＿＿＿＿＿＿＿＿＿＿＿＿＿＿.

割り切れるまで計算してください

| (01) 6÷4 | (02) 5÷2 | (03) 5÷8 | (04) 1÷5 |
|---|---|---|---|
| こたえ： | こたえ： | こたえ： | こたえ： |

＿＿＿＿分＿＿＿＿秒



Copyright © Alpha.Inc All Rights Reserved.

割り切れるまで割ろう_1桁÷1桁(横)_問題

名前：＿＿＿＿＿＿＿＿＿＿＿＿＿＿＿＿.

割り切れるまで計算してください

| (01) 4÷8 | (02) 3÷8 | (03) 7÷2 | (04) 8÷5 |
|---|---|---|---|
| こたえ： | こたえ： | こたえ： | こたえ： |

＿＿＿＿分＿＿＿＿秒



Copyright © Alpha.Inc All Rights Reserved.

割り切れるまで割ろう_1桁÷1桁(横)_問題

名前：＿＿＿＿＿＿＿＿＿＿＿＿＿＿＿＿.

割り切れるまで計算してください

| (01) 1÷2 | (02) 6÷5 | (03) 6÷8 | (04) 9÷2 |
|---|---|---|---|
| こたえ： | こたえ： | こたえ： | こたえ： |

＿＿＿＿分＿＿＿＿秒



Copyright © Alpha.Inc All Rights Reserved.

割り切れるまで割ろう_1桁÷1桁(横)_問題

名前：＿＿＿＿＿＿＿＿＿＿＿＿＿＿＿＿.

割り切れるまで計算してください

| (01) 3÷2 | (02) 9÷5 | (03) 4÷5 | (04) 3÷4 |
|---|---|---|---|
| こたえ： | こたえ： | こたえ： | こたえ： |

＿＿＿＿分＿＿＿＿秒



Copyright © Alpha.Inc All Rights Reserved.

割り切れるまで割ろう_1桁÷1桁(横)_問題

名前：＿＿＿＿＿＿＿＿＿＿＿＿＿＿＿＿.

割り切れるまで計算してください

| (01) 7÷2 | (02) 1÷8 | (03) 2÷8 | (04) 6÷5 |
|---|---|---|---|
| こたえ： | こたえ： | こたえ： | こたえ： |

＿＿＿＿分＿＿＿＿秒



Copyright © Alpha.Inc All Rights Reserved.

割り切れるまで割ろう_1桁÷1桁(横)_問題

名前：＿＿＿＿＿＿＿＿＿＿＿＿＿＿＿＿.

割り切れるまで計算してください

| (01) 1÷5 | (02) 5÷2 | (03) 9÷5 | (04) 9÷8 |
|---|---|---|---|
| こたえ： | こたえ： | こたえ： | こたえ： |

＿＿＿＿分＿＿＿＿秒



Copyright © Alpha.Inc All Rights Reserved.

割り切れるまで割ろう_1桁÷1桁(横)_問題

名前：＿＿＿＿＿＿＿＿＿＿＿＿＿＿＿＿.

割り切れるまで計算してください

| (01) 4÷8 | (02) 1÷5 | (03) 7÷8 | (04) 6÷4 |
|---|---|---|---|
| こたえ： | こたえ： | こたえ： | こたえ： |

＿＿＿＿分＿＿＿＿秒



Copyright © Alpha.Inc All Rights Reserved.

割り切れるまで割ろう_1桁÷1桁(横)_問題

名前：＿＿＿＿＿＿＿＿＿＿＿＿＿＿＿＿.

割り切れるまで計算してください

| (01) 6÷4 | (02) 5÷4 | (03) 7÷4 | (04) 4÷8 |
|---|---|---|---|
| こたえ： | こたえ： | こたえ： | こたえ： |

＿＿＿＿分＿＿＿＿秒



Copyright © Alpha.Inc All Rights Reserved.

割り切れるまで割ろう_1桁÷1桁(横)_問題

名前：＿＿＿＿＿＿＿＿＿＿＿＿＿＿＿＿.

割り切れるまで計算してください

| (01) 5÷8 | (02) 6÷4 | (03) 8÷5 | (04) 9÷5 |
|---|---|---|---|
| こたえ： | こたえ： | こたえ： | こたえ： |

＿＿＿＿分＿＿＿＿秒



Copyright © Alpha.Inc All Rights Reserved.

割り切れるまで割ろう_1桁÷1桁(横)_問題

名前：＿＿＿＿＿＿＿＿＿＿＿＿＿＿＿＿.

割り切れるまで計算してください

| (01) 9÷2 | (02) 6÷8 | (03) 9÷4 | (04) 1÷4 |
|---|---|---|---|
| こたえ： | こたえ： | こたえ： | こたえ： |

＿＿＿＿分＿＿＿＿秒



Copyright © Alpha.Inc All Rights Reserved.

割り切れるまで割ろう_1桁÷1桁(横)_問題

名前：＿＿＿＿＿＿＿＿＿＿＿＿＿＿＿＿.

割り切れるまで計算してください

| (01) 2÷8 | (02) 6÷8 | (03) 3÷2 | (04) 1÷8 |
|---|---|---|---|
| こたえ： | こたえ： | こたえ： | こたえ： |

＿＿＿＿分＿＿＿＿秒



Copyright © Alpha.Inc All Rights Reserved.

割り切れるまで割ろう_1桁÷1桁(横)_問題

名前：＿＿＿＿＿＿＿＿＿＿＿＿＿＿＿＿.

割り切れるまで計算してください

| (01) 7÷8 | (02) 2÷4 | (03) 4÷5 | (04) 6÷8 |
|---|---|---|---|
| こたえ： | こたえ： | こたえ： | こたえ： |

＿＿＿＿分＿＿＿＿秒



Copyright © Alpha.Inc All Rights Reserved.

割り切れるまで割ろう_1桁÷1桁(横)_問題

名前：＿＿＿＿＿＿＿＿＿＿＿＿＿＿＿＿.

割り切れるまで計算してください

| (01) 1÷2 | (02) 7÷2 | (03) 3÷6 | (04) 9÷6 |
|---|---|---|---|
| こたえ： | こたえ： | こたえ： | こたえ： |

＿＿＿＿分＿＿＿＿秒



Copyright © Alpha.Inc All Rights Reserved.

割り切れるまで割ろう_1桁÷1桁(横)_問題

名前：＿＿＿＿＿＿＿＿＿＿＿＿＿＿＿＿.

割り切れるまで計算してください

| (01) 2÷8 | (02) 9÷6 | (03) 7÷2 | (04) 7÷4 |
|---|---|---|---|
| こたえ： | こたえ： | こたえ： | こたえ： |

＿＿＿＿分＿＿＿＿秒



Copyright © Alpha.Inc All Rights Reserved.

割り切れるまで割ろう_1桁÷1桁(横)_問題

名前：＿＿＿＿＿＿＿＿＿＿＿＿＿＿＿＿.

割り切れるまで計算してください

| (01) 1÷2 | (02) 3÷6 | (03) 4÷5 | (04) 3÷4 |
|---|---|---|---|
| こたえ： | こたえ： | こたえ： | こたえ： |

＿＿＿＿分＿＿＿＿秒



Copyright © Alpha.Inc All Rights Reserved.

割り切れるまで割ろう_1桁÷1桁(横)_問題

名前：＿＿＿＿＿＿＿＿＿＿＿＿＿＿＿＿.

割り切れるまで計算してください

| (01) 7÷8 | (02) 3÷8 | (03) 1÷8 | (04) 8÷5 |
|---|---|---|---|
| こたえ： | こたえ： | こたえ： | こたえ： |

＿＿＿＿分＿＿＿＿秒



Copyright © Alpha.Inc All Rights Reserved.

割り切れるまで割ろう_1桁÷1桁(横)_問題

名前：＿＿＿＿＿＿＿＿＿＿＿＿＿＿＿＿.

割り切れるまで計算してください

| (01) 4÷5 | (02) 7÷2 | (03) 4÷8 | (04) 7÷4 |
|---|---|---|---|
| こたえ： | こたえ： | こたえ： | こたえ： |

＿＿＿＿分＿＿＿＿秒



Copyright © Alpha.Inc All Rights Reserved.

割り切れるまで割ろう_1桁÷1桁(横)_問題

名前：＿＿＿＿＿＿＿＿＿＿＿＿＿＿＿＿.

割り切れるまで計算してください

| (01) 5÷8 | (02) 1÷2 | (03) 3÷8 | (04) 9÷4 |
|---|---|---|---|
| こたえ： | こたえ： | こたえ： | こたえ： |

＿＿＿＿分＿＿＿＿秒



Copyright © Alpha.Inc All Rights Reserved.

割り切れるまで割ろう_1桁÷1桁(横)_問題

名前：＿＿＿＿＿＿＿＿＿＿＿＿＿＿＿＿.

割り切れるまで計算してください

| (01) 7÷2 | (02) 3÷5 | (03) 7÷8 | (04) 9÷4 |
|---|---|---|---|
| こたえ： | こたえ： | こたえ： | こたえ： |

＿＿＿＿分＿＿＿＿秒



Copyright © Alpha.Inc All Rights Reserved.

割り切れるまで割ろう_1桁÷1桁(横)_問題

名前：＿＿＿＿＿＿＿＿＿＿＿＿＿＿＿＿.

割り切れるまで計算してください

| (01) 3÷4 | (02) 7÷2 | (03) 9÷4 | (04) 1÷4 |
|---|---|---|---|
| こたえ： | こたえ： | こたえ： | こたえ： |

＿＿＿＿分＿＿＿＿秒



Copyright © Alpha.Inc All Rights Reserved.

割り切れるまで割ろう_1桁÷1桁(横)_問題

名前：＿＿＿＿＿＿＿＿＿＿＿＿＿＿＿＿.

割り切れるまで計算してください

| (01) 6÷8 | (02) 3÷8 | (03) 1÷5 | (04) 1÷8 |
|---|---|---|---|
| こたえ： | こたえ： | こたえ： | こたえ： |

＿＿＿＿分＿＿＿＿秒



Copyright © Alpha.Inc All Rights Reserved.

割り切れるまで割ろう_1桁÷1桁(横)_問題

名前：＿＿＿＿＿＿＿＿＿＿＿＿＿＿＿＿.

割り切れるまで計算してください

| (01) 7÷4 | (02) 7÷5 | (03) 7÷8 | (04) 1÷8 |
|---|---|---|---|
| こたえ： | こたえ： | こたえ： | こたえ： |

＿＿＿＿分＿＿＿＿秒



Copyright © Alpha.Inc All Rights Reserved.

割り切れるまで割ろう_1桁÷1桁(横)_問題

名前：＿＿＿＿＿＿＿＿＿＿＿＿＿＿＿＿.

割り切れるまで計算してください

| (01) 8÷5 | (02) 2÷5 | (03) 6÷4 | (04) 1÷5 |
|---|---|---|---|
| こたえ： | こたえ： | こたえ： | こたえ： |

＿＿＿＿分＿＿＿＿秒



Copyright © Alpha.Inc All Rights Reserved.

割り切れるまで割ろう_1桁÷1桁(横)_問題

名前：＿＿＿＿＿＿＿＿＿＿＿＿＿＿＿＿.

割り切れるまで計算してください

| (01) 1÷8 | (02) 3÷8 | (03) 3÷4 | (04) 6÷8 |
|---|---|---|---|
| こたえ： | こたえ： | こたえ： | こたえ： |

＿＿＿＿分＿＿＿＿秒



Copyright © Alpha.Inc All Rights Reserved.

割り切れるまで割ろう_1桁÷1桁(横)_問題

名前：＿＿＿＿＿＿＿＿＿＿＿＿＿＿＿＿.

割り切れるまで計算してください

| (01) 1÷5 | (02) 5÷8 | (03) 3÷8 | (04) 4÷8 |
|---|---|---|---|
| こたえ： | こたえ： | こたえ： | こたえ： |

＿＿＿＿分＿＿＿＿秒



Copyright © Alpha.Inc All Rights Reserved.

割り切れるまで割ろう_1桁÷1桁(横)_問題

名前：＿＿＿＿＿＿＿＿＿＿＿＿＿＿＿＿.

割り切れるまで計算してください

| (01) 8÷5 | (02) 7÷2 | (03) 3÷5 | (04) 4÷8 |
|---|---|---|---|
| こたえ： | こたえ： | こたえ： | こたえ： |

＿＿＿＿分＿＿＿＿秒



Copyright © Alpha.Inc All Rights Reserved.

割り切れるまで割ろう_1桁÷1桁(横)_問題

名前：＿＿＿＿＿＿＿＿＿＿＿＿＿＿＿＿.

割り切れるまで計算してください

| (01) 6÷8 | (02) 2÷4 | (03) 9÷5 | (04) 7÷8 |
|---|---|---|---|
| こたえ： | こたえ： | こたえ： | こたえ： |

＿＿＿＿分＿＿＿＿秒



Copyright © Alpha.Inc All Rights Reserved.

割り切れるまで割ろう_1桁÷1桁(横)_問題

名前：＿＿＿＿＿＿＿＿＿＿＿＿＿＿＿＿.

割り切れるまで計算してください

| (01) 6÷8 | (02) 4÷5 | (03) 9÷2 | (04) 7÷5 |
|---|---|---|---|
| こたえ： | こたえ： | こたえ： | こたえ： |

＿＿＿＿分＿＿＿＿秒



Copyright © Alpha.Inc All Rights Reserved.

割り切れるまで割ろう_1桁÷1桁(横)_問題

名前：＿＿＿＿＿＿＿＿＿＿＿＿＿＿＿＿.

## 割り切れるまで計算してください

| (01) 7÷5 | (02) 1÷2 | (03) 7÷2 | (04) 1÷5 |
|---|---|---|---|
| こたえ： | こたえ： | こたえ： | こたえ： |

＿＿＿＿分＿＿＿＿秒



Copyright © Alpha.Inc All Rights Reserved.

割り切れるまで割ろう_1桁÷1桁(横)_問題

名前：＿＿＿＿＿＿＿＿＿＿＿＿＿＿＿＿.

割り切れるまで計算してください

| (01) 7÷8 | (02) 3÷6 | (03) 6÷4 | (04) 9÷8 |
|---|---|---|---|
| こたえ： | こたえ： | こたえ： | こたえ： |

＿＿＿＿分＿＿＿＿秒



Copyright © Alpha.Inc All Rights Reserved.

割り切れるまで割ろう_1桁÷1桁(横)_問題

名前：＿＿＿＿＿＿＿＿＿＿＿＿＿＿＿＿.

割り切れるまで計算してください

| (01) 7÷2 | (02) 2÷4 | (03) 8÷5 | (04) 5÷8 |
|---|---|---|---|
| こたえ： | こたえ： | こたえ： | こたえ： |

＿＿＿＿分＿＿＿＿秒



Copyright © Alpha.Inc All Rights Reserved.

割り切れるまで割ろう_1桁÷1桁(横)_問題

名前：＿＿＿＿＿＿＿＿＿＿＿＿＿＿＿＿.

割り切れるまで計算してください

| (01) 2÷8 | (02) 4÷8 | (03) 1÷8 | (04) 6÷8 |
|---|---|---|---|
| こたえ： | こたえ： | こたえ： | こたえ： |

＿＿＿＿分＿＿＿＿秒



Copyright © Alpha.Inc All Rights Reserved.

割り切れるまで割ろう_1桁÷1桁(横)_問題

名前：＿＿＿＿＿＿＿＿＿＿＿＿＿＿＿＿.

割り切れるまで計算してください

| (01) 7÷8 | (02) 6÷8 | (03) 7÷4 | (04) 2÷8 |
|---|---|---|---|
| こたえ： | こたえ： | こたえ： | こたえ： |

＿＿＿＿分＿＿＿＿秒



Copyright © Alpha.Inc All Rights Reserved.

割り切れるまで割ろう_1桁÷1桁(横)_問題

名前：＿＿＿＿＿＿＿＿＿＿＿＿＿＿＿＿.

割り切れるまで計算してください

| (01) 6÷8 | (02) 9÷5 | (03) 9÷2 | (04) 2÷8 |
|---|---|---|---|
| こたえ： | こたえ： | こたえ： | こたえ： |

＿＿＿＿分＿＿＿＿秒



Copyright © Alpha.Inc All Rights Reserved.

割り切れるまで割ろう_1桁÷1桁(横)_問題

名前：＿＿＿＿＿＿＿＿＿＿＿＿＿＿＿＿.

割り切れるまで計算してください

| (01) 6÷4 | (02) 2÷5 | (03) 2÷8 | (04) 9÷5 |
|---|---|---|---|
| こたえ： | こたえ： | こたえ： | こたえ： |

＿＿＿＿分＿＿＿＿秒



Copyright © Alpha.Inc All Rights Reserved.

割り切れるまで割ろう_1桁÷1桁(横)_問題

名前：＿＿＿＿＿＿＿＿＿＿＿＿＿＿＿＿.

割り切れるまで計算してください

| (01) 1÷8 | (02) 8÷5 | (03) 7÷8 | (04) 2÷4 |
|---|---|---|---|
| こたえ： | こたえ： | こたえ： | こたえ： |

＿＿＿＿分＿＿＿＿秒



Copyright © Alpha.Inc All Rights Reserved.

割り切れるまで割ろう_1桁÷1桁(横)_問題

名前：＿＿＿＿＿＿＿＿＿＿＿＿＿＿＿＿.

割り切れるまで計算してください

| (01) 7÷4 | (02) 8÷5 | (03) 2÷8 | (04) 7÷8 |
|---|---|---|---|
| こたえ： | こたえ： | こたえ： | こたえ： |

＿＿＿＿分＿＿＿＿秒



Copyright © Alpha.Inc All Rights Reserved.

割り切れるまで割ろう_1桁÷1桁(横)_問題

名前：＿＿＿＿＿＿＿＿＿＿＿＿＿＿＿＿.

割り切れるまで計算してください

| (01) 9÷4 | (02) 3÷2 | (03) 6÷8 | (04) 7÷8 |
|---|---|---|---|
| こたえ： | こたえ： | こたえ： | こたえ： |

＿＿＿＿分＿＿＿＿秒



Copyright © Alpha.Inc All Rights Reserved.

割り切れるまで割ろう_1桁÷1桁(横)_問題

名前：＿＿＿＿＿＿＿＿＿＿＿＿＿＿＿＿.

割り切れるまで計算してください

| (01) 6÷8 | (02) 9÷5 | (03) 7÷5 | (04) 6÷5 |
|---|---|---|---|
| こたえ： | こたえ： | こたえ： | こたえ： |

＿＿＿＿分＿＿＿＿秒



Copyright © Alpha.Inc All Rights Reserved.

割り切れるまで割ろう_1桁÷1桁(横)_問題

名前：＿＿＿＿＿＿＿＿＿＿＿＿＿＿＿＿.

割り切れるまで計算してください

| (01) 6÷4 | (02) 4÷5 | (03) 3÷8 | (04) 6÷8 |
|---|---|---|---|
| こたえ： | こたえ： | こたえ： | こたえ： |

＿＿＿＿分＿＿＿＿秒



Copyright © Alpha.Inc All Rights Reserved.

割り切れるまで割ろう_1桁÷1桁(横)_問題

名前：＿＿＿＿＿＿＿＿＿＿＿＿＿＿＿＿.

割り切れるまで計算してください

| (01) 7÷4 | (02) 8÷5 | (03) 9÷6 | (04) 3÷2 |
|---|---|---|---|
| こたえ： | こたえ： | こたえ： | こたえ： |

＿＿＿＿分＿＿＿＿秒



Copyright © Alpha.Inc All Rights Reserved.

割り切れるまで割ろう_1桁÷1桁(横)_問題

名前：＿＿＿＿＿＿＿＿＿＿＿＿＿＿＿＿.

割り切れるまで計算してください

| (01) 5÷2 | (02) 6÷5 | (03) 4÷8 | (04) 3÷2 |
|---|---|---|---|
| こたえ： | こたえ： | こたえ： | こたえ： |

＿＿＿＿分＿＿＿＿秒



Copyright © Alpha.Inc All Rights Reserved.

割り切れるまで割ろう_1桁÷1桁(横)_問題

名前：＿＿＿＿＿＿＿＿＿＿＿＿＿＿＿＿.

割り切れるまで計算してください

| (01) 1÷8 | (02) 4÷5 | (03) 3÷4 | (04) 5÷8 |
|---|---|---|---|
| こたえ： | こたえ： | こたえ： | こたえ： |

＿＿＿＿分＿＿＿＿秒



Copyright © Alpha.Inc All Rights Reserved.

割り切れるまで割ろう_1桁÷1桁(横)_問題

名前：＿＿＿＿＿＿＿＿＿＿＿＿＿＿＿＿.

割り切れるまで計算してください

| (01) 5÷4 | (02) 9÷2 | (03) 4÷8 | (04) 6÷8 |
|---|---|---|---|
| こたえ： | こたえ： | こたえ： | こたえ： |

＿＿＿＿分＿＿＿＿秒



Copyright © Alpha.Inc All Rights Reserved.

割り切れるまで割ろう_1桁÷1桁(横)_問題

名前：＿＿＿＿＿＿＿＿＿＿＿＿＿＿＿＿.

割り切れるまで計算してください

| (01) 5÷8 | (02) 1÷4 | (03) 1÷5 | (04) 5÷2 |
|---|---|---|---|
| こたえ： | こたえ： | こたえ： | こたえ： |

＿＿＿＿分＿＿＿＿秒



Copyright © Alpha.Inc All Rights Reserved.

割り切れるまで割ろう_1桁÷1桁(横)_問題

名前：＿＿＿＿＿＿＿＿＿＿＿＿＿＿＿＿.

割り切れるまで計算してください

| (01) 9÷6 | (02) 1÷5 | (03) 4÷8 | (04) 2÷4 |
|---|---|---|---|
| こたえ： | こたえ： | こたえ： | こたえ： |

＿＿＿＿分＿＿＿＿秒



Copyright © Alpha.Inc All Rights Reserved.

割り切れるまで割ろう_1桁÷1桁(横)_問題

名前：＿＿＿＿＿＿＿＿＿＿＿＿＿＿＿＿.

割り切れるまで計算してください

| (01) 4÷5 | (02) 7÷5 | (03) 1÷4 | (04) 3÷4 |
|---|---|---|---|
| こたえ： | こたえ： | こたえ： | こたえ： |

＿＿＿＿分＿＿＿＿秒



Copyright © Alpha.Inc All Rights Reserved.

割り切れるまで割ろう_1桁÷1桁(横)_問題

名前：＿＿＿＿＿＿＿＿＿＿＿＿＿＿＿＿.

割り切れるまで計算してください

| (01) 2÷8 | (02) 3÷5 | (03) 4÷5 | (04) 3÷8 |
|---|---|---|---|
| こたえ： | こたえ： | こたえ： | こたえ： |

＿＿＿＿分＿＿＿＿秒



Copyright © Alpha.Inc All Rights Reserved.

割り切れるまで割ろう_1桁÷1桁(横)_問題

名前：＿＿＿＿＿＿＿＿＿＿＿＿＿＿＿＿.

割り切れるまで計算してください

| (01) 6÷5 | (02) 6÷4 | (03) 1÷8 | (04) 9÷8 |
|---|---|---|---|
| こたえ： | こたえ： | こたえ： | こたえ： |

＿＿＿＿分＿＿＿＿秒



Copyright © Alpha.Inc All Rights Reserved.

割り切れるまで割ろう_1桁÷1桁(横)_問題

名前：＿＿＿＿＿＿＿＿＿＿＿＿＿＿＿＿.

割り切れるまで計算してください

| (01) 4÷8 | (02) 7÷8 | (03) 6÷4 | (04) 2÷5 |
|---|---|---|---|
| こたえ： | こたえ： | こたえ： | こたえ： |

＿＿＿＿分＿＿＿＿秒



Copyright © Alpha.Inc All Rights Reserved.

割り切れるまで割ろう_1桁÷1桁(横)_問題

名前：＿＿＿＿＿＿＿＿＿＿＿＿＿＿＿＿.

割り切れるまで計算してください

| (01) 7÷5 | (02) 6÷4 | (03) 3÷5 | (04) 7÷4 |
|---|---|---|---|
| こたえ： | こたえ： | こたえ： | こたえ： |

＿＿＿＿分＿＿＿＿秒



Copyright © Alpha.Inc All Rights Reserved.

割り切れるまで割ろう_1桁÷1桁(横)_問題

名前：＿＿＿＿＿＿＿＿＿＿＿＿＿＿＿＿.

割り切れるまで計算してください

| (01) 2÷5 | (02) 3÷2 | (03) 9÷8 | (04) 7÷8 |
|---|---|---|---|
| こたえ： | こたえ： | こたえ： | こたえ： |

＿＿＿＿分＿＿＿＿秒



Copyright © Alpha.Inc All Rights Reserved.

割り切れるまで割ろう_1桁÷1桁(横)_問題

名前：＿＿＿＿＿＿＿＿＿＿＿＿＿＿＿＿.

割り切れるまで計算してください

| (01) 2÷4 | (02) 9÷5 | (03) 4÷5 | (04) 5÷2 |
|---|---|---|---|
| こたえ： | こたえ： | こたえ： | こたえ： |

＿＿＿＿分＿＿＿＿秒



Copyright © Alpha.Inc All Rights Reserved.

割り切れるまで割ろう_1桁÷1桁(横)_問題

名前：＿＿＿＿＿＿＿＿＿＿＿＿＿＿＿＿.

割り切れるまで計算してください

| (01) 7÷2 | (02) 1÷5 | (03) 1÷4 | (04) 3÷2 |
|---|---|---|---|
| こたえ： | こたえ： | こたえ： | こたえ： |

＿＿＿＿分＿＿＿＿秒



Copyright © Alpha.Inc All Rights Reserved.

割り切れるまで割ろう_1桁÷1桁(横)_問題

名前：＿＿＿＿＿＿＿＿＿＿＿＿＿＿＿＿.

割り切れるまで計算してください

| (01) 6÷4 | (02) 8÷5 | (03) 4÷5 | (04) 6÷8 |
|---|---|---|---|
| こたえ： | こたえ： | こたえ： | こたえ： |

＿＿＿＿分＿＿＿＿秒



Copyright © Alpha.Inc All Rights Reserved.

割り切れるまで割ろう_1桁÷1桁(横)_問題

名前：＿＿＿＿＿＿＿＿＿＿＿＿＿＿＿＿.

割り切れるまで計算してください

| (01) 4÷5 | (02) 7÷8 | (03) 7÷4 | (04) 6÷8 |
|---|---|---|---|
| こたえ： | こたえ： | こたえ： | こたえ： |

＿＿＿＿分＿＿＿＿秒



Copyright © Alpha.Inc All Rights Reserved.

割り切れるまで割ろう_1桁÷1桁(横)_問題

名前：＿＿＿＿＿＿＿＿＿＿＿＿＿＿＿＿.

割り切れるまで計算してください

| (01) 5÷8 | (02) 7÷5 | (03) 3÷5 | (04) 5÷4 |
|---|---|---|---|
| こたえ： | こたえ： | こたえ： | こたえ： |

＿＿＿＿分＿＿＿＿秒



Copyright © Alpha.Inc All Rights Reserved.

割り切れるまで割ろう_1桁÷1桁(横)_問題

名前：＿＿＿＿＿＿＿＿＿＿＿＿＿＿＿＿.

割り切れるまで計算してください

| (01) 7÷8 | (02) 9÷5 | (03) 1÷2 | (04) 1÷4 |
|---|---|---|---|
| こたえ： | こたえ： | こたえ： | こたえ： |

＿＿＿＿分＿＿＿＿秒

111/200

Copyright © Alpha.Inc All Rights Reserved.

割り切れるまで割ろう_1桁÷1桁(横)_問題

名前：＿＿＿＿＿＿＿＿＿＿＿＿＿＿＿＿.

割り切れるまで計算してください

| (01) 2÷4 | (02) 7÷8 | (03) 9÷4 | (04) 5÷4 |
|---|---|---|---|
| こたえ： | こたえ： | こたえ： | こたえ： |

＿＿＿＿分＿＿＿＿秒



Copyright © Alpha.Inc All Rights Reserved.

割り切れるまで割ろう_1桁÷1桁(横)_問題

名前：＿＿＿＿＿＿＿＿＿＿＿＿＿＿＿＿.

割り切れるまで計算してください

| (01) 9÷6 | (02) 3÷6 | (03) 2÷4 | (04) 3÷8 |
|---|---|---|---|
| こたえ： | こたえ： | こたえ： | こたえ： |

＿＿＿＿分＿＿＿＿秒



Copyright © Alpha.Inc All Rights Reserved.

割り切れるまで割ろう_1桁÷1桁(横)_問題

名前：＿＿＿＿＿＿＿＿＿＿＿＿＿＿＿＿.

割り切れるまで計算してください

| (01) 7÷8 | (02) 7÷5 | (03) 9÷4 | (04) 9÷2 |
|---|---|---|---|
| こたえ： | こたえ： | こたえ： | こたえ： |

＿＿＿＿分＿＿＿＿秒



Copyright © Alpha.Inc All Rights Reserved.

割り切れるまで割ろう_1桁÷1桁(横)_問題

名前：＿＿＿＿＿＿＿＿＿＿＿＿＿＿＿＿.

割り切れるまで計算してください

| (01) 1÷8 | (02) 7÷4 | (03) 3÷6 | (04) 3÷2 |
|---|---|---|---|
| こたえ： | こたえ： | こたえ： | こたえ： |

＿＿＿＿分＿＿＿＿秒



Copyright © Alpha.Inc All Rights Reserved.

割り切れるまで割ろう_1桁÷1桁(横)_問題

名前：＿＿＿＿＿＿＿＿＿＿＿＿＿＿＿＿.

割り切れるまで計算してください

| (01) 1÷5 | (02) 9÷6 | (03) 7÷5 | (04) 2÷5 |
|---|---|---|---|
| こたえ： | こたえ： | こたえ： | こたえ： |

＿＿＿＿分＿＿＿＿秒



Copyright © Alpha.Inc All Rights Reserved.

割り切れるまで割ろう_1桁÷1桁(横)_問題

名前：＿＿＿＿＿＿＿＿＿＿＿＿＿＿＿＿.

割り切れるまで計算してください

| (01) 8÷5 | (02) 7÷5 | (03) 9÷2 | (04) 3÷4 |
|---|---|---|---|
| こたえ： | こたえ： | こたえ： | こたえ： |

＿＿＿＿分＿＿＿＿秒



Copyright © Alpha.Inc All Rights Reserved.

割り切れるまで割ろう_1桁÷1桁(横)_問題

名前：＿＿＿＿＿＿＿＿＿＿＿＿＿＿＿＿.

割り切れるまで計算してください

| (01) 7÷5 | (02) 9÷5 | (03) 4÷5 | (04) 1÷4 |
|---|---|---|---|
| こたえ： | こたえ： | こたえ： | こたえ： |

＿＿＿＿分＿＿＿＿秒



Copyright © Alpha.Inc All Rights Reserved.

割り切れるまで割ろう_1桁÷1桁(横)_問題

名前：＿＿＿＿＿＿＿＿＿＿＿＿＿＿＿＿.

割り切れるまで計算してください

| (01) 2÷8 | (02) 7÷5 | (03) 9÷8 | (04) 5÷8 |
|---|---|---|---|
| こたえ： | こたえ： | こたえ： | こたえ： |

＿＿＿＿分＿＿＿＿秒



Copyright © Alpha.Inc All Rights Reserved.

割り切れるまで割ろう_1桁÷1桁(横)_問題

名前：＿＿＿＿＿＿＿＿＿＿＿＿＿＿＿＿.

割り切れるまで計算してください

| (01) 1÷2 | (02) 9÷4 | (03) 5÷8 | (04) 7÷4 |
|---|---|---|---|
| こたえ： | こたえ： | こたえ： | こたえ： |

＿＿＿＿分＿＿＿＿秒



Copyright © Alpha.Inc All Rights Reserved.

割り切れるまで割ろう_1桁÷1桁(横)_問題

名前：＿＿＿＿＿＿＿＿＿＿＿＿＿＿＿＿.

割り切れるまで計算してください

| (01) 5÷2 | (02) 6÷8 | (03) 7÷4 | (04) 6÷5 |
|---|---|---|---|
| こたえ： | こたえ： | こたえ： | こたえ： |

＿＿＿＿分＿＿＿＿秒



Copyright © Alpha.Inc All Rights Reserved.

割り切れるまで割ろう_1桁÷1桁(横)_問題

名前：＿＿＿＿＿＿＿＿＿＿＿＿＿＿＿＿.

割り切れるまで計算してください

| (01) 9÷4 | (02) 3÷4 | (03) 2÷4 | (04) 3÷5 |
|---|---|---|---|
| こたえ： | こたえ： | こたえ： | こたえ： |

＿＿＿＿分＿＿＿＿秒



Copyright © Alpha.Inc All Rights Reserved.

割り切れるまで割ろう_1桁÷1桁(横)_問題

名前：＿＿＿＿＿＿＿＿＿＿＿＿＿＿＿＿.

割り切れるまで計算してください

| (01) 8÷5 | (02) 3÷2 | (03) 4÷5 | (04) 7÷4 |
|---|---|---|---|
| こたえ： | こたえ： | こたえ： | こたえ： |

＿＿＿＿分＿＿＿＿秒



Copyright © Alpha.Inc All Rights Reserved.

割り切れるまで割ろう_1桁÷1桁(横)_問題

名前：＿＿＿＿＿＿＿＿＿＿＿＿＿＿＿＿.

割り切れるまで計算してください

| (01) 5÷8 | (02) 3÷5 | (03) 5÷4 | (04) 4÷5 |
|---|---|---|---|
| こたえ： | こたえ： | こたえ： | こたえ： |

＿＿＿＿分＿＿＿＿秒



Copyright © Alpha.Inc All Rights Reserved.

割り切れるまで割ろう_1桁÷1桁(横)_問題

名前：＿＿＿＿＿＿＿＿＿＿＿＿＿＿＿＿.

割り切れるまで計算してください

| (01) 2÷8 | (02) 7÷2 | (03) 5÷8 | (04) 5÷4 |
|---|---|---|---|
| こたえ： | こたえ： | こたえ： | こたえ： |

＿＿＿＿分＿＿＿＿秒



Copyright © Alpha.Inc All Rights Reserved.

割り切れるまで割ろう_1桁÷1桁(横)_問題

名前：＿＿＿＿＿＿＿＿＿＿＿＿＿＿＿＿.

割り切れるまで計算してください

| (01) 7÷5 | (02) 5÷4 | (03) 1÷4 | (04) 6÷4 |
|---|---|---|---|
| こたえ： | こたえ： | こたえ： | こたえ： |

＿＿＿＿分＿＿＿＿秒



Copyright © Alpha.Inc All Rights Reserved.

割り切れるまで割ろう_1桁÷1桁(横)_問題

名前：＿＿＿＿＿＿＿＿＿＿＿＿＿＿＿＿.

割り切れるまで計算してください

| (01) 1÷5 | (02) 4÷8 | (03) 1÷4 | (04) 7÷4 |
|---|---|---|---|
| こたえ： | こたえ： | こたえ： | こたえ： |

＿＿＿＿分＿＿＿＿秒



Copyright © Alpha.Inc All Rights Reserved.

割り切れるまで割ろう_1桁÷1桁(横)_問題

名前：＿＿＿＿＿＿＿＿＿＿＿＿＿＿＿＿.

割り切れるまで計算してください

| (01) 9÷5 | (02) 7÷5 | (03) 5÷4 | (04) 6÷5 |
|---|---|---|---|
| こたえ： | こたえ： | こたえ： | こたえ： |

＿＿＿＿分＿＿＿＿秒



Copyright © Alpha.Inc All Rights Reserved.

割り切れるまで割ろう_1桁÷1桁(横)_問題

名前：＿＿＿＿＿＿＿＿＿＿＿＿＿＿＿＿.

割り切れるまで計算してください

| (01) 9÷6 | (02) 7÷4 | (03) 7÷5 | (04) 7÷2 |
|---|---|---|---|
| こたえ： | こたえ： | こたえ： | こたえ： |

＿＿＿＿分＿＿＿＿秒



Copyright © Alpha.Inc All Rights Reserved.

割り切れるまで割ろう_1桁÷1桁(横)_問題

名前：＿＿＿＿＿＿＿＿＿＿＿＿＿＿＿＿.

割り切れるまで計算してください

| (01) 3÷4 | (02) 5÷8 | (03) 2÷8 | (04) 3÷5 |
|---|---|---|---|
| こたえ： | こたえ： | こたえ： | こたえ： |

＿＿＿＿分＿＿＿＿秒



Copyright © Alpha.Inc All Rights Reserved.

割り切れるまで割ろう_1桁÷1桁(横)_問題

名前：＿＿＿＿＿＿＿＿＿＿＿＿＿＿＿＿.

割り切れるまで計算してください

| (01) 9÷8 | (02) 3÷8 | (03) 2÷5 | (04) 5÷2 |
|---|---|---|---|
| こたえ： | こたえ： | こたえ： | こたえ： |

＿＿＿＿分＿＿＿＿秒



Copyright © Alpha.Inc All Rights Reserved.

割り切れるまで割ろう_1桁÷1桁(横)_問題

名前：＿＿＿＿＿＿＿＿＿＿＿＿＿＿＿＿.

割り切れるまで計算してください

| (01) 1÷2 | (02) 8÷5 | (03) 5÷2 | (04) 1÷8 |
|---|---|---|---|
| こたえ： | こたえ： | こたえ： | こたえ： |

＿＿＿＿分＿＿＿＿秒



Copyright © Alpha.Inc All Rights Reserved.

割り切れるまで割ろう_1桁÷1桁(横)_問題

名前：＿＿＿＿＿＿＿＿＿＿＿＿＿＿＿＿.

割り切れるまで計算してください

| (01) 3÷2 | (02) 3÷8 | (03) 9÷5 | (04) 9÷8 |
|---|---|---|---|
| こたえ： | こたえ： | こたえ： | こたえ： |

＿＿＿＿分＿＿＿＿秒



Copyright © Alpha.Inc All Rights Reserved.

割り切れるまで割ろう_1桁÷1桁(横)_問題

名前：＿＿＿＿＿＿＿＿＿＿＿＿＿＿＿＿.

割り切れるまで計算してください

| (01) 3÷8 | (02) 3÷4 | (03) 7÷2 | (04) 9÷6 |
|---|---|---|---|
| こたえ： | こたえ： | こたえ： | こたえ： |

＿＿＿＿分＿＿＿＿秒



Copyright © Alpha.Inc All Rights Reserved.

割り切れるまで割ろう_1桁÷1桁(横)_問題

名前：＿＿＿＿＿＿＿＿＿＿＿＿＿＿＿＿.

割り切れるまで計算してください

| (01) 6÷4 | (02) 4÷5 | (03) 9÷2 | (04) 6÷8 |
|---|---|---|---|
| こたえ： | こたえ： | こたえ： | こたえ： |

＿＿＿＿分＿＿＿＿秒



Copyright © Alpha.Inc All Rights Reserved.

割り切れるまで割ろう_1桁÷1桁(横)_問題

名前：＿＿＿＿＿＿＿＿＿＿＿＿＿＿＿＿.

割り切れるまで計算してください

| (01) 3÷6 | (02) 3÷2 | (03) 2÷5 | (04) 6÷8 |
|---|---|---|---|
| こたえ： | こたえ： | こたえ： | こたえ： |

＿＿＿＿分＿＿＿＿秒



Copyright © Alpha.Inc All Rights Reserved.

割り切れるまで割ろう_1桁÷1桁(横)_問題

名前：＿＿＿＿＿＿＿＿＿＿＿＿＿＿＿＿.

割り切れるまで計算してください

| (01) 8÷5 | (02) 1÷2 | (03) 3÷5 | (04) 9÷2 |
|---|---|---|---|
| こたえ： | こたえ： | こたえ： | こたえ： |

＿＿＿＿分＿＿＿＿秒



Copyright © Alpha.Inc All Rights Reserved.

割り切れるまで割ろう_1桁÷1桁(横)_問題

名前：＿＿＿＿＿＿＿＿＿＿＿＿＿＿＿＿.

割り切れるまで計算してください

| (01) 3÷6 | (02) 1÷4 | (03) 3÷5 | (04) 6÷4 |
|---|---|---|---|
| こたえ： | こたえ： | こたえ： | こたえ： |

＿＿＿＿分＿＿＿＿秒



Copyright © Alpha.Inc All Rights Reserved.

割り切れるまで割ろう_1桁÷1桁(横)_問題

名前：＿＿＿＿＿＿＿＿＿＿＿＿＿＿＿＿.

割り切れるまで計算してください

| (01) 3÷8 | (02) 3÷5 | (03) 4÷5 | (04) 1÷4 |
|---|---|---|---|
| こたえ： | こたえ： | こたえ： | こたえ： |

＿＿＿＿分＿＿＿＿秒



Copyright © Alpha.Inc All Rights Reserved.

割り切れるまで割ろう_1桁÷1桁(横)_問題

名前：＿＿＿＿＿＿＿＿＿＿＿＿＿＿＿＿.

割り切れるまで計算してください

| (01) 7÷2 | (02) 9÷6 | (03) 1÷5 | (04) 3÷2 |
|---|---|---|---|
| こたえ： | こたえ： | こたえ： | こたえ： |

＿＿＿＿分＿＿＿＿秒



Copyright © Alpha.Inc All Rights Reserved.

割り切れるまで割ろう_1桁÷1桁(横)_問題

名前：＿＿＿＿＿＿＿＿＿＿＿＿＿＿＿＿.

割り切れるまで計算してください

| (01) 5÷8 | (02) 9÷6 | (03) 6÷8 | (04) 3÷5 |
|---|---|---|---|
| こたえ： | こたえ： | こたえ： | こたえ： |

＿＿＿＿分＿＿＿＿秒



Copyright © Alpha.Inc All Rights Reserved.

割り切れるまで割ろう_1桁÷1桁(横)_問題

名前：＿＿＿＿＿＿＿＿＿＿＿＿＿＿＿＿.

割り切れるまで計算してください

| (01) 3÷8 | (02) 2÷8 | (03) 4÷5 | (04) 5÷8 |
|---|---|---|---|
| こたえ： | こたえ： | こたえ： | こたえ： |

＿＿＿＿分＿＿＿＿秒



Copyright © Alpha.Inc All Rights Reserved.

割り切れるまで割ろう_1桁÷1桁(横)_問題

名前：＿＿＿＿＿＿＿＿＿＿＿＿＿＿＿＿.

割り切れるまで計算してください

| (01) 7÷4 | (02) 3÷2 | (03) 6÷5 | (04) 2÷5 |
|---|---|---|---|
| こたえ： | こたえ： | こたえ： | こたえ： |

＿＿＿＿分＿＿＿＿秒



Copyright © Alpha.Inc All Rights Reserved.

割り切れるまで割ろう_1桁÷1桁(横)_問題

名前：＿＿＿＿＿＿＿＿＿＿＿＿＿＿＿＿.

割り切れるまで計算してください

| (01) 3÷5 | (02) 6÷4 | (03) 7÷5 | (04) 3÷8 |
|---|---|---|---|
| こたえ： | こたえ： | こたえ： | こたえ： |

＿＿＿＿分＿＿＿＿秒



Copyright © Alpha.Inc All Rights Reserved.

割り切れるまで割ろう_1桁÷1桁(横)_問題

名前：＿＿＿＿＿＿＿＿＿＿＿＿＿＿＿＿.

割り切れるまで計算してください

| (01) 5÷8 | (02) 3÷4 | (03) 9÷4 | (04) 7÷8 |
|---|---|---|---|
| こたえ： | こたえ： | こたえ： | こたえ： |

＿＿＿＿分＿＿＿＿秒



Copyright © Alpha.Inc All Rights Reserved.

割り切れるまで割ろう_1桁÷1桁(横)_問題

名前：＿＿＿＿＿＿＿＿＿＿＿＿＿＿＿＿.

割り切れるまで計算してください

| (01) 7÷4 | (02) 6÷8 | (03) 9÷6 | (04) 3÷2 |
|---|---|---|---|
| こたえ： | こたえ： | こたえ： | こたえ： |

＿＿＿＿分＿＿＿＿秒



Copyright © Alpha.Inc All Rights Reserved.

割り切れるまで割ろう_1桁÷1桁(横)_問題

名前：＿＿＿＿＿＿＿＿＿＿＿＿＿＿＿＿.

割り切れるまで計算してください

| (01) 9÷4 | (02) 2÷5 | (03) 1÷4 | (04) 4÷5 |
|---|---|---|---|
| こたえ： | こたえ： | こたえ： | こたえ： |

＿＿＿＿分＿＿＿＿秒



Copyright © Alpha.Inc All Rights Reserved.

割り切れるまで割ろう_1桁÷1桁(横)_問題

名前：＿＿＿＿＿＿＿＿＿＿＿＿＿＿＿＿.

割り切れるまで計算してください

| (01) 9÷4 | (02) 3÷5 | (03) 9÷6 | (04) 5÷4 |
|---|---|---|---|
| こたえ： | こたえ： | こたえ： | こたえ： |

＿＿＿＿分＿＿＿＿秒



Copyright © Alpha.Inc All Rights Reserved.

割り切れるまで割ろう_1桁÷1桁(横)_問題

名前：＿＿＿＿＿＿＿＿＿＿＿＿＿＿＿＿.

割り切れるまで計算してください

| (01) 3÷4 | (02) 9÷6 | (03) 5÷2 | (04) 9÷4 |
|---|---|---|---|
| こたえ： | こたえ： | こたえ： | こたえ： |

＿＿＿＿分＿＿＿＿秒



Copyright © Alpha.Inc All Rights Reserved.

割り切れるまで割ろう_1桁÷1桁(横)_問題

名前：＿＿＿＿＿＿＿＿＿＿＿＿＿＿＿＿.

割り切れるまで計算してください

| (01) 5÷4 | (02) 6÷8 | (03) 3÷4 | (04) 9÷2 |
|---|---|---|---|
| こたえ： | こたえ： | こたえ： | こたえ： |

＿＿＿＿分＿＿＿＿秒



Copyright © Alpha.Inc All Rights Reserved.

割り切れるまで割ろう_1桁÷1桁(横)_問題

名前：＿＿＿＿＿＿＿＿＿＿＿＿＿＿＿＿.

割り切れるまで計算してください

| (01) 1÷4 | (02) 2÷8 | (03) 1÷2 | (04) 2÷5 |
|---|---|---|---|
| こたえ： | こたえ： | こたえ： | こたえ： |

＿＿＿＿分＿＿＿＿秒



Copyright © Alpha.Inc All Rights Reserved.

割り切れるまで割ろう_1桁÷1桁(横)_問題

名前：＿＿＿＿＿＿＿＿＿＿＿＿＿＿＿＿.

割り切れるまで計算してください

| (01) 7÷2 | (02) 5÷4 | (03) 1÷5 | (04) 3÷4 |
|---|---|---|---|
| こたえ： | こたえ： | こたえ： | こたえ： |

＿＿＿＿分＿＿＿＿秒



Copyright © Alpha.Inc All Rights Reserved.

割り切れるまで割ろう_1桁÷1桁(横)_問題

名前：＿＿＿＿＿＿＿＿＿＿＿＿＿＿＿＿.

割り切れるまで計算してください

| (01) 1÷2 | (02) 9÷4 | (03) 9÷5 | (04) 7÷5 |
|---|---|---|---|
| こたえ： | こたえ： | こたえ： | こたえ： |

＿＿＿＿分＿＿＿＿秒



Copyright © Alpha.Inc All Rights Reserved.

割り切れるまで割ろう_1桁÷1桁(横)_問題

名前：＿＿＿＿＿＿＿＿＿＿＿＿＿＿＿＿.

割り切れるまで計算してください

| (01) 1÷8 | (02) 9÷4 | (03) 9÷5 | (04) 9÷2 |
|---|---|---|---|
| こたえ： | こたえ： | こたえ： | こたえ： |

＿＿＿＿分＿＿＿＿秒



Copyright © Alpha.Inc All Rights Reserved.

割り切れるまで割ろう_1桁÷1桁(横)_問題

名前：＿＿＿＿＿＿＿＿＿＿＿＿＿＿＿＿.

割り切れるまで計算してください

| (01) 2÷5 | (02) 1÷2 | (03) 4÷8 | (04) 7÷5 |
|---|---|---|---|
| こたえ： | こたえ： | こたえ： | こたえ： |

＿＿＿＿分＿＿＿＿秒



Copyright © Alpha.Inc All Rights Reserved.

割り切れるまで割ろう_1桁÷1桁(横)_問題

名前：＿＿＿＿＿＿＿＿＿＿＿＿＿＿＿＿.

割り切れるまで計算してください

| (01) 1÷2 | (02) 6÷4 | (03) 3÷6 | (04) 7÷4 |
|---|---|---|---|
| こたえ： | こたえ： | こたえ： | こたえ： |

＿＿＿＿分＿＿＿＿秒



Copyright © Alpha.Inc All Rights Reserved.

割り切れるまで割ろう_1桁÷1桁(横)_問題

名前：＿＿＿＿＿＿＿＿＿＿＿＿＿＿＿＿.

割り切れるまで計算してください

| (01) 5÷8 | (02) 8÷5 | (03) 3÷8 | (04) 6÷4 |
|---|---|---|---|
| こたえ： | こたえ： | こたえ： | こたえ： |

＿＿＿＿分＿＿＿＿秒



Copyright © Alpha.Inc All Rights Reserved.

割り切れるまで割ろう_1桁÷1桁(横)_問題

名前：＿＿＿＿＿＿＿＿＿＿＿＿＿＿＿＿.

割り切れるまで計算してください

| (01) 3÷6 | (02) 9÷6 | (03) 6÷5 | (04) 3÷4 |
|---|---|---|---|
| こたえ： | こたえ： | こたえ： | こたえ： |

＿＿＿＿分＿＿＿＿秒



Copyright © Alpha.Inc All Rights Reserved.

割り切れるまで割ろう_1桁÷1桁(横)_問題

名前：＿＿＿＿＿＿＿＿＿＿＿＿＿＿＿＿.

割り切れるまで計算してください

| (01) 6÷8 | (02) 9÷6 | (03) 5÷4 | (04) 9÷2 |
|---|---|---|---|
| こたえ： | こたえ： | こたえ： | こたえ： |

＿＿＿＿分＿＿＿＿秒



Copyright © Alpha.Inc All Rights Reserved.

割り切れるまで割ろう_1桁÷1桁(横)_問題

名前：＿＿＿＿＿＿＿＿＿＿＿＿＿＿＿＿.

割り切れるまで計算してください

| (01) 1÷8 | (02) 6÷5 | (03) 9÷2 | (04) 3÷5 |
|---|---|---|---|
| こたえ： | こたえ： | こたえ： | こたえ： |

＿＿＿＿分＿＿＿＿秒



Copyright © Alpha.Inc All Rights Reserved.

割り切れるまで割ろう_1桁÷1桁(横)_問題

名前：＿＿＿＿＿＿＿＿＿＿＿＿＿＿＿＿.

割り切れるまで計算してください

| (01) 9÷2 | (02) 8÷5 | (03) 1÷4 | (04) 6÷8 |
|---|---|---|---|
| こたえ： | こたえ： | こたえ： | こたえ： |

＿＿＿＿分＿＿＿＿秒



Copyright © Alpha.Inc All Rights Reserved.

割り切れるまで割ろう_1桁÷1桁(横)_問題

名前：＿＿＿＿＿＿＿＿＿＿＿＿＿＿＿＿.

割り切れるまで計算してください

| (01) 5÷4 | (02) 9÷8 | (03) 2÷4 | (04) 7÷2 |
|---|---|---|---|
| こたえ： | こたえ： | こたえ： | こたえ： |

＿＿＿＿分＿＿＿＿秒



Copyright © Alpha.Inc All Rights Reserved.

割り切れるまで割ろう_1桁÷1桁(横)_問題

名前：＿＿＿＿＿＿＿＿＿＿＿＿＿＿＿＿.

割り切れるまで計算してください

| (01) 7÷8 | (02) 9÷2 | (03) 1÷8 | (04) 8÷5 |
|---|---|---|---|
| こたえ： | こたえ： | こたえ： | こたえ： |

＿＿＿＿分＿＿＿＿秒



Copyright © Alpha.Inc All Rights Reserved.

割り切れるまで割ろう_1桁÷1桁(横)_問題

名前：＿＿＿＿＿＿＿＿＿＿＿＿＿＿＿＿.

割り切れるまで計算してください

| (01) 6÷8 | (02) 3÷4 | (03) 3÷2 | (04) 2÷5 |
|---|---|---|---|
| こたえ： | こたえ： | こたえ： | こたえ： |

＿＿＿＿分＿＿＿＿秒



Copyright © Alpha.Inc All Rights Reserved.

割り切れるまで割ろう_1桁÷1桁(横)_問題

名前：＿＿＿＿＿＿＿＿＿＿＿＿＿＿＿＿.

割り切れるまで計算してください

| (01) 4÷8 | (02) 3÷6 | (03) 9÷4 | (04) 2÷8 |
|---|---|---|---|
| こたえ： | こたえ： | こたえ： | こたえ： |

＿＿＿＿分＿＿＿＿秒



Copyright © Alpha.Inc All Rights Reserved.

割り切れるまで割ろう_1桁÷1桁(横)_問題

名前：＿＿＿＿＿＿＿＿＿＿＿＿＿＿＿＿.

割り切れるまで計算してください

| (01) 9÷5 | (02) 1÷4 | (03) 1÷5 | (04) 4÷5 |
|---|---|---|---|
| こたえ： | こたえ： | こたえ： | こたえ： |

＿＿＿＿分＿＿＿＿秒



Copyright © Alpha.Inc All Rights Reserved.

割り切れるまで割ろう_1桁÷1桁(横)_問題

名前：＿＿＿＿＿＿＿＿＿＿＿＿＿＿＿＿.

割り切れるまで計算してください

| (01) 8÷5 | (02) 7÷2 | (03) 9÷8 | (04) 3÷8 |
|---|---|---|---|
| こたえ： | こたえ： | こたえ： | こたえ： |

＿＿＿＿分＿＿＿＿秒



Copyright © Alpha.Inc All Rights Reserved.

割り切れるまで割ろう_1桁÷1桁(横)_問題

名前：＿＿＿＿＿＿＿＿＿＿＿＿＿＿＿＿.

割り切れるまで計算してください

| (01) 8÷5 | (02) 1÷5 | (03) 7÷5 | (04) 7÷4 |
|---|---|---|---|
| こたえ： | こたえ： | こたえ： | こたえ： |

＿＿＿＿分＿＿＿＿秒



Copyright © Alpha.Inc All Rights Reserved.

割り切れるまで割ろう_1桁÷1桁(横)_問題

名前：＿＿＿＿＿＿＿＿＿＿＿＿＿＿＿＿.

割り切れるまで計算してください

| (01) 5÷8 | (02) 1÷4 | (03) 3÷6 | (04) 3÷5 |
|---|---|---|---|
| こたえ： | こたえ： | こたえ： | こたえ： |

＿＿＿＿分＿＿＿＿秒



Copyright © Alpha.Inc All Rights Reserved.

割り切れるまで割ろう_1桁÷1桁(横)_問題

名前：＿＿＿＿＿＿＿＿＿＿＿＿＿＿＿＿.

割り切れるまで計算してください

| (01) 2÷5 | (02) 7÷4 | (03) 5÷8 | (04) 9÷5 |
|---|---|---|---|
| こたえ： | こたえ： | こたえ： | こたえ： |

＿＿＿＿分＿＿＿＿秒



Copyright © Alpha.Inc All Rights Reserved.

割り切れるまで割ろう_1桁÷1桁(横)_問題

名前：＿＿＿＿＿＿＿＿＿＿＿＿＿＿＿＿.

割り切れるまで計算してください

| (01) 1÷4 | (02) 1÷8 | (03) 6÷4 | (04) 3÷8 |
|---|---|---|---|
| こたえ： | こたえ： | こたえ： | こたえ： |

＿＿＿＿分＿＿＿＿秒



Copyright © Alpha.Inc All Rights Reserved.

割り切れるまで割ろう_1桁÷1桁(横)_問題

名前：＿＿＿＿＿＿＿＿＿＿＿＿＿＿＿＿.

割り切れるまで計算してください

| (01) 8÷5 | (02) 7÷2 | (03) 1÷8 | (04) 1÷2 |
|---|---|---|---|
| こたえ： | こたえ： | こたえ： | こたえ： |

＿＿＿＿分＿＿＿＿秒



Copyright © Alpha.Inc All Rights Reserved.

割り切れるまで割ろう_1桁÷1桁(横)_問題

名前：＿＿＿＿＿＿＿＿＿＿＿＿＿＿＿＿.

割り切れるまで計算してください

| (01) 4÷5 | (02) 1÷8 | (03) 3÷6 | (04) 2÷8 |
|---|---|---|---|
| こたえ： | こたえ： | こたえ： | こたえ： |

＿＿＿＿分＿＿＿＿秒



Copyright © Alpha.Inc All Rights Reserved.

割り切れるまで割ろう_1桁÷1桁(横)_問題

名前：＿＿＿＿＿＿＿＿＿＿＿＿＿＿＿＿.

割り切れるまで計算してください

| (01) 6÷5 | (02) 3÷5 | (03) 8÷5 | (04) 9÷5 |
|---|---|---|---|
| こたえ： | こたえ： | こたえ： | こたえ： |

＿＿＿＿分＿＿＿＿秒



Copyright © Alpha.Inc All Rights Reserved.

割り切れるまで割ろう_1桁÷1桁(横)_問題

名前：＿＿＿＿＿＿＿＿＿＿＿＿＿＿＿＿.

割り切れるまで計算してください

| (01) 4÷8 | (02) 7÷5 | (03) 7÷2 | (04) 9÷6 |
|---|---|---|---|
| こたえ： | こたえ： | こたえ： | こたえ： |

＿＿＿＿分＿＿＿＿秒



Copyright © Alpha.Inc All Rights Reserved.

割り切れるまで割ろう_1桁÷1桁(横)_問題

名前：＿＿＿＿＿＿＿＿＿＿＿＿＿＿＿＿.

割り切れるまで計算してください

| (01) 3÷2 | (02) 1÷4 | (03) 9÷5 | (04) 3÷5 |
|---|---|---|---|
| こたえ： | こたえ： | こたえ： | こたえ： |

＿＿＿＿分＿＿＿＿秒



Copyright © Alpha.Inc All Rights Reserved.

割り切れるまで割ろう_1桁÷1桁(横)_問題

名前：＿＿＿＿＿＿＿＿＿＿＿＿＿＿＿＿.

割り切れるまで計算してください

| (01) 3÷4 | (02) 9÷8 | (03) 9÷2 | (04) 2÷8 |
|---|---|---|---|
| こたえ： | こたえ： | こたえ： | こたえ： |

＿＿＿＿分＿＿＿＿秒



Copyright © Alpha.Inc All Rights Reserved.

割り切れるまで割ろう_1桁÷1桁(横)_問題

名前：＿＿＿＿＿＿＿＿＿＿＿＿＿＿＿＿.

割り切れるまで計算してください

| (01) 6÷8 | (02) 2÷4 | (03) 1÷8 | (04) 5÷4 |
|---|---|---|---|
| こたえ： | こたえ： | こたえ： | こたえ： |

＿＿＿＿分＿＿＿＿秒



Copyright © Alpha.Inc All Rights Reserved.

割り切れるまで割ろう_1桁÷1桁(横)_問題

名前：＿＿＿＿＿＿＿＿＿＿＿＿＿＿＿＿.

割り切れるまで計算してください

| (01) 3÷4 | (02) 6÷4 | (03) 5÷8 | (04) 1÷2 |
|---|---|---|---|
| こたえ： | こたえ： | こたえ： | こたえ： |

＿＿＿＿分＿＿＿＿秒



Copyright © Alpha.Inc All Rights Reserved.

割り切れるまで割ろう_1桁÷1桁(横)_問題

名前：＿＿＿＿＿＿＿＿＿＿＿＿＿＿＿＿.

割り切れるまで計算してください

| (01) 4÷8 | (02) 9÷8 | (03) 2÷8 | (04) 7÷2 |
|---|---|---|---|
| こたえ： | こたえ： | こたえ： | こたえ： |

＿＿＿＿分＿＿＿＿秒



Copyright © Alpha.Inc All Rights Reserved.

割り切れるまで割ろう_1桁÷1桁(横)_問題

名前：＿＿＿＿＿＿＿＿＿＿＿＿＿＿＿＿.

割り切れるまで計算してください

| (01) 9÷5 | (02) 3÷4 | (03) 3÷6 | (04) 1÷8 |
|---|---|---|---|
| こたえ： | こたえ： | こたえ： | こたえ： |

＿＿＿＿分＿＿＿＿秒



Copyright © Alpha.Inc All Rights Reserved.

割り切れるまで割ろう_1桁÷1桁(横)_問題

名前：＿＿＿＿＿＿＿＿＿＿＿＿＿＿＿＿.

割り切れるまで計算してください

| (01) 2÷4 | (02) 2÷8 | (03) 1÷4 | (04) 3÷5 |
|---|---|---|---|
| こたえ： | こたえ： | こたえ： | こたえ： |

＿＿＿＿分＿＿＿＿秒



Copyright © Alpha.Inc All Rights Reserved.

割り切れるまで割ろう_1桁÷1桁(横)_問題

名前：＿＿＿＿＿＿＿＿＿＿＿＿＿＿＿＿.

割り切れるまで計算してください

| (01) 7÷5 | (02) 3÷4 | (03) 5÷8 | (04) 7÷8 |
|---|---|---|---|
| こたえ： | こたえ： | こたえ： | こたえ： |

＿＿＿＿分＿＿＿＿秒



Copyright © Alpha.Inc All Rights Reserved.

割り切れるまで割ろう_1桁÷1桁(横)_問題

名前：＿＿＿＿＿＿＿＿＿＿＿＿＿＿＿＿.

割り切れるまで計算してください

| (01) 4÷8 | (02) 7÷4 | (03) 5÷2 | (04) 1÷5 |
|---|---|---|---|
| こたえ： | こたえ： | こたえ： | こたえ： |

＿＿＿＿分＿＿＿＿秒



Copyright © Alpha.Inc All Rights Reserved.

割り切れるまで割ろう_1桁÷1桁(横)_問題

名前：＿＿＿＿＿＿＿＿＿＿＿＿＿＿＿＿.

割り切れるまで計算してください

| (01) 2÷4 | (02) 5÷2 | (03) 2÷8 | (04) 6÷8 |
|---|---|---|---|
| こたえ： | こたえ： | こたえ： | こたえ： |

＿＿＿＿分＿＿＿＿秒



Copyright © Alpha.Inc All Rights Reserved.

割り切れるまで割ろう_1桁÷1桁(横)_問題

名前：＿＿＿＿＿＿＿＿＿＿＿＿＿＿＿＿.

割り切れるまで計算してください

| (01) 7÷2 | (02) 9÷2 | (03) 3÷5 | (04) 3÷4 |
|---|---|---|---|
| こたえ： | こたえ： | こたえ： | こたえ： |

＿＿＿＿分＿＿＿＿秒



Copyright © Alpha.Inc All Rights Reserved.

割り切れるまで割ろう_1桁÷1桁(横)_問題

名前：＿＿＿＿＿＿＿＿＿＿＿＿＿＿＿＿.

割り切れるまで計算してください

| (01) 7÷4 | (02) 9÷8 | (03) 7÷5 | (04) 9÷5 |
|---|---|---|---|
| こたえ： | こたえ： | こたえ： | こたえ： |

＿＿＿＿分＿＿＿＿秒



Copyright © Alpha.Inc All Rights Reserved.

割り切れるまで割ろう_1桁÷1桁(横)_問題

名前：＿＿＿＿＿＿＿＿＿＿＿＿＿＿＿＿.

割り切れるまで計算してください

| (01) 2÷5 | (02) 1÷5 | (03) 9÷2 | (04) 9÷5 |
|---|---|---|---|
| こたえ： | こたえ： | こたえ： | こたえ： |

＿＿＿＿分＿＿＿＿秒



Copyright © Alpha.Inc All Rights Reserved.

割り切れるまで割ろう_1桁÷1桁(横)_問題

名前：＿＿＿＿＿＿＿＿＿＿＿＿＿＿＿＿.

割り切れるまで計算してください

| (01) 7÷8 | (02) 6÷4 | (03) 2÷4 | (04) 4÷8 |
|---|---|---|---|
| こたえ： | こたえ： | こたえ： | こたえ： |

＿＿＿＿分＿＿＿＿秒



Copyright © Alpha.Inc All Rights Reserved.

割り切れるまで割ろう_1桁÷1桁(横)_問題

名前：＿＿＿＿＿＿＿＿＿＿＿＿＿＿＿＿.

割り切れるまで計算してください

| (01) 5÷2 | (02) 3÷2 | (03) 7÷4 | (04) 8÷5 |
|---|---|---|---|
| こたえ： | こたえ： | こたえ： | こたえ： |

＿＿＿＿分＿＿＿＿秒



Copyright © Alpha.Inc All Rights Reserved.

割り切れるまで割ろう_1桁÷1桁(横)_問題

名前：＿＿＿＿＿＿＿＿＿＿＿＿＿＿＿＿.

割り切れるまで計算してください

| (01) 3÷8 | (02) 2÷4 | (03) 3÷5 | (04) 5÷8 |
|---|---|---|---|
| こたえ： | こたえ： | こたえ： | こたえ： |

＿＿＿＿分＿＿＿＿秒



Copyright © Alpha.Inc All Rights Reserved.

割り切れるまで割ろう_1桁÷1桁(横)_問題

名前：＿＿＿＿＿＿＿＿＿＿＿＿＿＿＿＿.

割り切れるまで計算してください

| (01) 7÷4 | (02) 6÷5 | (03) 7÷8 | (04) 9÷6 |
|---|---|---|---|
| こたえ： | こたえ： | こたえ： | こたえ： |

＿＿＿＿分＿＿＿＿秒



Copyright © Alpha.Inc All Rights Reserved.

割り切れるまで割ろう_1桁÷1桁(横)_問題

名前：＿＿＿＿＿＿＿＿＿＿＿＿＿＿＿＿.

割り切れるまで計算してください

| (01) 9÷4 | (02) 3÷4 | (03) 7÷4 | (04) 2÷4 |
|---|---|---|---|
| こたえ： | こたえ： | こたえ： | こたえ： |

＿＿＿＿分＿＿＿＿秒



Copyright © Alpha.Inc All Rights Reserved.

割り切れるまで割ろう_1桁÷1桁(横)_問題

名前：＿＿＿＿＿＿＿＿＿＿＿＿＿＿＿＿.

割り切れるまで計算してください

| (01) 3÷2 | (02) 1÷8 | (03) 4÷5 | (04) 9÷2 |
|---|---|---|---|
| こたえ： | こたえ： | こたえ： | こたえ： |

＿＿＿＿分＿＿＿＿秒



Copyright © Alpha.Inc All Rights Reserved.

割り切れるまで割ろう_1桁÷1桁(横)_問題

名前：＿＿＿＿＿＿＿＿＿＿＿＿＿＿＿＿.

割り切れるまで計算してください

| (01) 9÷4 | (02) 7÷2 | (03) 3÷5 | (04) 7÷5 |
|---|---|---|---|
| こたえ： | こたえ： | こたえ： | こたえ： |

＿＿＿＿分＿＿＿＿秒



Copyright © Alpha.Inc All Rights Reserved.

割り切れるまで割ろう_1桁÷1桁(横)_問題

名前：＿＿＿＿＿＿＿＿＿＿＿＿＿＿＿＿.

割り切れるまで計算してください

| (01) 7÷5 | (02) 9÷2 | (03) 5÷8 | (04) 8÷5 |
|---|---|---|---|
| こたえ： | こたえ： | こたえ： | こたえ： |

＿＿＿＿分＿＿＿＿秒



Copyright © Alpha.Inc All Rights Reserved.

割り切れるまで割ろう_1桁÷1桁(横)_問題

名前：＿＿＿＿＿＿＿＿＿＿＿＿＿＿＿＿.

割り切れるまで計算してください

| (01) 2÷4 | (02) 8÷5 | (03) 9÷2 | (04) 4÷5 |
|---|---|---|---|
| こたえ： | こたえ： | こたえ： | こたえ： |

＿＿＿＿分＿＿＿＿秒



Copyright © Alpha.Inc All Rights Reserved.

割り切れるまで割ろう_1桁÷1桁(横)_問題

名前：＿＿＿＿＿＿＿＿＿＿＿＿＿＿＿＿.

割り切れるまで計算してください

| (01) 6÷8 | (02) 5÷4 | (03) 3÷2 | (04) 2÷5 |
|---|---|---|---|
| こたえ： | こたえ： | こたえ： | こたえ： |

＿＿＿＿分＿＿＿＿秒



Copyright © Alpha.Inc All Rights Reserved.

割り切れるまで割ろう_1桁÷1桁(横)_問題

名前：＿＿＿＿＿＿＿＿＿＿＿＿＿＿＿＿.

割り切れるまで計算してください

| (01) 9÷2 | (02) 7÷2 | (03) 3÷6 | (04) 2÷5 |
|---|---|---|---|
| こたえ： | こたえ： | こたえ： | こたえ： |

＿＿＿＿分＿＿＿＿秒



Copyright © Alpha.Inc All Rights Reserved.

割り切れるまで割ろう_1桁÷1桁(横)_問題

名前：＿＿＿＿＿＿＿＿＿＿＿＿＿＿＿＿.

割り切れるまで計算してください

| (01) 1÷8 | (02) 7÷8 | (03) 2÷4 | (04) 4÷8 |
|---|---|---|---|
| こたえ： | こたえ： | こたえ： | こたえ： |

＿＿＿＿分＿＿＿＿秒



Copyright © Alpha.Inc All Rights Reserved.