割り切れるまで割ろう_2桁(20まで)÷1桁(横)_問題

名前：＿＿＿＿＿＿＿＿＿＿＿＿＿＿＿＿.

割り切れるまで計算してください

(01) 11÷4	(02) 4÷5	(03) 15÷6	(04) 11÷5
こたえ：	こたえ：	こたえ：	こたえ：

＿＿＿＿分＿＿＿＿秒

Copyright © Alpha.Inc All Rights Reserved.

割り切れるまで割ろう_2桁(20まで)÷1桁(横)_問題

名前：＿＿＿＿＿＿＿＿＿＿＿＿＿＿＿＿.

割り切れるまで計算してください

(01) 7÷8	(02) 19÷4	(03) 2÷8	(04) 16÷5
こたえ：	こたえ：	こたえ：	こたえ：

＿＿＿＿分＿＿＿＿秒

Copyright © Alpha.Inc All Rights Reserved.

割り切れるまで割ろう_2桁(20まで)÷1桁(横)_問題

名前：＿＿＿＿＿＿＿＿＿＿＿＿＿＿＿＿.

割り切れるまで計算してください

(01) 3÷2	(02) 18÷8	(03) 19÷4	(04) 1÷8
こたえ：	こたえ：	こたえ：	こたえ：

＿＿＿＿分＿＿＿＿秒

Copyright © Alpha.Inc All Rights Reserved.

割り切れるまで割ろう_2桁(20まで)÷1桁(横)_問題

名前：＿＿＿＿＿＿＿＿＿＿＿＿＿＿＿＿.

割り切れるまで計算してください

(01) 15÷4	(02) 18÷8	(03) 6÷8	(04) 17÷8
こたえ：	こたえ：	こたえ：	こたえ：

＿＿＿＿分＿＿＿＿秒

Copyright © Alpha.Inc All Rights Reserved.

割り切れるまで割ろう_2桁(20まで)÷1桁(横)_問題

名前：＿＿＿＿＿＿＿＿＿＿＿＿＿＿＿＿.

割り切れるまで計算してください

(01) 15÷8	(02) 18÷5	(03) 7÷2	(04) 3÷4
こたえ：	こたえ：	こたえ：	こたえ：

＿＿＿＿分＿＿＿＿秒

Copyright © Alpha.Inc All Rights Reserved.

割り切れるまで割ろう_2桁(20まで)÷1桁(横)_問題

名前：＿＿＿＿＿＿＿＿＿＿＿＿＿＿＿＿.

割り切れるまで計算してください

(01) 3÷4	(02) 12÷8	(03) 5÷2	(04) 6÷8
こたえ：	こたえ：	こたえ：	こたえ：

＿＿＿＿分＿＿＿＿秒

Copyright © Alpha.Inc All Rights Reserved.

割り切れるまで割ろう_2桁(20まで)÷1桁(横)_問題

名前：＿＿＿＿＿＿＿＿＿＿＿＿＿＿＿＿.

割り切れるまで計算してください

(01) 1÷5	(02) 19÷4	(03) 5÷8	(04) 17÷2
こたえ：	こたえ：	こたえ：	こたえ：

＿＿＿＿分＿＿＿＿秒

Copyright © Alpha.Inc All Rights Reserved.

割り切れるまで割ろう_2桁(20まで)÷1桁(横)_問題

名前：＿＿＿＿＿＿＿＿＿＿＿＿＿＿＿＿.

割り切れるまで計算してください

(01) 2÷4	(02) 14÷5	(03) 7÷2	(04) 3÷6
こたえ：	こたえ：	こたえ：	こたえ：

＿＿＿＿分＿＿＿＿秒

Copyright © Alpha.Inc All Rights Reserved.

割り切れるまで割ろう_2桁(20まで)÷1桁(横)_問題

名前：＿＿＿＿＿＿＿＿＿＿＿＿＿＿＿＿.

割り切れるまで計算してください

(01) 13÷2	(02) 10÷4	(03) 9÷6	(04) 17÷4
こたえ：	こたえ：	こたえ：	こたえ：

＿＿＿＿分＿＿＿＿秒

Copyright © Alpha.Inc All Rights Reserved.

割り切れるまで割ろう_2桁(20まで)÷1桁(横)_問題

名前：＿＿＿＿＿＿＿＿＿＿＿＿＿＿＿＿.

割り切れるまで計算してください

(01) 17÷8	(02) 10÷8	(03) 1÷4	(04) 15÷6
こたえ：	こたえ：	こたえ：	こたえ：

＿＿＿＿分＿＿＿＿秒

Copyright © Alpha.Inc All Rights Reserved.

割り切れるまで割ろう_2桁(20まで)÷1桁(横)_問題

名前：＿＿＿＿＿＿＿＿＿＿＿＿＿＿＿＿.

割り切れるまで計算してください

(01) 12÷5	(02) 9÷2	(03) 7÷5	(04) 6÷4
こたえ：	こたえ：	こたえ：	こたえ：

＿＿＿＿分＿＿＿＿秒

Copyright © Alpha.Inc All Rights Reserved.

割り切れるまで割ろう_2桁(20まで)÷1桁(横)_問題

名前：＿＿＿＿＿＿＿＿＿＿＿＿＿＿＿＿.

割り切れるまで計算してください

(01) 13÷2	(02) 19÷2	(03) 18÷8	(04) 4÷8
こたえ：	こたえ：	こたえ：	こたえ：

＿＿＿＿分＿＿＿＿秒

Copyright © Alpha.Inc All Rights Reserved.

割り切れるまで割ろう_2桁(20まで)÷1桁(横)_問題

名前：＿＿＿＿＿＿＿＿＿＿＿＿＿＿＿＿.

割り切れるまで計算してください

(01) 14÷5	(02) 20÷8	(03) 16÷5	(04) 17÷8
こたえ：	こたえ：	こたえ：	こたえ：

＿＿＿＿分＿＿＿＿秒

Copyright © Alpha.Inc All Rights Reserved.

割り切れるまで割ろう_2桁(20まで)÷1桁(横)_問題

名前：＿＿＿＿＿＿＿＿＿＿＿＿＿＿＿＿.

割り切れるまで計算してください

(01) 6÷4	(02) 5÷2	(03) 10÷4	(04) 12÷5
こたえ：	こたえ：	こたえ：	こたえ：

＿＿＿＿分＿＿＿＿秒

Copyright © Alpha.Inc All Rights Reserved.

割り切れるまで割ろう_2桁(20まで)÷1桁(横)_問題

名前：＿＿＿＿＿＿＿＿＿＿＿＿＿＿＿＿.

割り切れるまで計算してください

(01) 19÷2	(02) 2÷4	(03) 14÷4	(04) 7÷5
こたえ：	こたえ：	こたえ：	こたえ：

＿＿＿＿分＿＿＿＿秒

Copyright © Alpha.Inc All Rights Reserved.

割り切れるまで割ろう_2桁(20まで)÷1桁(横)_問題

名前：＿＿＿＿＿＿＿＿＿＿＿＿＿＿＿＿.

割り切れるまで計算してください

(01) 15÷4	(02) 6÷5	(03) 8÷5	(04) 11÷2
こたえ：	こたえ：	こたえ：	こたえ：

＿＿＿＿分＿＿＿＿秒

Copyright © Alpha.Inc All Rights Reserved.

割り切れるまで割ろう_2桁(20まで)÷1桁(横)_問題

名前：＿＿＿＿＿＿＿＿＿＿＿＿＿＿＿＿.

割り切れるまで計算してください

(01) 7÷5	(02) 18÷5	(03) 7÷8	(04) 9÷5
こたえ：	こたえ：	こたえ：	こたえ：

＿＿＿＿分＿＿＿＿秒

Copyright © Alpha.Inc All Rights Reserved.

割り切れるまで割ろう_2桁(20まで)÷1桁(横)_問題

名前：＿＿＿＿＿＿＿＿＿＿＿＿＿＿＿＿.

割り切れるまで計算してください

(01) 16÷5	(02) 17÷5	(03) 3÷4	(04) 20÷8
こたえ：	こたえ：	こたえ：	こたえ：

＿＿＿＿分＿＿＿＿秒

Copyright © Alpha.Inc All Rights Reserved.

割り切れるまで割ろう_2桁(20まで)÷1桁(横)_問題

名前：＿＿＿＿＿＿＿＿＿＿＿＿＿＿＿＿.

割り切れるまで計算してください

(01) 18÷8	(02) 1÷8	(03) 3÷6	(04) 3÷5
こたえ：	こたえ：	こたえ：	こたえ：

＿＿＿＿分＿＿＿＿秒

Copyright © Alpha.Inc All Rights Reserved.

割り切れるまで割ろう_2桁(20まで)÷1桁(横)_問題

名前：＿＿＿＿＿＿＿＿＿＿＿＿＿＿＿＿.

割り切れるまで計算してください

(01) 5÷4	(02) 13÷2	(03) 2÷5	(04) 6÷5
こたえ：	こたえ：	こたえ：	こたえ：

＿＿＿＿分＿＿＿＿秒

Copyright © Alpha.Inc All Rights Reserved.

割り切れるまで割ろう_2桁(20まで)÷1桁(横)_問題

名前：＿＿＿＿＿＿＿＿＿＿＿＿＿＿＿＿.

割り切れるまで計算してください

(01) 13÷2	(02) 18÷5	(03) 9÷6	(04) 14÷4
こたえ：	こたえ：	こたえ：	こたえ：

＿＿＿＿分＿＿＿＿秒

Copyright © Alpha.Inc All Rights Reserved.

割り切れるまで割ろう_2桁(20まで)÷1桁(横)_問題

名前：＿＿＿＿＿＿＿＿＿＿＿＿＿＿＿＿.

割り切れるまで計算してください

(01) 18÷5	(02) 3÷2	(03) 9÷6	(04) 4÷8
こたえ：	こたえ：	こたえ：	こたえ：

＿＿＿＿分＿＿＿＿秒

Copyright © Alpha.Inc All Rights Reserved.

割り切れるまで割ろう_2桁(20まで)÷1桁(横)_問題

名前：＿＿＿＿＿＿＿＿＿＿＿＿＿＿＿＿.

割り切れるまで計算してください

(01) 7÷2	(02) 15÷8	(03) 5÷2	(04) 1÷2
こたえ：	こたえ：	こたえ：	こたえ：

＿＿＿＿分＿＿＿＿秒

Copyright © Alpha.Inc All Rights Reserved.

割り切れるまで割ろう_2桁(20まで)÷1桁(横)_問題

名前：＿＿＿＿＿＿＿＿＿＿＿＿＿＿＿＿.

割り切れるまで計算してください

(01) 3÷2	(02) 17÷8	(03) 11÷5	(04) 9÷4
こたえ：	こたえ：	こたえ：	こたえ：

＿＿＿＿分＿＿＿＿秒

Copyright © Alpha.Inc All Rights Reserved.

割り切れるまで割ろう_2桁(20まで)÷1桁(横)_問題

名前：＿＿＿＿＿＿＿＿＿＿＿＿＿＿＿＿.

割り切れるまで計算してください

(01) 7÷2	(02) 9÷4	(03) 14÷5	(04) 15÷8
こたえ：	こたえ：	こたえ：	こたえ：

＿＿＿＿分＿＿＿＿秒

Copyright © Alpha.Inc All Rights Reserved.

割り切れるまで割ろう_2桁(20まで)÷1桁(横)_問題

名前：＿＿＿＿＿＿＿＿＿＿＿＿＿＿＿＿.

割り切れるまで計算してください

(01) 7÷8	(02) 17÷2	(03) 13÷4	(04) 12÷5
こたえ：	こたえ：	こたえ：	こたえ：

＿＿＿＿分＿＿＿＿秒

Copyright © Alpha.Inc All Rights Reserved.

割り切れるまで割ろう_2桁(20まで)÷1桁(横)_問題

名前：＿＿＿＿＿＿＿＿＿＿＿＿＿＿＿＿.

割り切れるまで計算してください

(01) 12÷8	(02) 14÷5	(03) 17÷4	(04) 6÷4
こたえ：	こたえ：	こたえ：	こたえ：

＿＿＿＿分＿＿＿＿秒

Copyright © Alpha.Inc All Rights Reserved.

割り切れるまで割ろう_2桁(20まで)÷1桁(横)_問題

名前：＿＿＿＿＿＿＿＿＿＿＿＿＿＿＿＿.

割り切れるまで計算してください

(01) 1÷8	(02) 16÷5	(03) 18÷5	(04) 20÷8
こたえ：	こたえ：	こたえ：	こたえ：

＿＿＿＿分＿＿＿＿秒

Copyright © Alpha.Inc All Rights Reserved.

割り切れるまで割ろう_2桁(20まで)÷1桁(横)_問題

名前：＿＿＿＿＿＿＿＿＿＿＿＿＿＿＿＿.

割り切れるまで計算してください

(01) 12÷5	(02) 6÷5	(03) 17÷4	(04) 1÷8
こたえ：	こたえ：	こたえ：	こたえ：

＿＿＿＿分＿＿＿＿秒

Copyright © Alpha.Inc All Rights Reserved.

割り切れるまで割ろう_2桁(20まで)÷1桁(横)_問題

名前：＿＿＿＿＿＿＿＿＿＿＿＿＿＿＿＿.

割り切れるまで計算してください

(01) 9÷2	(02) 11÷5	(03) 15÷6	(04) 3÷8
こたえ：	こたえ：	こたえ：	こたえ：

＿＿＿＿分＿＿＿＿秒

Copyright © Alpha.Inc All Rights Reserved.

割り切れるまで割ろう_2桁(20まで)÷1桁(横)_問題

名前：＿＿＿＿＿＿＿＿＿＿＿＿＿＿＿＿.

割り切れるまで計算してください

(01) 2÷8	(02) 5÷8	(03) 18÷4	(04) 7÷4
こたえ：	こたえ：	こたえ：	こたえ：

＿＿＿＿分＿＿＿＿秒

Copyright © Alpha.Inc All Rights Reserved.

割り切れるまで割ろう_2桁(20まで)÷1桁(横)_問題

名前：＿＿＿＿＿＿＿＿＿＿＿＿＿＿＿＿.

割り切れるまで計算してください

(01) 9÷8	(02) 13÷8	(03) 18÷4	(04) 15÷4
こたえ：	こたえ：	こたえ：	こたえ：

＿＿＿＿分＿＿＿＿秒

Copyright © Alpha.Inc All Rights Reserved.

割り切れるまで割ろう_2桁(20まで)÷1桁(横)_問題

名前：＿＿＿＿＿＿＿＿＿＿＿＿＿＿＿＿.

割り切れるまで計算してください

(01) 12÷5	(02) 1÷4	(03) 13÷2	(04) 11÷8
こたえ：	こたえ：	こたえ：	こたえ：

＿＿＿＿分＿＿＿＿秒

Copyright © Alpha.Inc All Rights Reserved.

割り切れるまで割ろう_2桁(20まで)÷1桁(横)_問題

名前：＿＿＿＿＿＿＿＿＿＿＿＿＿＿＿＿.

割り切れるまで計算してください

(01) 13÷2	(02) 17÷5	(03) 12÷5	(04) 19÷2
こたえ：	こたえ：	こたえ：	こたえ：

＿＿＿＿分＿＿＿＿秒

Copyright © Alpha.Inc All Rights Reserved.

割り切れるまで割ろう_2桁(20まで)÷1桁(横)_問題

名前：＿＿＿＿＿＿＿＿＿＿＿＿＿＿＿＿.

割り切れるまで計算してください

(01) 9÷6	(02) 17÷5	(03) 12÷5	(04) 14÷4
こたえ：	こたえ：	こたえ：	こたえ：

＿＿＿＿分＿＿＿＿秒

Copyright © Alpha.Inc All Rights Reserved.

割り切れるまで割ろう_2桁(20まで)÷1桁(横)_問題

名前：＿＿＿＿＿＿＿＿＿＿＿＿＿＿＿＿.

割り切れるまで計算してください

(01) 13÷4	(02) 17÷8	(03) 7÷8	(04) 12÷5
こたえ：	こたえ：	こたえ：	こたえ：

＿＿＿＿分＿＿＿＿秒

Copyright © Alpha.Inc All Rights Reserved.

割り切れるまで割ろう_2桁(20まで)÷1桁(横)_問題

名前：＿＿＿＿＿＿＿＿＿＿＿＿＿＿＿＿.

割り切れるまで計算してください

(01) 19÷4	(02) 13÷8	(03) 16÷5	(04) 18÷4
こたえ：	こたえ：	こたえ：	こたえ：

＿＿＿＿分＿＿＿＿秒

Copyright © Alpha.Inc All Rights Reserved.

割り切れるまで割ろう_2桁(20まで)÷1桁(横)_問題

名前：＿＿＿＿＿＿＿＿＿＿＿＿＿＿＿＿.

割り切れるまで計算してください

(01) 17÷2	(02) 17÷5	(03) 1÷5	(04) 13÷2
こたえ：	こたえ：	こたえ：	こたえ：

＿＿＿＿分＿＿＿＿秒

Copyright © Alpha.Inc All Rights Reserved.

割り切れるまで割ろう_2桁(20まで)÷1桁(横)_問題

名前：＿＿＿＿＿＿＿＿＿＿＿＿＿＿＿＿.

割り切れるまで計算してください

(01) 3÷6	(02) 7÷8	(03) 10÷8	(04) 13÷4
こたえ：	こたえ：	こたえ：	こたえ：

＿＿＿＿分＿＿＿＿秒

Copyright © Alpha.Inc All Rights Reserved.

割り切れるまで割ろう_2桁(20まで)÷1桁(横)_問題

名前：＿＿＿＿＿＿＿＿＿＿＿＿＿＿＿＿.

割り切れるまで計算してください

(01) 9÷4	(02) 20÷8	(03) 6÷8	(04) 19÷4
こたえ：	こたえ：	こたえ：	こたえ：

＿＿＿＿分＿＿＿＿秒

Copyright © Alpha.Inc All Rights Reserved.

割り切れるまで割ろう_2桁(20まで)÷1桁(横)_問題

名前：＿＿＿＿＿＿＿＿＿＿＿＿＿＿＿＿.

割り切れるまで計算してください

(01) 9÷4	(02) 1÷2	(03) 14÷5	(04) 6÷5
こたえ：	こたえ：	こたえ：	こたえ：

＿＿＿＿分＿＿＿＿秒

Copyright © Alpha.Inc All Rights Reserved.

割り切れるまで割ろう_2桁(20まで)÷1桁(横)_問題

名前：＿＿＿＿＿＿＿＿＿＿＿＿＿＿＿＿.

割り切れるまで計算してください

(01) 10÷8	(02) 2÷4	(03) 13÷8	(04) 9÷4
こたえ：	こたえ：	こたえ：	こたえ：

＿＿＿＿分＿＿＿＿秒

Copyright © Alpha.Inc All Rights Reserved.

割り切れるまで割ろう_2桁(20まで)÷1桁(横)_問題

名前：＿＿＿＿＿＿＿＿＿＿＿＿＿＿＿＿.

割り切れるまで計算してください

(01) 7÷2	(02) 2÷8	(03) 9÷4	(04) 3÷6
こたえ：	こたえ：	こたえ：	こたえ：

＿＿＿＿分＿＿＿＿秒

Copyright © Alpha.Inc All Rights Reserved.

割り切れるまで割ろう_2桁(20まで)÷1桁(横)_問題

名前：＿＿＿＿＿＿＿＿＿＿＿＿＿＿＿＿.

割り切れるまで計算してください

(01) 3÷5	(02) 7÷2	(03) 13÷5	(04) 19÷8
こたえ：	こたえ：	こたえ：	こたえ：

＿＿＿＿分＿＿＿＿秒

Copyright © Alpha.Inc All Rights Reserved.

割り切れるまで割ろう_2桁(20まで)÷1桁(横)_問題

名前：＿＿＿＿＿＿＿＿＿＿＿＿＿＿＿＿.

割り切れるまで計算してください

(01) 7÷8	(02) 4÷8	(03) 18÷8	(04) 2÷8
こたえ：	こたえ：	こたえ：	こたえ：

＿＿＿＿分＿＿＿＿秒

Copyright © Alpha.Inc All Rights Reserved.

割り切れるまで割ろう_2桁(20まで)÷1桁(横)_問題

名前：＿＿＿＿＿＿＿＿＿＿＿＿＿＿＿＿.

割り切れるまで計算してください

(01) 7÷5	(02) 1÷8	(03) 9÷6	(04) 9÷4
こたえ：	こたえ：	こたえ：	こたえ：

＿＿＿＿分＿＿＿＿秒

Copyright © Alpha.Inc All Rights Reserved.

割り切れるまで割ろう_2桁(20まで)÷1桁(横)_問題

名前：＿＿＿＿＿＿＿＿＿＿＿＿＿＿＿＿.

割り切れるまで計算してください

(01) 13÷8	(02) 3÷8	(03) 9÷8	(04) 14÷8
こたえ：	こたえ：	こたえ：	こたえ：

＿＿＿＿分＿＿＿＿秒

Copyright © Alpha.Inc All Rights Reserved.

割り切れるまで割ろう_2桁(20まで)÷1桁(横)_問題

名前：＿＿＿＿＿＿＿＿＿＿＿＿＿＿＿＿.

割り切れるまで計算してください

(01) 19÷5	(02) 8÷5	(03) 11÷4	(04) 1÷5
こたえ：	こたえ：	こたえ：	こたえ：

＿＿＿＿分＿＿＿＿秒

Copyright © Alpha.Inc All Rights Reserved.

割り切れるまで割ろう_2桁(20まで)÷1桁(横)_問題

名前：＿＿＿＿＿＿＿＿＿＿＿＿＿＿＿＿.

割り切れるまで計算してください

(01) 15÷6	(02) 9÷8	(03) 8÷5	(04) 9÷2
こたえ：	こたえ：	こたえ：	こたえ：

＿＿＿＿分＿＿＿＿秒

Copyright © Alpha.Inc All Rights Reserved.

割り切れるまで割ろう_2桁(20まで)÷1桁(横)_問題

名前：＿＿＿＿＿＿＿＿＿＿＿＿＿＿＿＿.

割り切れるまで計算してください

(01) 14÷4	(02) 12÷8	(03) 17÷5	(04) 11÷8
こたえ：	こたえ：	こたえ：	こたえ：

＿＿＿＿分＿＿＿＿秒

Copyright © Alpha.Inc All Rights Reserved.

割り切れるまで割ろう_2桁(20まで)÷1桁(横)_問題

名前：＿＿＿＿＿＿＿＿＿＿＿＿＿＿＿＿.

割り切れるまで計算してください

(01) 9÷2	(02) 7÷2	(03) 14÷4	(04) 1÷5
こたえ：	こたえ：	こたえ：	こたえ：

＿＿＿＿分＿＿＿＿秒

Copyright © Alpha.Inc All Rights Reserved.

割り切れるまで割ろう_2桁(20まで)÷1桁(横)_問題

名前：＿＿＿＿＿＿＿＿＿＿＿＿＿＿＿＿.

割り切れるまで計算してください

(01) 18÷5	(02) 17÷5	(03) 4÷8	(04) 14÷5
こたえ：	こたえ：	こたえ：	こたえ：

＿＿＿＿分＿＿＿＿秒

Copyright © Alpha.Inc All Rights Reserved.

割り切れるまで割ろう_2桁(20まで)÷1桁(横)_問題

名前：＿＿＿＿＿＿＿＿＿＿＿＿＿＿＿＿.

割り切れるまで計算してください

(01) 13÷8	(02) 2÷5	(03) 5÷4	(04) 14÷5
こたえ：	こたえ：	こたえ：	こたえ：

＿＿＿＿分＿＿＿＿秒

Copyright © Alpha.Inc All Rights Reserved.

割り切れるまで割ろう_2桁(20まで)÷1桁(横)_問題

名前：＿＿＿＿＿＿＿＿＿＿＿＿＿＿＿＿.

割り切れるまで計算してください

(01) 11÷5	(02) 3÷4	(03) 13÷4	(04) 6÷4
こたえ：	こたえ：	こたえ：	こたえ：

＿＿＿＿分＿＿＿＿秒

Copyright © Alpha.Inc All Rights Reserved.

割り切れるまで割ろう_2桁(20まで)÷1桁(横)_問題

名前：＿＿＿＿＿＿＿＿＿＿＿＿＿＿＿＿.

割り切れるまで計算してください

(01) 2÷4	(02) 9÷4	(03) 5÷8	(04) 6÷8
こたえ：	こたえ：	こたえ：	こたえ：

＿＿＿＿分＿＿＿＿秒

Copyright © Alpha.Inc All Rights Reserved.

割り切れるまで割ろう_2桁(20まで)÷1桁(横)_問題

名前：＿＿＿＿＿＿＿＿＿＿＿＿＿＿＿＿.

割り切れるまで計算してください

(01) 7÷5	(02) 9÷5	(03) 11÷4	(04) 9÷8
こたえ：	こたえ：	こたえ：	こたえ：

＿＿＿＿分＿＿＿＿秒

Copyright © Alpha.Inc All Rights Reserved.

割り切れるまで割ろう_2桁(20まで)÷1桁(横)_問題

名前：＿＿＿＿＿＿＿＿＿＿＿＿＿＿＿＿.

割り切れるまで計算してください

(01) 15÷2	(02) 5÷8	(03) 3÷6	(04) 17÷5
こたえ：	こたえ：	こたえ：	こたえ：

＿＿＿＿分＿＿＿＿秒

Copyright © Alpha.Inc All Rights Reserved.

割り切れるまで割ろう_2桁(20まで)÷1桁(横)_問題

名前：＿＿＿＿＿＿＿＿＿＿＿＿＿＿＿＿.

割り切れるまで計算してください

(01) 12÷5	(02) 13÷2	(03) 3÷2	(04) 3÷8
こたえ：	こたえ：	こたえ：	こたえ：

＿＿＿＿分＿＿＿＿秒

Copyright © Alpha.Inc All Rights Reserved.

割り切れるまで割ろう_2桁(20まで)÷1桁(横)_問題

名前：＿＿＿＿＿＿＿＿＿＿＿＿＿＿＿＿.

割り切れるまで計算してください

(01) 1÷2	(02) 11÷5	(03) 18÷5	(04) 9÷8
こたえ：	こたえ：	こたえ：	こたえ：

＿＿＿＿分＿＿＿＿秒

Copyright © Alpha.Inc All Rights Reserved.

割り切れるまで割ろう_2桁(20まで)÷1桁(横)_問題

名前：＿＿＿＿＿＿＿＿＿＿＿＿＿＿＿＿.

割り切れるまで計算してください

(01) 9÷6	(02) 5÷4	(03) 1÷2	(04) 16÷5
こたえ：	こたえ：	こたえ：	こたえ：

＿＿＿＿分＿＿＿＿秒

Copyright © Alpha.Inc All Rights Reserved.

割り切れるまで割ろう_2桁(20まで)÷1桁(横)_問題

名前：＿＿＿＿＿＿＿＿＿＿＿＿＿＿＿＿.

割り切れるまで計算してください

(01) 20÷8	(02) 9÷6	(03) 16÷5	(04) 4÷5
こたえ：	こたえ：	こたえ：	こたえ：

＿＿＿＿分＿＿＿＿秒

Copyright © Alpha.Inc All Rights Reserved.

割り切れるまで割ろう_2桁(20まで)÷1桁(横)_問題

名前：＿＿＿＿＿＿＿＿＿＿＿＿＿＿＿＿.

割り切れるまで計算してください

(01) 3÷8	(02) 7÷4	(03) 16÷5	(04) 13÷8
こたえ：	こたえ：	こたえ：	こたえ：

＿＿＿＿分＿＿＿＿秒

Copyright © Alpha.Inc All Rights Reserved.

割り切れるまで割ろう_2桁(20まで)÷1桁(横)_問題

名前：＿＿＿＿＿＿＿＿＿＿＿＿＿＿＿＿.

割り切れるまで計算してください

(01) 19÷5	(02) 15÷8	(03) 11÷8	(04) 7÷8
こたえ：	こたえ：	こたえ：	こたえ：

＿＿＿＿分＿＿＿＿秒

Copyright © Alpha.Inc All Rights Reserved.

割り切れるまで割ろう_2桁(20まで)÷1桁(横)_問題

名前：＿＿＿＿＿＿＿＿＿＿＿＿＿＿＿＿.

割り切れるまで計算してください

(01) 9÷6	(02) 8÷5	(03) 5÷4	(04) 9÷4
こたえ：	こたえ：	こたえ：	こたえ：

＿＿＿＿分＿＿＿＿秒

Copyright © Alpha.Inc All Rights Reserved.

割り切れるまで割ろう_2桁(20まで)÷1桁(横)_問題

名前：＿＿＿＿＿＿＿＿＿＿＿＿＿＿＿＿.

割り切れるまで計算してください

(01) 2÷8	(02) 13÷2	(03) 10÷8	(04) 2÷4
こたえ：	こたえ：	こたえ：	こたえ：

＿＿＿＿分＿＿＿＿秒

Copyright © Alpha.Inc All Rights Reserved.

割り切れるまで割ろう_2桁(20まで)÷1桁(横)_問題

名前：＿＿＿＿＿＿＿＿＿＿＿＿＿＿＿＿.

割り切れるまで計算してください

(01) 19÷5	(02) 2÷5	(03) 14÷8	(04) 1÷2
こたえ：	こたえ：	こたえ：	こたえ：

＿＿＿＿分＿＿＿＿秒

Copyright © Alpha.Inc All Rights Reserved.

割り切れるまで割ろう_2桁(20まで)÷1桁(横)_問題

名前：＿＿＿＿＿＿＿＿＿＿＿＿＿＿＿＿.

割り切れるまで計算してください

(01) 11÷5	(02) 3÷5	(03) 20÷8	(04) 18÷4
こたえ：	こたえ：	こたえ：	こたえ：

＿＿＿＿分＿＿＿＿秒

Copyright © Alpha.Inc All Rights Reserved.

割り切れるまで割ろう_2桁(20まで)÷1桁(横)_問題

名前：＿＿＿＿＿＿＿＿＿＿＿＿＿＿＿＿.

割り切れるまで計算してください

(01) 7÷5	(02) 3÷2	(03) 15÷8	(04) 16÷5
こたえ：	こたえ：	こたえ：	こたえ：

＿＿＿＿分＿＿＿＿秒

Copyright © Alpha.Inc All Rights Reserved.

割り切れるまで割ろう_2桁(20まで)÷1桁(横)_問題

名前：＿＿＿＿＿＿＿＿＿＿＿＿＿＿＿＿.

割り切れるまで計算してください

(01) 9÷5	(02) 17÷8	(03) 5÷8	(04) 1÷5
こたえ：	こたえ：	こたえ：	こたえ：

＿＿＿＿分＿＿＿＿秒

Copyright © Alpha.Inc All Rights Reserved.

割り切れるまで割ろう_2桁(20まで)÷1桁(横)_問題

名前：＿＿＿＿＿＿＿＿＿＿＿＿＿＿＿＿.

割り切れるまで計算してください

(01) 16÷5	(02) 9÷8	(03) 1÷8	(04) 11÷8
こたえ：	こたえ：	こたえ：	こたえ：

＿＿＿＿分＿＿＿＿秒

Copyright © Alpha.Inc All Rights Reserved.

割り切れるまで割ろう_2桁(20まで)÷1桁(横)_問題

名前：＿＿＿＿＿＿＿＿＿＿＿＿＿＿＿＿.

割り切れるまで計算してください

(01) 15÷2	(02) 14÷8	(03) 18÷8	(04) 17÷2
こたえ：	こたえ：	こたえ：	こたえ：

＿＿＿＿分＿＿＿＿秒

Copyright © Alpha.Inc All Rights Reserved.

割り切れるまで割ろう_2桁(20まで)÷1桁(横)_問題

名前：＿＿＿＿＿＿＿＿＿＿＿＿＿＿＿＿.

割り切れるまで計算してください

(01) 1÷8	(02) 11÷4	(03) 14÷5	(04) 9÷6
こたえ：	こたえ：	こたえ：	こたえ：

＿＿＿＿分＿＿＿＿秒

Copyright © Alpha.Inc All Rights Reserved.

割り切れるまで割ろう_2桁(20まで)÷1桁(横)_問題

名前：＿＿＿＿＿＿＿＿＿＿＿＿＿＿＿＿.

割り切れるまで計算してください

(01) 9÷5	(02) 3÷4	(03) 1÷2	(04) 17÷2
こたえ：	こたえ：	こたえ：	こたえ：

＿＿＿＿分＿＿＿＿秒

Copyright © Alpha.Inc All Rights Reserved.

割り切れるまで割ろう_2桁(20まで)÷1桁(横)_問題

名前：＿＿＿＿＿＿＿＿＿＿＿＿＿＿＿＿.

割り切れるまで計算してください

(01) 11÷2	(02) 2÷5	(03) 19÷8	(04) 9÷2
こたえ：	こたえ：	こたえ：	こたえ：

＿＿＿＿分＿＿＿＿秒

Copyright © Alpha.Inc All Rights Reserved.

割り切れるまで割ろう_2桁(20まで)÷1桁(横)_問題

名前：＿＿＿＿＿＿＿＿＿＿＿＿＿＿＿＿.

割り切れるまで計算してください

(01) 19÷4	(02) 3÷5	(03) 11÷4	(04) 7÷5
こたえ：	こたえ：	こたえ：	こたえ：

＿＿＿＿分＿＿＿＿秒

Copyright © Alpha.Inc All Rights Reserved.

割り切れるまで割ろう_2桁(20まで)÷1桁(横)_問題

名前：＿＿＿＿＿＿＿＿＿＿＿＿＿＿＿＿.

割り切れるまで計算してください

(01) 11÷5	(02) 2÷8	(03) 16÷5	(04) 1÷4
こたえ：	こたえ：	こたえ：	こたえ：

＿＿＿＿分＿＿＿＿秒

Copyright © Alpha.Inc All Rights Reserved.

割り切れるまで割ろう_2桁(20まで)÷1桁(横)_問題

名前：＿＿＿＿＿＿＿＿＿＿＿＿＿＿＿＿.

割り切れるまで計算してください

(01) 11÷4	(02) 9÷4	(03) 9÷5	(04) 3÷8
こたえ：	こたえ：	こたえ：	こたえ：

＿＿＿＿分＿＿＿＿秒

Copyright © Alpha.Inc All Rights Reserved.

割り切れるまで割ろう_2桁(20まで)÷1桁(横)_問題

名前：＿＿＿＿＿＿＿＿＿＿＿＿＿＿＿＿.

割り切れるまで計算してください

(01) 13÷4	(02) 18÷8	(03) 11÷4	(04) 3÷2
こたえ：	こたえ：	こたえ：	こたえ：

＿＿＿＿分＿＿＿＿秒

Copyright © Alpha.Inc All Rights Reserved.

割り切れるまで割ろう_2桁(20まで)÷1桁(横)_問題

名前：＿＿＿＿＿＿＿＿＿＿＿＿＿＿＿＿.

割り切れるまで計算してください

(01) 7÷4	(02) 15÷2	(03) 6÷8	(04) 19÷4
こたえ：	こたえ：	こたえ：	こたえ：

＿＿＿＿分＿＿＿＿秒

Copyright © Alpha.Inc All Rights Reserved.

割り切れるまで割ろう_2桁(20まで)÷1桁(横)_問題

名前：＿＿＿＿＿＿＿＿＿＿＿＿＿＿＿＿.

割り切れるまで計算してください

(01) 18÷8	(02) 19÷2	(03) 5÷2	(04) 15÷4
こたえ：	こたえ：	こたえ：	こたえ：

＿＿＿＿分＿＿＿＿秒

Copyright © Alpha.Inc All Rights Reserved.

割り切れるまで割ろう_2桁(20まで)÷1桁(横)_問題

名前：＿＿＿＿＿＿＿＿＿＿＿＿＿＿＿＿.

割り切れるまで計算してください

(01) 19÷4	(02) 12÷8	(03) 5÷4	(04) 14÷5
こたえ：	こたえ：	こたえ：	こたえ：

＿＿＿＿分＿＿＿＿秒

Copyright © Alpha.Inc All Rights Reserved.

割り切れるまで割ろう_2桁(20まで)÷1桁(横)_問題

名前：＿＿＿＿＿＿＿＿＿＿＿＿＿＿＿＿.

割り切れるまで計算してください

(01) 10÷4	(02) 6÷5	(03) 1÷5	(04) 3÷5
こたえ：	こたえ：	こたえ：	こたえ：

＿＿＿＿分＿＿＿＿秒

Copyright © Alpha.Inc All Rights Reserved.

割り切れるまで割ろう_2桁(20まで)÷1桁(横)_問題

名前：＿＿＿＿＿＿＿＿＿＿＿＿＿＿＿＿.

割り切れるまで計算してください

(01) 17÷4	(02) 15÷6	(03) 1÷5	(04) 10÷8
こたえ：	こたえ：	こたえ：	こたえ：

＿＿＿＿分＿＿＿＿秒

Copyright © Alpha.Inc All Rights Reserved.

割り切れるまで割ろう_2桁(20まで)÷1桁(横)_問題

名前：＿＿＿＿＿＿＿＿＿＿＿＿＿＿＿＿.

割り切れるまで計算してください

(01) 2÷8	(02) 13÷4	(03) 9÷2	(04) 8÷5
こたえ：	こたえ：	こたえ：	こたえ：

＿＿＿＿分＿＿＿＿秒

Copyright © Alpha.Inc All Rights Reserved.

割り切れるまで割ろう_2桁(20まで)÷1桁(横)_問題

名前：＿＿＿＿＿＿＿＿＿＿＿＿＿＿＿＿.

割り切れるまで計算してください

(01) 4÷5	(02) 13÷4	(03) 17÷2	(04) 14÷4
こたえ：	こたえ：	こたえ：	こたえ：

＿＿＿＿分＿＿＿＿秒

Copyright © Alpha.Inc All Rights Reserved.

割り切れるまで割ろう_2桁(20まで)÷1桁(横)_問題

名前：＿＿＿＿＿＿＿＿＿＿＿＿＿＿＿＿.

割り切れるまで計算してください

(01) 3÷4	(02) 14÷4	(03) 11÷8	(04) 2÷5
こたえ：	こたえ：	こたえ：	こたえ：

＿＿＿＿分＿＿＿＿秒

Copyright © Alpha.Inc All Rights Reserved.

割り切れるまで割ろう_2桁(20まで)÷1桁(横)_問題

名前：＿＿＿＿＿＿＿＿＿＿＿＿＿＿＿＿.

割り切れるまで計算してください

(01) 11÷5	(02) 2÷8	(03) 1÷2	(04) 15÷2
こたえ：	こたえ：	こたえ：	こたえ：

＿＿＿＿分＿＿＿＿秒

Copyright © Alpha.Inc All Rights Reserved.

割り切れるまで割ろう_2桁(20まで)÷1桁(横)_問題

名前：＿＿＿＿＿＿＿＿＿＿＿＿＿＿＿＿.

割り切れるまで計算してください

(01) 16÷5	(02) 14÷8	(03) 10÷8	(04) 19÷8
こたえ：	こたえ：	こたえ：	こたえ：

＿＿＿＿分＿＿＿＿秒

Copyright © Alpha.Inc All Rights Reserved.

割り切れるまで割ろう_2桁(20まで)÷1桁(横)_問題

名前：＿＿＿＿＿＿＿＿＿＿＿＿＿＿＿＿.

割り切れるまで計算してください

(01) 20÷8	(02) 15÷2	(03) 6÷8	(04) 7÷2
こたえ：	こたえ：	こたえ：	こたえ：

＿＿＿＿分＿＿＿＿秒

Copyright © Alpha.Inc All Rights Reserved.

割り切れるまで割ろう_2桁(20まで)÷1桁(横)_問題

名前：＿＿＿＿＿＿＿＿＿＿＿＿＿＿＿＿.

割り切れるまで計算してください

(01) 13÷5	(02) 15÷2	(03) 3÷2	(04) 7÷2
こたえ：	こたえ：	こたえ：	こたえ：

＿＿＿＿分＿＿＿＿秒

Copyright © Alpha.Inc All Rights Reserved.

割り切れるまで割ろう_2桁(20まで)÷1桁(横)_問題

名前：＿＿＿＿＿＿＿＿＿＿＿＿＿＿＿＿.

割り切れるまで計算してください

(01) 4÷8	(02) 1÷2	(03) 19÷8	(04) 5÷8
こたえ：	こたえ：	こたえ：	こたえ：

＿＿＿＿分＿＿＿＿秒

Copyright © Alpha.Inc All Rights Reserved.

割り切れるまで割ろう_2桁(20まで)÷1桁(横)_問題

名前：＿＿＿＿＿＿＿＿＿＿＿＿＿＿＿＿.

割り切れるまで計算してください

(01) 12÷5	(02) 15÷8	(03) 4÷8	(04) 3÷2
こたえ：	こたえ：	こたえ：	こたえ：

＿＿＿＿分＿＿＿＿秒

Copyright © Alpha.Inc All Rights Reserved.

割り切れるまで割ろう_2桁(20まで)÷1桁(横)_問題

名前：＿＿＿＿＿＿＿＿＿＿＿＿＿＿＿＿.

割り切れるまで計算してください

(01) 10÷8	(02) 15÷4	(03) 19÷5	(04) 2÷5
こたえ：	こたえ：	こたえ：	こたえ：

＿＿＿＿分＿＿＿＿秒

Copyright © Alpha.Inc All Rights Reserved.

割り切れるまで割ろう_2桁(20まで)÷1桁(横)_問題

名前：＿＿＿＿＿＿＿＿＿＿＿＿＿＿＿＿.

割り切れるまで計算してください

(01) 14÷5	(02) 13÷4	(03) 11÷8	(04) 7÷2
こたえ：	こたえ：	こたえ：	こたえ：

＿＿＿＿分＿＿＿＿秒

Copyright © Alpha.Inc All Rights Reserved.

割り切れるまで割ろう_2桁(20まで)÷1桁(横)_問題

名前：＿＿＿＿＿＿＿＿＿＿＿＿＿＿＿＿.

割り切れるまで計算してください

(01) 2÷5	(02) 14÷4	(03) 7÷2	(04) 13÷5
こたえ：	こたえ：	こたえ：	こたえ：

＿＿＿＿分＿＿＿＿秒

Copyright © Alpha.Inc All Rights Reserved.

割り切れるまで割ろう_2桁(20まで)÷1桁(横)_問題

名前：＿＿＿＿＿＿＿＿＿＿＿＿＿＿＿＿.

割り切れるまで計算してください

(01) 15÷8	(02) 19÷2	(03) 7÷4	(04) 11÷4
こたえ：	こたえ：	こたえ：	こたえ：

＿＿＿＿分＿＿＿＿秒

Copyright © Alpha.Inc All Rights Reserved.

割り切れるまで割ろう_2桁(20まで)÷1桁(横)_問題

名前：＿＿＿＿＿＿＿＿＿＿＿＿＿＿＿＿.

割り切れるまで計算してください

(01) 17÷2	(02) 12÷8	(03) 6÷4	(04) 9÷5
こたえ：	こたえ：	こたえ：	こたえ：

＿＿＿＿分＿＿＿＿秒

Copyright © Alpha.Inc All Rights Reserved.

割り切れるまで割ろう_2桁(20まで)÷1桁(横)_問題

名前：＿＿＿＿＿＿＿＿＿＿＿＿＿＿＿＿.

割り切れるまで計算してください

(01) 11÷4	(02) 18÷5	(03) 9÷5	(04) 7÷5
こたえ：	こたえ：	こたえ：	こたえ：

＿＿＿＿分＿＿＿＿秒

Copyright © Alpha.Inc All Rights Reserved.

割り切れるまで割ろう_2桁(20まで)÷1桁(横)_問題

名前：＿＿＿＿＿＿＿＿＿＿＿＿＿＿＿＿.

割り切れるまで計算してください

(01) 11÷2	(02) 2÷5	(03) 19÷4	(04) 16÷5
こたえ：	こたえ：	こたえ：	こたえ：

＿＿＿＿分＿＿＿＿秒

Copyright © Alpha.Inc All Rights Reserved.

割り切れるまで割ろう_2桁(20まで)÷1桁(横)_問題

名前：＿＿＿＿＿＿＿＿＿＿＿＿＿＿＿＿.

割り切れるまで計算してください

(01) 1÷2	(02) 20÷8	(03) 18÷8	(04) 14÷8
こたえ：	こたえ：	こたえ：	こたえ：

＿＿＿＿分＿＿＿＿秒

Copyright © Alpha.Inc All Rights Reserved.

割り切れるまで割ろう_2桁(20まで)÷1桁(横)_問題

名前：＿＿＿＿＿＿＿＿＿＿＿＿＿＿＿＿.

割り切れるまで計算してください

(01) 7÷4	(02) 18÷5	(03) 7÷2	(04) 5÷4
こたえ：	こたえ：	こたえ：	こたえ：

＿＿＿＿分＿＿＿＿秒

Copyright © Alpha.Inc All Rights Reserved.

割り切れるまで割ろう_2桁(20まで)÷1桁(横)_問題

名前：＿＿＿＿＿＿＿＿＿＿＿＿＿＿＿＿.

割り切れるまで計算してください

(01) 10÷8	(02) 18÷8	(03) 11÷4	(04) 15÷2
こたえ：	こたえ：	こたえ：	こたえ：

＿＿＿＿分＿＿＿＿秒

Copyright © Alpha.Inc All Rights Reserved.

割り切れるまで割ろう_2桁(20まで)÷1桁(横)_問題

名前：＿＿＿＿＿＿＿＿＿＿＿＿＿＿＿＿.

割り切れるまで計算してください

(01) 5÷2	(02) 7÷5	(03) 13÷5	(04) 15÷2
こたえ：	こたえ：	こたえ：	こたえ：

＿＿＿＿分＿＿＿＿秒

Copyright © Alpha.Inc All Rights Reserved.

割り切れるまで割ろう_2桁(20まで)÷1桁(横)_問題

名前：＿＿＿＿＿＿＿＿＿＿＿＿＿＿＿＿.

割り切れるまで計算してください

(01) 7÷5	(02) 14÷5	(03) 20÷8	(04) 16÷5
こたえ：	こたえ：	こたえ：	こたえ：

＿＿＿＿分＿＿＿＿秒

Copyright © Alpha.Inc All Rights Reserved.

割り切れるまで割ろう_2桁(20まで)÷1桁(横)_問題

名前：＿＿＿＿＿＿＿＿＿＿＿＿＿＿＿＿.

割り切れるまで計算してください

(01) 3÷4	(02) 19÷5	(03) 20÷8	(04) 14÷4
こたえ：	こたえ：	こたえ：	こたえ：

＿＿＿＿分＿＿＿＿秒

Copyright © Alpha.Inc All Rights Reserved.

割り切れるまで割ろう_2桁(20まで)÷1桁(横)_問題

名前：＿＿＿＿＿＿＿＿＿＿＿＿＿＿＿＿.

割り切れるまで計算してください

(01) 4÷8	(02) 20÷8	(03) 17÷4	(04) 7÷2
こたえ：	こたえ：	こたえ：	こたえ：

＿＿＿＿分＿＿＿＿秒

Copyright © Alpha.Inc All Rights Reserved.

割り切れるまで割ろう_2桁(20まで)÷1桁(横)_問題

名前：＿＿＿＿＿＿＿＿＿＿＿＿＿＿＿＿.

割り切れるまで計算してください

(01) 20÷8	(02) 9÷8	(03) 9÷5	(04) 2÷4
こたえ：	こたえ：	こたえ：	こたえ：

＿＿＿＿分＿＿＿＿秒

Copyright © Alpha.Inc All Rights Reserved.

割り切れるまで割ろう_2桁(20まで)÷1桁(横)_問題

名前：＿＿＿＿＿＿＿＿＿＿＿＿＿＿＿＿.

割り切れるまで計算してください

(01) 15÷8	(02) 9÷2	(03) 5÷4	(04) 20÷8
こたえ：	こたえ：	こたえ：	こたえ：

＿＿＿＿分＿＿＿＿秒

Copyright © Alpha.Inc All Rights Reserved.

割り切れるまで割ろう_2桁(20まで)÷1桁(横)_問題

名前：＿＿＿＿＿＿＿＿＿＿＿＿＿＿＿＿.

割り切れるまで計算してください

(01) 1÷4	(02) 14÷4	(03) 15÷4	(04) 6÷4
こたえ：	こたえ：	こたえ：	こたえ：

＿＿＿＿分＿＿＿＿秒

Copyright © Alpha.Inc All Rights Reserved.

割り切れるまで割ろう_2桁(20まで)÷1桁(横)_問題

名前：＿＿＿＿＿＿＿＿＿＿＿＿＿＿＿＿.

割り切れるまで計算してください

(01) 10÷8	(02) 8÷5	(03) 17÷2	(04) 4÷5
こたえ：	こたえ：	こたえ：	こたえ：

＿＿＿＿分＿＿＿＿秒

Copyright © Alpha.Inc All Rights Reserved.

割り切れるまで割ろう_2桁(20まで)÷1桁(横)_問題

名前：＿＿＿＿＿＿＿＿＿＿＿＿＿＿＿＿.

割り切れるまで計算してください

(01) 19÷4	(02) 15÷2	(03) 11÷2	(04) 19÷2
こたえ：	こたえ：	こたえ：	こたえ：

＿＿＿＿分＿＿＿＿秒

111/200

Copyright © Alpha.Inc All Rights Reserved.

割り切れるまで割ろう_2桁(20まで)÷1桁(横)_問題

名前：＿＿＿＿＿＿＿＿＿＿＿＿＿＿＿＿.

割り切れるまで計算してください

(01) 17÷4	(02) 5÷2	(03) 15÷6	(04) 2÷4
こたえ：	こたえ：	こたえ：	こたえ：

＿＿＿＿分＿＿＿＿秒

Copyright © Alpha.Inc All Rights Reserved.

割り切れるまで割ろう_2桁(20まで)÷1桁(横)_問題

名前：＿＿＿＿＿＿＿＿＿＿＿＿＿＿＿＿.

割り切れるまで計算してください

(01) 3÷8	(02) 20÷8	(03) 15÷8	(04) 10÷4
こたえ：	こたえ：	こたえ：	こたえ：

＿＿＿＿分＿＿＿＿秒

Copyright © Alpha.Inc All Rights Reserved.

割り切れるまで割ろう_2桁(20まで)÷1桁(横)_問題

名前：＿＿＿＿＿＿＿＿＿＿＿＿＿＿＿＿.

割り切れるまで計算してください

(01) 15÷2	(02) 14÷4	(03) 7÷2	(04) 13÷5
こたえ：	こたえ：	こたえ：	こたえ：

＿＿＿＿分＿＿＿＿秒

Copyright © Alpha.Inc All Rights Reserved.

割り切れるまで割ろう_2桁(20まで)÷1桁(横)_問題

名前：＿＿＿＿＿＿＿＿＿＿＿＿＿＿＿＿.

割り切れるまで計算してください

(01) 19÷4	(02) 7÷8	(03) 6÷4	(04) 9÷8
こたえ：	こたえ：	こたえ：	こたえ：

＿＿＿＿分＿＿＿＿秒

Copyright © Alpha.Inc All Rights Reserved.

割り切れるまで割ろう_2桁(20まで)÷1桁(横)_問題

名前：＿＿＿＿＿＿＿＿＿＿＿＿＿＿＿＿.

割り切れるまで計算してください

(01) 19÷5	(02) 5÷8	(03) 1÷4	(04) 11÷8
こたえ：	こたえ：	こたえ：	こたえ：

＿＿＿＿分＿＿＿＿秒

Copyright © Alpha.Inc All Rights Reserved.

割り切れるまで割ろう_2桁(20まで)÷1桁(横)_問題

名前：＿＿＿＿＿＿＿＿＿＿＿＿＿＿＿＿.

割り切れるまで計算してください

(01) 1÷8	(02) 1÷2	(03) 20÷8	(04) 5÷4
こたえ：	こたえ：	こたえ：	こたえ：

＿＿＿＿分＿＿＿＿秒

Copyright © Alpha.Inc All Rights Reserved.

割り切れるまで割ろう_2桁(20まで)÷1桁(横)_問題

名前：＿＿＿＿＿＿＿＿＿＿＿＿＿＿＿＿.

割り切れるまで計算してください

(01) 13÷5	(02) 9÷5	(03) 15÷2	(04) 5÷8
こたえ：	こたえ：	こたえ：	こたえ：

＿＿＿＿分＿＿＿＿秒

Copyright © Alpha.Inc All Rights Reserved.

割り切れるまで割ろう_2桁(20まで)÷1桁(横)_問題

名前：＿＿＿＿＿＿＿＿＿＿＿＿＿＿＿＿.

割り切れるまで計算してください

(01) 9÷4	(02) 17÷2	(03) 15÷8	(04) 4÷8
こたえ：	こたえ：	こたえ：	こたえ：

＿＿＿＿分＿＿＿＿秒

Copyright © Alpha.Inc All Rights Reserved.

割り切れるまで割ろう_2桁(20まで)÷1桁(横)_問題

名前：＿＿＿＿＿＿＿＿＿＿＿＿＿＿＿＿.

割り切れるまで計算してください

(01) 19÷8	(02) 20÷8	(03) 11÷2	(04) 15÷2
こたえ：	こたえ：	こたえ：	こたえ：

＿＿＿＿分＿＿＿＿秒

Copyright © Alpha.Inc All Rights Reserved.

割り切れるまで割ろう_2桁(20まで)÷1桁(横)_問題

名前：＿＿＿＿＿＿＿＿＿＿＿＿＿＿＿＿.

割り切れるまで計算してください

(01) 11÷2	(02) 14÷8	(03) 7÷8	(04) 19÷2
こたえ：	こたえ：	こたえ：	こたえ：

＿＿＿＿分＿＿＿＿秒

Copyright © Alpha.Inc All Rights Reserved.

割り切れるまで割ろう_2桁(20まで)÷1桁(横)_問題

名前：＿＿＿＿＿＿＿＿＿＿＿＿＿＿＿＿.

割り切れるまで計算してください

(01) 10÷4	(02) 9÷4	(03) 14÷4	(04) 15÷2
こたえ：	こたえ：	こたえ：	こたえ：

＿＿＿＿分＿＿＿＿秒

Copyright © Alpha.Inc All Rights Reserved.

割り切れるまで割ろう_2桁(20まで)÷1桁(横)_問題

名前：＿＿＿＿＿＿＿＿＿＿＿＿＿＿＿＿.

割り切れるまで計算してください

(01) 11÷5	(02) 8÷5	(03) 7÷5	(04) 3÷6
こたえ：	こたえ：	こたえ：	こたえ：

＿＿＿＿分＿＿＿＿秒

Copyright © Alpha.Inc All Rights Reserved.

割り切れるまで割ろう_2桁(20まで)÷1桁(横)_問題

名前：＿＿＿＿＿＿＿＿＿＿＿＿＿＿＿＿.

割り切れるまで計算してください

(01) 10÷4	(02) 3÷6	(03) 9÷4	(04) 13÷2
こたえ：	こたえ：	こたえ：	こたえ：

＿＿＿＿分＿＿＿＿秒

Copyright © Alpha.Inc All Rights Reserved.

割り切れるまで割ろう_2桁(20まで)÷1桁(横)_問題

名前：＿＿＿＿＿＿＿＿＿＿＿＿＿＿＿＿.

割り切れるまで計算してください

(01) 10÷4	(02) 6÷4	(03) 14÷4	(04) 1÷8
こたえ：	こたえ：	こたえ：	こたえ：

＿＿＿＿分＿＿＿＿秒

Copyright © Alpha.Inc All Rights Reserved.

割り切れるまで割ろう_2桁(20まで)÷1桁(横)_問題

名前：＿＿＿＿＿＿＿＿＿＿＿＿＿＿＿＿.

割り切れるまで計算してください

(01) 13÷4	(02) 7÷2	(03) 3÷2	(04) 8÷5
こたえ：	こたえ：	こたえ：	こたえ：

＿＿＿＿分＿＿＿＿秒

Copyright © Alpha.Inc All Rights Reserved.

割り切れるまで割ろう_2桁(20まで)÷1桁(横)_問題

名前：＿＿＿＿＿＿＿＿＿＿＿＿＿＿＿＿.

割り切れるまで計算してください

(01) 11÷4	(02) 3÷4	(03) 1÷5	(04) 4÷8
こたえ：	こたえ：	こたえ：	こたえ：

＿＿＿＿分＿＿＿＿秒

Copyright © Alpha.Inc All Rights Reserved.

割り切れるまで割ろう_2桁(20まで)÷1桁(横)_問題

名前：＿＿＿＿＿＿＿＿＿＿＿＿＿＿＿＿.

割り切れるまで計算してください

(01) 14÷4	(02) 15÷8	(03) 12÷8	(04) 18÷4
こたえ：	こたえ：	こたえ：	こたえ：

＿＿＿＿分＿＿＿＿秒

Copyright © Alpha.Inc All Rights Reserved.

割り切れるまで割ろう_2桁(20まで)÷1桁(横)_問題

名前：＿＿＿＿＿＿＿＿＿＿＿＿＿＿＿＿.

割り切れるまで計算してください

(01) 9÷5	(02) 2÷5	(03) 15÷6	(04) 7÷4
こたえ：	こたえ：	こたえ：	こたえ：

＿＿＿＿分＿＿＿＿秒

Copyright © Alpha.Inc All Rights Reserved.

割り切れるまで割ろう_2桁(20まで)÷1桁(横)_問題

名前：＿＿＿＿＿＿＿＿＿＿＿＿＿＿＿＿.

割り切れるまで計算してください

(01) 1÷2	(02) 13÷8	(03) 10÷8	(04) 3÷4
こたえ：	こたえ：	こたえ：	こたえ：

＿＿＿＿分＿＿＿＿秒

Copyright © Alpha.Inc All Rights Reserved.

割り切れるまで割ろう_2桁(20まで)÷1桁(横)_問題

名前：＿＿＿＿＿＿＿＿＿＿＿＿＿＿＿＿.

割り切れるまで計算してください

(01) 3÷2	(02) 17÷5	(03) 9÷8	(04) 13÷8
こたえ：	こたえ：	こたえ：	こたえ：

＿＿＿＿分＿＿＿＿秒

Copyright © Alpha.Inc All Rights Reserved.

割り切れるまで割ろう_2桁(20まで)÷1桁(横)_問題

名前：＿＿＿＿＿＿＿＿＿＿＿＿＿＿＿＿.

割り切れるまで計算してください

(01) 19÷2	(02) 14÷4	(03) 3÷5	(04) 19÷5
こたえ：	こたえ：	こたえ：	こたえ：

＿＿＿＿分＿＿＿＿秒

Copyright © Alpha.Inc All Rights Reserved.

割り切れるまで割ろう_2桁(20まで)÷1桁(横)_問題

名前：＿＿＿＿＿＿＿＿＿＿＿＿＿＿＿＿.

割り切れるまで計算してください

(01) 10÷8	(02) 6÷4	(03) 19÷2	(04) 14÷8
こたえ：	こたえ：	こたえ：	こたえ：

＿＿＿＿分＿＿＿＿秒

Copyright © Alpha.Inc All Rights Reserved.

割り切れるまで割ろう_2桁(20まで)÷1桁(横)_問題

名前：＿＿＿＿＿＿＿＿＿＿＿＿＿＿＿＿.

割り切れるまで計算してください

(01) 1÷2	(02) 10÷4	(03) 13÷5	(04) 7÷2
こたえ：	こたえ：	こたえ：	こたえ：

＿＿＿＿分＿＿＿＿秒

Copyright © Alpha.Inc All Rights Reserved.

割り切れるまで割ろう_2桁(20まで)÷1桁(横)_問題

名前：＿＿＿＿＿＿＿＿＿＿＿＿＿＿＿＿.

割り切れるまで計算してください

(01) 15÷4	(02) 19÷4	(03) 5÷4	(04) 12÷5
こたえ：	こたえ：	こたえ：	こたえ：

＿＿＿＿分＿＿＿＿秒

Copyright © Alpha.Inc All Rights Reserved.

割り切れるまで割ろう_2桁(20まで)÷1桁(横)_問題

名前：＿＿＿＿＿＿＿＿＿＿＿＿＿＿＿＿.

割り切れるまで計算してください

(01) 18÷8	(02) 7÷8	(03) 19÷2	(04) 9÷5
こたえ：	こたえ：	こたえ：	こたえ：

＿＿＿＿分＿＿＿＿秒

Copyright © Alpha.Inc All Rights Reserved.

割り切れるまで割ろう_2桁(20まで)÷1桁(横)_問題

名前：＿＿＿＿＿＿＿＿＿＿＿＿＿＿＿＿.

割り切れるまで計算してください

(01) 3÷2	(02) 13÷2	(03) 1÷4	(04) 14÷8
こたえ：	こたえ：	こたえ：	こたえ：

＿＿＿＿分＿＿＿＿秒

Copyright © Alpha.Inc All Rights Reserved.

割り切れるまで割ろう_2桁(20まで)÷1桁(横)_問題

名前：＿＿＿＿＿＿＿＿＿＿＿＿＿＿＿＿.

割り切れるまで計算してください

(01) 16÷5	(02) 2÷5	(03) 7÷5	(04) 5÷2
こたえ：	こたえ：	こたえ：	こたえ：

＿＿＿＿分＿＿＿＿秒

Copyright © Alpha.Inc All Rights Reserved.

割り切れるまで割ろう_2桁(20まで)÷1桁(横)_問題

名前：＿＿＿＿＿＿＿＿＿＿＿＿＿＿＿＿.

割り切れるまで計算してください

(01) 5÷8	(02) 14÷4	(03) 17÷2	(04) 12÷8
こたえ：	こたえ：	こたえ：	こたえ：

＿＿＿＿分＿＿＿＿秒

Copyright © Alpha.Inc All Rights Reserved.

割り切れるまで割ろう_2桁(20まで)÷1桁(横)_問題

名前：＿＿＿＿＿＿＿＿＿＿＿＿＿＿＿＿.

割り切れるまで計算してください

(01) 13÷8	(02) 15÷2	(03) 14÷8	(04) 13÷2
こたえ：	こたえ：	こたえ：	こたえ：

＿＿＿＿分＿＿＿＿秒

Copyright © Alpha.Inc All Rights Reserved.

割り切れるまで割ろう_2桁(20まで)÷1桁(横)_問題

名前：＿＿＿＿＿＿＿＿＿＿＿＿＿＿＿＿.

割り切れるまで計算してください

(01) 1÷2	(02) 14÷5	(03) 10÷8	(04) 19÷8
こたえ：	こたえ：	こたえ：	こたえ：

＿＿＿＿分＿＿＿＿秒

Copyright © Alpha.Inc All Rights Reserved.

割り切れるまで割ろう_2桁(20まで)÷1桁(横)_問題

名前：＿＿＿＿＿＿＿＿＿＿＿＿＿＿＿＿.

割り切れるまで計算してください

(01) 15÷2	(02) 15÷6	(03) 17÷5	(04) 4÷8
こたえ：	こたえ：	こたえ：	こたえ：

＿＿＿＿分＿＿＿＿秒

Copyright © Alpha.Inc All Rights Reserved.

割り切れるまで割ろう_2桁(20まで)÷1桁(横)_問題

名前：＿＿＿＿＿＿＿＿＿＿＿＿＿＿＿＿.

割り切れるまで計算してください

(01) 1÷4	(02) 19÷5	(03) 11÷4	(04) 16÷5
こたえ：	こたえ：	こたえ：	こたえ：

＿＿＿＿分＿＿＿＿秒

Copyright © Alpha.Inc All Rights Reserved.

割り切れるまで割ろう_2桁(20まで)÷1桁(横)_問題

名前：＿＿＿＿＿＿＿＿＿＿＿＿＿＿＿＿.

割り切れるまで計算してください

(01) 14÷5	(02) 3÷2	(03) 18÷5	(04) 3÷8
こたえ：	こたえ：	こたえ：	こたえ：

＿＿＿＿分＿＿＿＿秒

Copyright © Alpha.Inc All Rights Reserved.

割り切れるまで割ろう_2桁(20まで)÷1桁(横)_問題

名前：＿＿＿＿＿＿＿＿＿＿＿＿＿＿＿＿.

割り切れるまで計算してください

(01) 7÷5	(02) 6÷8	(03) 6÷4	(04) 6÷5
こたえ：	こたえ：	こたえ：	こたえ：

＿＿＿＿分＿＿＿＿秒

Copyright © Alpha.Inc All Rights Reserved.

割り切れるまで割ろう_2桁(20まで)÷1桁(横)_問題

名前：＿＿＿＿＿＿＿＿＿＿＿＿＿＿＿＿.

割り切れるまで計算してください

(01) 13÷4	(02) 10÷4	(03) 1÷4	(04) 2÷8
こたえ：	こたえ：	こたえ：	こたえ：

＿＿＿＿分＿＿＿＿秒

Copyright © Alpha.Inc All Rights Reserved.

割り切れるまで割ろう_2桁(20まで)÷1桁(横)_問題

名前：＿＿＿＿＿＿＿＿＿＿＿＿＿＿＿＿.

割り切れるまで計算してください

(01) 1÷5	(02) 15÷2	(03) 15÷6	(04) 11÷4
こたえ：	こたえ：	こたえ：	こたえ：

＿＿＿＿分＿＿＿＿秒

Copyright © Alpha.Inc All Rights Reserved.

割り切れるまで割ろう_2桁(20まで)÷1桁(横)_問題

名前：＿＿＿＿＿＿＿＿＿＿＿＿＿＿＿＿.

割り切れるまで計算してください

(01) 9÷6	(02) 9÷4	(03) 15÷2	(04) 17÷5
こたえ：	こたえ：	こたえ：	こたえ：

＿＿＿＿分＿＿＿＿秒

Copyright © Alpha.Inc All Rights Reserved.

割り切れるまで割ろう_2桁(20まで)÷1桁(横)_問題

名前：＿＿＿＿＿＿＿＿＿＿＿＿＿＿＿＿.

割り切れるまで計算してください

(01) 1÷8	(02) 14÷4	(03) 19÷2	(04) 6÷8
こたえ：	こたえ：	こたえ：	こたえ：

＿＿＿＿分＿＿＿＿秒

Copyright © Alpha.Inc All Rights Reserved.

割り切れるまで割ろう_2桁(20まで)÷1桁(横)_問題

名前：＿＿＿＿＿＿＿＿＿＿＿＿＿＿＿＿.

割り切れるまで計算してください

(01) 10÷8	(02) 13÷5	(03) 6÷8	(04) 15÷2
こたえ：	こたえ：	こたえ：	こたえ：

＿＿＿＿分＿＿＿＿秒

Copyright © Alpha.Inc All Rights Reserved.

割り切れるまで割ろう_2桁(20まで)÷1桁(横)_問題

名前：＿＿＿＿＿＿＿＿＿＿＿＿＿＿＿＿.

割り切れるまで計算してください

(01) 10÷8	(02) 9÷4	(03) 17÷4	(04) 14÷8
こたえ：	こたえ：	こたえ：	こたえ：

＿＿＿＿分＿＿＿＿秒

Copyright © Alpha.Inc All Rights Reserved.

割り切れるまで割ろう_2桁(20まで)÷1桁(横)_問題

名前：＿＿＿＿＿＿＿＿＿＿＿＿＿＿＿＿.

割り切れるまで計算してください

(01) 5÷4	(02) 15÷4	(03) 7÷4	(04) 11÷5
こたえ：	こたえ：	こたえ：	こたえ：

＿＿＿＿分＿＿＿＿秒

Copyright © Alpha.Inc All Rights Reserved.

割り切れるまで割ろう_2桁(20まで)÷1桁(横)_問題

名前：＿＿＿＿＿＿＿＿＿＿＿＿＿＿＿＿.

割り切れるまで計算してください

(01) 9÷4	(02) 7÷4	(03) 20÷8	(04) 17÷5
こたえ：	こたえ：	こたえ：	こたえ：

＿＿＿＿分＿＿＿＿秒

Copyright © Alpha.Inc All Rights Reserved.

割り切れるまで割ろう_2桁(20まで)÷1桁(横)_問題

名前：＿＿＿＿＿＿＿＿＿＿＿＿＿＿＿＿.

割り切れるまで計算してください

(01) 19÷2	(02) 11÷8	(03) 3÷4	(04) 4÷5
こたえ：	こたえ：	こたえ：	こたえ：

＿＿＿＿分＿＿＿＿秒

Copyright © Alpha.Inc All Rights Reserved.

割り切れるまで割ろう_2桁(20まで)÷1桁(横)_問題

名前：＿＿＿＿＿＿＿＿＿＿＿＿＿＿＿＿.

割り切れるまで計算してください

(01) 12÷8	(02) 15÷6	(03) 9÷2	(04) 4÷8
こたえ：	こたえ：	こたえ：	こたえ：

＿＿＿＿分＿＿＿＿秒

Copyright © Alpha.Inc All Rights Reserved.

割り切れるまで割ろう_2桁(20まで)÷1桁(横)_問題

名前：＿＿＿＿＿＿＿＿＿＿＿＿＿＿＿＿.

割り切れるまで計算してください

(01) 4÷8	(02) 19÷4	(03) 7÷5	(04) 11÷5
こたえ：	こたえ：	こたえ：	こたえ：

＿＿＿＿分＿＿＿＿秒

Copyright © Alpha.Inc All Rights Reserved.

割り切れるまで割ろう_2桁(20まで)÷1桁(横)_問題

名前：＿＿＿＿＿＿＿＿＿＿＿＿＿＿＿＿.

割り切れるまで計算してください

(01) 13÷2	(02) 4÷8	(03) 15÷8	(04) 6÷5
こたえ：	こたえ：	こたえ：	こたえ：

＿＿＿＿分＿＿＿＿秒

Copyright © Alpha.Inc All Rights Reserved.

割り切れるまで割ろう_2桁(20まで)÷1桁(横)_問題

名前：＿＿＿＿＿＿＿＿＿＿＿＿＿＿＿＿.

割り切れるまで計算してください

(01) 10÷4	(02) 14÷8	(03) 7÷8	(04) 19÷5
こたえ：	こたえ：	こたえ：	こたえ：

＿＿＿＿分＿＿＿＿秒

Copyright © Alpha.Inc All Rights Reserved.

割り切れるまで割ろう_2桁(20まで)÷1桁(横)_問題

名前：＿＿＿＿＿＿＿＿＿＿＿＿＿＿＿＿.

割り切れるまで計算してください

(01) 14÷4	(02) 17÷2	(03) 5÷2	(04) 2÷5
こたえ：	こたえ：	こたえ：	こたえ：

＿＿＿＿分＿＿＿＿秒

Copyright © Alpha.Inc All Rights Reserved.

割り切れるまで割ろう_2桁(20まで)÷1桁(横)_問題

名前：＿＿＿＿＿＿＿＿＿＿＿＿＿＿＿＿.

割り切れるまで計算してください

(01) 2÷8	(02) 11÷5	(03) 14÷5	(04) 19÷8
こたえ：	こたえ：	こたえ：	こたえ：

＿＿＿＿分＿＿＿＿秒

Copyright © Alpha.Inc All Rights Reserved.

割り切れるまで割ろう_2桁(20まで)÷1桁(横)_問題

名前：＿＿＿＿＿＿＿＿＿＿＿＿＿＿＿＿.

割り切れるまで計算してください

(01) 5÷4	(02) 15÷6	(03) 12÷8	(04) 1÷8
こたえ：	こたえ：	こたえ：	こたえ：

＿＿＿＿分＿＿＿＿秒

Copyright © Alpha.Inc All Rights Reserved.

割り切れるまで割ろう_2桁(20まで)÷1桁(横)_問題

名前：＿＿＿＿＿＿＿＿＿＿＿＿＿＿＿＿.

割り切れるまで計算してください

(01) 8÷5	(02) 6÷8	(03) 3÷2	(04) 9÷2
こたえ：	こたえ：	こたえ：	こたえ：

＿＿＿＿分＿＿＿＿秒

Copyright © Alpha.Inc All Rights Reserved.

割り切れるまで割ろう_2桁(20まで)÷1桁(横)_問題

名前：＿＿＿＿＿＿＿＿＿＿＿＿＿＿＿＿.

割り切れるまで計算してください

(01) 9÷4	(02) 1÷8	(03) 17÷5	(04) 5÷4
こたえ：	こたえ：	こたえ：	こたえ：

＿＿＿＿分＿＿＿＿秒

Copyright © Alpha.Inc All Rights Reserved.

割り切れるまで割ろう_2桁(20まで)÷1桁(横)_問題

名前：＿＿＿＿＿＿＿＿＿＿＿＿＿＿＿＿.

割り切れるまで計算してください

(01) 12÷5	(02) 5÷4	(03) 8÷5	(04) 7÷8
こたえ：	こたえ：	こたえ：	こたえ：

＿＿＿＿分＿＿＿＿秒

Copyright © Alpha.Inc All Rights Reserved.

割り切れるまで割ろう_2桁(20まで)÷1桁(横)_問題

名前：＿＿＿＿＿＿＿＿＿＿＿＿＿＿＿＿.

割り切れるまで計算してください

(01) 9÷6	(02) 7÷8	(03) 9÷5	(04) 1÷8
こたえ：	こたえ：	こたえ：	こたえ：

＿＿＿＿分＿＿＿＿秒

Copyright © Alpha.Inc All Rights Reserved.

割り切れるまで割ろう_2桁(20まで)÷1桁(横)_問題

名前：＿＿＿＿＿＿＿＿＿＿＿＿＿＿＿＿.

割り切れるまで計算してください

(01) 20÷8	(02) 13÷8	(03) 19÷4	(04) 9÷5
こたえ：	こたえ：	こたえ：	こたえ：

＿＿＿＿分＿＿＿＿秒

Copyright © Alpha.Inc All Rights Reserved.

割り切れるまで割ろう_2桁(20まで)÷1桁(横)_問題

名前：＿＿＿＿＿＿＿＿＿＿＿＿＿＿＿＿.

割り切れるまで計算してください

(01) 18÷8	(02) 15÷8	(03) 11÷2	(04) 5÷2
こたえ：	こたえ：	こたえ：	こたえ：

＿＿＿＿分＿＿＿＿秒

Copyright © Alpha.Inc All Rights Reserved.

割り切れるまで割ろう_2桁(20まで)÷1桁(横)_問題

名前：＿＿＿＿＿＿＿＿＿＿＿＿＿＿＿＿.

割り切れるまで計算してください

(01) 19÷4	(02) 15÷6	(03) 7÷8	(04) 1÷8
こたえ：	こたえ：	こたえ：	こたえ：

＿＿＿＿分＿＿＿＿秒

Copyright © Alpha.Inc All Rights Reserved.

割り切れるまで割ろう_2桁(20まで)÷1桁(横)_問題

名前：＿＿＿＿＿＿＿＿＿＿＿＿＿＿＿＿.

割り切れるまで計算してください

(01) 15÷2	(02) 2÷4	(03) 1÷4	(04) 18÷8
こたえ：	こたえ：	こたえ：	こたえ：

＿＿＿＿分＿＿＿＿秒

Copyright © Alpha.Inc All Rights Reserved.

割り切れるまで割ろう_2桁(20まで)÷1桁(横)_問題

名前：＿＿＿＿＿＿＿＿＿＿＿＿＿＿＿＿.

割り切れるまで計算してください

(01) 19÷4	(02) 14÷5	(03) 13÷4	(04) 1÷2
こたえ：	こたえ：	こたえ：	こたえ：

＿＿＿＿分＿＿＿＿秒

Copyright © Alpha.Inc All Rights Reserved.

割り切れるまで割ろう_2桁(20まで)÷1桁(横)_問題

名前：＿＿＿＿＿＿＿＿＿＿＿＿＿＿＿＿.

割り切れるまで計算してください

(01) 7÷8	(02) 19÷5	(03) 9÷6	(04) 9÷8
こたえ：	こたえ：	こたえ：	こたえ：

＿＿＿＿分＿＿＿＿秒

Copyright © Alpha.Inc All Rights Reserved.

割り切れるまで割ろう_2桁(20まで)÷1桁(横)_問題

名前：＿＿＿＿＿＿＿＿＿＿＿＿＿＿＿＿.

割り切れるまで計算してください

(01) 17÷8	(02) 17÷4	(03) 6÷5	(04) 6÷4
こたえ：	こたえ：	こたえ：	こたえ：

＿＿＿＿分＿＿＿＿秒

Copyright © Alpha.Inc All Rights Reserved.

割り切れるまで割ろう_2桁(20まで)÷1桁(横)_問題

名前：＿＿＿＿＿＿＿＿＿＿＿＿＿＿＿＿.

割り切れるまで計算してください

(01) 10÷8	(02) 3÷6	(03) 12÷5	(04) 1÷2
こたえ：	こたえ：	こたえ：	こたえ：

＿＿＿＿分＿＿＿＿秒

Copyright © Alpha.Inc All Rights Reserved.

割り切れるまで割ろう_2桁(20まで)÷1桁(横)_問題

名前：＿＿＿＿＿＿＿＿＿＿＿＿＿＿＿＿.

割り切れるまで計算してください

(01) 5÷4	(02) 13÷2	(03) 15÷2	(04) 6÷8
こたえ：	こたえ：	こたえ：	こたえ：

＿＿＿＿分＿＿＿＿秒

Copyright © Alpha.Inc All Rights Reserved.

割り切れるまで割ろう_2桁(20まで)÷1桁(横)_問題

名前：＿＿＿＿＿＿＿＿＿＿＿＿＿＿＿＿.

割り切れるまで計算してください

(01) 19÷4	(02) 11÷2	(03) 1÷5	(04) 7÷8
こたえ：	こたえ：	こたえ：	こたえ：

＿＿＿＿分＿＿＿＿秒

Copyright © Alpha.Inc All Rights Reserved.

割り切れるまで割ろう_2桁(20まで)÷1桁(横)_問題

名前：＿＿＿＿＿＿＿＿＿＿＿＿＿＿＿＿.

割り切れるまで計算してください

(01) 11÷4	(02) 15÷2	(03) 7÷4	(04) 18÷4
こたえ：	こたえ：	こたえ：	こたえ：

＿＿＿＿分＿＿＿＿秒

Copyright © Alpha.Inc All Rights Reserved.

割り切れるまで割ろう_2桁(20まで)÷1桁(横)_問題

名前：＿＿＿＿＿＿＿＿＿＿＿＿＿＿＿＿.

割り切れるまで計算してください

(01) 13÷5	(02) 12÷8	(03) 17÷8	(04) 18÷5
こたえ：	こたえ：	こたえ：	こたえ：

＿＿＿＿分＿＿＿＿秒

Copyright © Alpha.Inc All Rights Reserved.

割り切れるまで割ろう_2桁(20まで)÷1桁(横)_問題

名前：＿＿＿＿＿＿＿＿＿＿＿＿＿＿＿＿.

割り切れるまで計算してください

(01) 12÷5	(02) 19÷5	(03) 15÷8	(04) 19÷8
こたえ：	こたえ：	こたえ：	こたえ：

＿＿＿＿分＿＿＿＿秒

Copyright © Alpha.Inc All Rights Reserved.

割り切れるまで割ろう_2桁(20まで)÷1桁(横)_問題

名前：＿＿＿＿＿＿＿＿＿＿＿＿＿＿＿＿.

割り切れるまで計算してください

(01) 9÷5	(02) 9÷8	(03) 18÷5	(04) 7÷4
こたえ：	こたえ：	こたえ：	こたえ：

＿＿＿＿分＿＿＿＿秒

Copyright © Alpha.Inc All Rights Reserved.

割り切れるまで割ろう_2桁(20まで)÷1桁(横)_問題

名前：＿＿＿＿＿＿＿＿＿＿＿＿＿＿＿＿.

割り切れるまで計算してください

(01) 10÷8	(02) 3÷4	(03) 2÷5	(04) 9÷5
こたえ：	こたえ：	こたえ：	こたえ：

＿＿＿＿分＿＿＿＿秒

Copyright © Alpha.Inc All Rights Reserved.

割り切れるまで割ろう_2桁(20まで)÷1桁(横)_問題

名前：＿＿＿＿＿＿＿＿＿＿＿＿＿＿＿＿.

割り切れるまで計算してください

(01) 9÷5	(02) 15÷2	(03) 3÷5	(04) 18÷4
こたえ：	こたえ：	こたえ：	こたえ：

＿＿＿＿分＿＿＿＿秒

Copyright © Alpha.Inc All Rights Reserved.

割り切れるまで割ろう_2桁(20まで)÷1桁(横)_問題

名前：＿＿＿＿＿＿＿＿＿＿＿＿＿＿＿＿.

割り切れるまで計算してください

(01) 15÷4	(02) 12÷5	(03) 1÷5	(04) 15÷8
こたえ：	こたえ：	こたえ：	こたえ：

＿＿＿＿分＿＿＿＿秒

Copyright © Alpha.Inc All Rights Reserved.

割り切れるまで割ろう_2桁(20まで)÷1桁(横)_問題

名前：＿＿＿＿＿＿＿＿＿＿＿＿＿＿＿＿.

割り切れるまで計算してください

(01) 4÷8	(02) 3÷2	(03) 10÷8	(04) 9÷2
こたえ：	こたえ：	こたえ：	こたえ：

＿＿＿＿分＿＿＿＿秒

Copyright © Alpha.Inc All Rights Reserved.

割り切れるまで割ろう_2桁(20まで)÷1桁(横)_問題

名前：＿＿＿＿＿＿＿＿＿＿＿＿＿＿＿＿.

割り切れるまで計算してください

(01) 14÷5	(02) 7÷5	(03) 8÷5	(04) 20÷8
こたえ：	こたえ：	こたえ：	こたえ：

＿＿＿＿分＿＿＿＿秒

Copyright © Alpha.Inc All Rights Reserved.

割り切れるまで割ろう_2桁(20まで)÷1桁(横)_問題

名前：＿＿＿＿＿＿＿＿＿＿＿＿＿＿＿＿.

割り切れるまで計算してください

(01) 7÷8	(02) 4÷5	(03) 7÷4	(04) 3÷2
こたえ：	こたえ：	こたえ：	こたえ：

＿＿＿＿分＿＿＿＿秒

Copyright © Alpha.Inc All Rights Reserved.

割り切れるまで割ろう_2桁(20まで)÷1桁(横)_問題

名前：＿＿＿＿＿＿＿＿＿＿＿＿＿＿＿＿.

割り切れるまで計算してください

(01) 3÷5	(02) 17÷2	(03) 10÷8	(04) 11÷5
こたえ：	こたえ：	こたえ：	こたえ：

＿＿＿＿分＿＿＿＿秒

Copyright © Alpha.Inc All Rights Reserved.

割り切れるまで割ろう_2桁(20まで)÷1桁(横)_問題

名前：＿＿＿＿＿＿＿＿＿＿＿＿＿＿＿＿.

割り切れるまで計算してください

(01) 18÷4	(02) 17÷8	(03) 14÷8	(04) 4÷8
こたえ：	こたえ：	こたえ：	こたえ：

＿＿＿＿分＿＿＿＿秒

Copyright © Alpha.Inc All Rights Reserved.

割り切れるまで割ろう_2桁(20まで)÷1桁(横)_問題

名前：＿＿＿＿＿＿＿＿＿＿＿＿＿＿＿＿.

割り切れるまで計算してください

(01) 3÷6	(02) 13÷5	(03) 2÷5	(04) 14÷4
こたえ：	こたえ：	こたえ：	こたえ：

＿＿＿＿分＿＿＿＿秒

Copyright © Alpha.Inc All Rights Reserved.

割り切れるまで割ろう_2桁(20まで)÷1桁(横)_問題

名前：＿＿＿＿＿＿＿＿＿＿＿＿＿＿＿＿.

割り切れるまで計算してください

(01) 9÷4	(02) 12÷5	(03) 13÷4	(04) 15÷8
こたえ：	こたえ：	こたえ：	こたえ：

＿＿＿＿分＿＿＿＿秒

Copyright © Alpha.Inc All Rights Reserved.

割り切れるまで割ろう_2桁(20まで)÷1桁(横)_問題

名前：＿＿＿＿＿＿＿＿＿＿＿＿＿＿＿＿.

割り切れるまで計算してください

(01) 15÷8	(02) 7÷2	(03) 13÷4	(04) 1÷5
こたえ：	こたえ：	こたえ：	こたえ：

＿＿＿＿分＿＿＿＿秒

Copyright © Alpha.Inc All Rights Reserved.

割り切れるまで割ろう_2桁(20まで)÷1桁(横)_問題

名前：＿＿＿＿＿＿＿＿＿＿＿＿＿＿＿＿.

割り切れるまで計算してください

(01) 4÷8	(02) 15÷4	(03) 3÷6	(04) 11÷8
こたえ：	こたえ：	こたえ：	こたえ：

＿＿＿＿分＿＿＿＿秒

Copyright © Alpha.Inc All Rights Reserved.

割り切れるまで割ろう_2桁(20まで)÷1桁(横)_問題

名前：＿＿＿＿＿＿＿＿＿＿＿＿＿＿＿＿.

割り切れるまで計算してください

(01) 19÷2	(02) 6÷4	(03) 11÷2	(04) 2÷5
こたえ：	こたえ：	こたえ：	こたえ：

＿＿＿＿分＿＿＿＿秒

Copyright © Alpha.Inc All Rights Reserved.

割り切れるまで割ろう_2桁(20まで)÷1桁(横)_問題

名前：＿＿＿＿＿＿＿＿＿＿＿＿＿＿＿＿.

割り切れるまで計算してください

(01) 14÷5	(02) 10÷4	(03) 7÷5	(04) 13÷8
こたえ：	こたえ：	こたえ：	こたえ：

＿＿＿＿分＿＿＿＿秒

Copyright © Alpha.Inc All Rights Reserved.

割り切れるまで割ろう_2桁(20まで)÷1桁(横)_問題

名前：＿＿＿＿＿＿＿＿＿＿＿＿＿＿＿＿.

割り切れるまで計算してください

(01) 19÷4	(02) 11÷8	(03) 19÷8	(04) 16÷5
こたえ：	こたえ：	こたえ：	こたえ：

＿＿＿＿分＿＿＿＿秒

Copyright © Alpha.Inc All Rights Reserved.

割り切れるまで割ろう_2桁(20まで)÷1桁(横)_問題

名前：＿＿＿＿＿＿＿＿＿＿＿＿＿＿＿＿.

割り切れるまで計算してください

(01) 19÷8	(02) 9÷2	(03) 17÷5	(04) 6÷8
こたえ：	こたえ：	こたえ：	こたえ：

＿＿＿＿分＿＿＿＿秒

Copyright © Alpha.Inc All Rights Reserved.

割り切れるまで割ろう_2桁(20まで)÷1桁(横)_問題

名前：＿＿＿＿＿＿＿＿＿＿＿＿＿＿＿＿.

割り切れるまで計算してください

(01) 17÷2	(02) 1÷5	(03) 5÷4	(04) 9÷6
こたえ：	こたえ：	こたえ：	こたえ：

＿＿＿＿分＿＿＿＿秒

Copyright © Alpha.Inc All Rights Reserved.

割り切れるまで割ろう_2桁(20まで)÷1桁(横)_問題

名前：＿＿＿＿＿＿＿＿＿＿＿＿＿＿＿＿.

割り切れるまで計算してください

(01) 16÷5	(02) 2÷4	(03) 3÷2	(04) 20÷8
こたえ：	こたえ：	こたえ：	こたえ：

＿＿＿＿分＿＿＿＿秒

Copyright © Alpha.Inc All Rights Reserved.

割り切れるまで割ろう_2桁(20まで)÷1桁(横)_問題

名前：＿＿＿＿＿＿＿＿＿＿＿＿＿＿＿＿.

割り切れるまで計算してください

(01) 2÷8	(02) 2÷5	(03) 1÷8	(04) 13÷4
こたえ：	こたえ：	こたえ：	こたえ：

＿＿＿＿分＿＿＿＿秒

Copyright © Alpha.Inc All Rights Reserved.

割り切れるまで割ろう_2桁(20まで)÷1桁(横)_問題

名前：＿＿＿＿＿＿＿＿＿＿＿＿＿＿＿＿.

割り切れるまで計算してください

(01) 9÷5	(02) 18÷8	(03) 6÷5	(04) 2÷4
こたえ：	こたえ：	こたえ：	こたえ：

＿＿＿＿分＿＿＿＿秒

Copyright © Alpha.Inc All Rights Reserved.

割り切れるまで割ろう_2桁(20まで)÷1桁(横)_問題

名前：＿＿＿＿＿＿＿＿＿＿＿＿＿＿＿＿.

割り切れるまで計算してください

(01) 19÷8	(02) 5÷4	(03) 6÷4	(04) 15÷8
こたえ：	こたえ：	こたえ：	こたえ：

＿＿＿＿分＿＿＿＿秒

Copyright © Alpha.Inc All Rights Reserved.