割り切れるまで割ろう_10まで÷10まで(横)_問題

名前：＿＿＿＿＿＿＿＿＿＿＿＿＿＿＿＿.

割り切れるまで計算してください

(01) 6÷10	(02) 9÷4	(03) 2÷5	(04) 5÷2
こたえ：	こたえ：	こたえ：	こたえ：

＿＿＿＿分＿＿＿＿秒

Copyright © Alpha.Inc All Rights Reserved.

割り切れるまで割ろう_10まで÷10まで(横)_問題

名前：＿＿＿＿＿＿＿＿＿＿＿＿＿＿＿＿.

割り切れるまで計算してください

(01) 4÷5	(02) 10÷4	(03) 9÷2	(04) 3÷6
こたえ：	こたえ：	こたえ：	こたえ：

＿＿＿＿分＿＿＿＿秒

Copyright © Alpha.Inc All Rights Reserved.

割り切れるまで割ろう_10まで÷10まで(横)_問題

名前：＿＿＿＿＿＿＿＿＿＿＿＿＿＿＿＿.

割り切れるまで計算してください

(01) 8÷10	(02) 6÷10	(03) 3÷5	(04) 3÷8
こたえ：	こたえ：	こたえ：	こたえ：

＿＿＿＿分＿＿＿＿秒

Copyright © Alpha.Inc All Rights Reserved.

割り切れるまで割ろう_10まで÷10まで(横)_問題

名前：＿＿＿＿＿＿＿＿＿＿＿＿＿＿＿＿.

割り切れるまで計算してください

(01) 1÷5	(02) 1÷8	(03) 5÷8	(04) 7÷8
こたえ：	こたえ：	こたえ：	こたえ：

＿＿＿＿分＿＿＿＿秒

Copyright © Alpha.Inc All Rights Reserved.

割り切れるまで割ろう_10まで÷10まで(横)_問題

名前：＿＿＿＿＿＿＿＿＿＿＿＿＿＿＿＿.

割り切れるまで計算してください

(01) 7÷8	(02) 2÷10	(03) 9÷10	(04) 1÷2
こたえ：	こたえ：	こたえ：	こたえ：

＿＿＿＿分＿＿＿＿秒

Copyright © Alpha.Inc All Rights Reserved.

割り切れるまで割ろう_10まで÷10まで(横)_問題

名前：＿＿＿＿＿＿＿＿＿＿＿＿＿＿＿＿.

割り切れるまで計算してください

(01) 7÷8	(02) 2÷4	(03) 9÷8	(04) 4÷5
こたえ：	こたえ：	こたえ：	こたえ：

＿＿＿＿分＿＿＿＿秒

Copyright © Alpha.Inc All Rights Reserved.

割り切れるまで割ろう_10まで÷10まで(横)_問題

名前：＿＿＿＿＿＿＿＿＿＿＿＿＿＿＿＿.

割り切れるまで計算してください

(01) 7÷4	(02) 4÷10	(03) 9÷2	(04) 2÷4
こたえ：	こたえ：	こたえ：	こたえ：

＿＿＿＿分＿＿＿＿秒

Copyright © Alpha.Inc All Rights Reserved.

割り切れるまで割ろう_10まで÷10まで(横)_問題

名前：＿＿＿＿＿＿＿＿＿＿＿＿＿＿＿＿.

割り切れるまで計算してください

(01) 9÷10	(02) 3÷8	(03) 7÷2	(04) 2÷5
こたえ：	こたえ：	こたえ：	こたえ：

＿＿＿＿分＿＿＿＿秒

Copyright © Alpha.Inc All Rights Reserved.

割り切れるまで割ろう_10まで÷10まで(横)_問題

名前：＿＿＿＿＿＿＿＿＿＿＿＿＿＿＿＿.

割り切れるまで計算してください

(01) 9÷2	(02) 2÷4	(03) 1÷5	(04) 1÷4
こたえ：	こたえ：	こたえ：	こたえ：

＿＿＿＿分＿＿＿＿秒

Copyright © Alpha.Inc All Rights Reserved.

割り切れるまで割ろう_10まで÷10まで(横)_問題

名前：＿＿＿＿＿＿＿＿＿＿＿＿＿＿＿＿.

割り切れるまで計算してください

(01) 5÷2	(02) 7÷8	(03) 2÷4	(04) 7÷5
こたえ：	こたえ：	こたえ：	こたえ：

＿＿＿＿分＿＿＿＿秒

Copyright © Alpha.Inc All Rights Reserved.

割り切れるまで割ろう_10まで÷10まで(横)_問題

名前：＿＿＿＿＿＿＿＿＿＿＿＿＿＿＿＿.

割り切れるまで計算してください

(01) 9÷10	(02) 1÷10	(03) 9÷6	(04) 7÷2
こたえ：	こたえ：	こたえ：	こたえ：

＿＿＿＿分＿＿＿＿秒

Copyright © Alpha.Inc All Rights Reserved.

割り切れるまで割ろう_10まで÷10まで(横)_問題

名前：＿＿＿＿＿＿＿＿＿＿＿＿＿＿＿＿.

割り切れるまで計算してください

(01) 9÷8	(02) 7÷8	(03) 10÷4	(04) 6÷8
こたえ：	こたえ：	こたえ：	こたえ：

＿＿＿＿分＿＿＿＿秒

Copyright © Alpha.Inc All Rights Reserved.

割り切れるまで割ろう_10まで÷10まで(横)_問題

名前：＿＿＿＿＿＿＿＿＿＿＿＿＿＿＿＿.

割り切れるまで計算してください

(01) 4÷5	(02) 3÷5	(03) 6÷5	(04) 6÷10
こたえ：	こたえ：	こたえ：	こたえ：

＿＿＿＿分＿＿＿＿秒

Copyright © Alpha.Inc All Rights Reserved.

割り切れるまで割ろう_10まで÷10まで(横)_問題

名前：＿＿＿＿＿＿＿＿＿＿＿＿＿＿＿＿.

割り切れるまで計算してください

(01) 4÷10	(02) 1÷10	(03) 3÷10	(04) 6÷4
こたえ：	こたえ：	こたえ：	こたえ：

＿＿＿＿分＿＿＿＿秒

Copyright © Alpha.Inc All Rights Reserved.

割り切れるまで割ろう_10まで÷10まで(横)_問題

名前：＿＿＿＿＿＿＿＿＿＿＿＿＿＿＿＿.

割り切れるまで計算してください

(01) 1÷4	(02) 2÷4	(03) 3÷4	(04) 9÷4
こたえ：	こたえ：	こたえ：	こたえ：

＿＿＿＿分＿＿＿＿秒

Copyright © Alpha.Inc All Rights Reserved.

割り切れるまで割ろう_10まで÷10まで(横)_問題

名前：＿＿＿＿＿＿＿＿＿＿＿＿＿＿＿＿.

割り切れるまで計算してください

(01) 3÷4	(02) 10÷4	(03) 5÷4	(04) 6÷10
こたえ：	こたえ：	こたえ：	こたえ：

＿＿＿＿分＿＿＿＿秒

Copyright © Alpha.Inc All Rights Reserved.

割り切れるまで割ろう_10まで÷10まで(横)_問題

名前：＿＿＿＿＿＿＿＿＿＿＿＿＿＿＿＿.

割り切れるまで計算してください

(01) 2÷5	(02) 10÷8	(03) 7÷2	(04) 6÷8
こたえ：	こたえ：	こたえ：	こたえ：

＿＿＿＿分＿＿＿＿秒

Copyright © Alpha.Inc All Rights Reserved.

割り切れるまで割ろう_10まで÷10まで(横)_問題

名前：＿＿＿＿＿＿＿＿＿＿＿＿＿＿＿＿.

割り切れるまで計算してください

(01) 4÷8	(02) 10÷8	(03) 7÷4	(04) 6÷5
こたえ：	こたえ：	こたえ：	こたえ：

＿＿＿＿分＿＿＿＿秒

Copyright © Alpha.Inc All Rights Reserved.

割り切れるまで割ろう_10まで÷10まで(横)_問題

名前：＿＿＿＿＿＿＿＿＿＿＿＿＿＿＿＿.

割り切れるまで計算してください

(01) 6÷4	(02) 1÷4	(03) 4÷10	(04) 5÷4
こたえ：	こたえ：	こたえ：	こたえ：

＿＿＿＿分＿＿＿＿秒

Copyright © Alpha.Inc All Rights Reserved.

割り切れるまで割ろう_10まで÷10まで(横)_問題

名前：＿＿＿＿＿＿＿＿＿＿＿＿＿＿＿＿.

割り切れるまで計算してください

(01) 3÷8	(02) 1÷2	(03) 3÷6	(04) 9÷5
こたえ：	こたえ：	こたえ：	こたえ：

＿＿＿＿分＿＿＿＿秒

Copyright © Alpha.Inc All Rights Reserved.

割り切れるまで割ろう_10まで÷10まで(横)_問題

名前：＿＿＿＿＿＿＿＿＿＿＿＿＿＿＿＿.

割り切れるまで計算してください

(01) 9÷5	(02) 5÷8	(03) 5÷4	(04) 2÷10
こたえ：	こたえ：	こたえ：	こたえ：

＿＿＿＿分＿＿＿＿秒

Copyright © Alpha.Inc All Rights Reserved.

割り切れるまで割ろう_10まで÷10まで(横)_問題

名前：＿＿＿＿＿＿＿＿＿＿＿＿＿＿＿＿.

割り切れるまで計算してください

(01) 4÷10	(02) 1÷10	(03) 6÷10	(04) 8÷5
こたえ：	こたえ：	こたえ：	こたえ：

＿＿＿＿分＿＿＿＿秒

Copyright © Alpha.Inc All Rights Reserved.

割り切れるまで割ろう_10まで÷10まで(横)_問題

名前：＿＿＿＿＿＿＿＿＿＿＿＿＿＿＿＿.

割り切れるまで計算してください

(01) 3÷10	(02) 1÷4	(03) 7÷5	(04) 7÷8
こたえ：	こたえ：	こたえ：	こたえ：

＿＿＿＿分＿＿＿＿秒

Copyright © Alpha.Inc All Rights Reserved.

割り切れるまで割ろう_10まで÷10まで(横)_問題

名前：＿＿＿＿＿＿＿＿＿＿＿＿＿＿＿＿.

割り切れるまで計算してください

(01) 9÷6	(02) 8÷5	(03) 2÷8	(04) 7÷4
こたえ：	こたえ：	こたえ：	こたえ：

＿＿＿＿分＿＿＿＿秒

Copyright © Alpha.Inc All Rights Reserved.

割り切れるまで割ろう_10まで÷10まで(横)_問題

名前：＿＿＿＿＿＿＿＿＿＿＿＿＿＿＿＿.

割り切れるまで計算してください

(01) 2÷8	(02) 1÷10	(03) 7÷8	(04) 4÷8
こたえ：	こたえ：	こたえ：	こたえ：

＿＿＿＿分＿＿＿＿秒

Copyright © Alpha.Inc All Rights Reserved.

割り切れるまで割ろう_10まで÷10まで(横)_問題

名前：＿＿＿＿＿＿＿＿＿＿＿＿＿＿＿＿.

割り切れるまで計算してください

(01) 3÷8	(02) 7÷10	(03) 9÷2	(04) 9÷10
こたえ：	こたえ：	こたえ：	こたえ：

＿＿＿＿分＿＿＿＿秒

Copyright © Alpha.Inc All Rights Reserved.

割り切れるまで割ろう_10まで÷10まで(横)_問題

名前：＿＿＿＿＿＿＿＿＿＿＿＿＿＿＿＿.

割り切れるまで計算してください

(01) 10÷8	(02) 2÷4	(03) 7÷2	(04) 8÷5
こたえ：	こたえ：	こたえ：	こたえ：

＿＿＿＿分＿＿＿＿秒

Copyright © Alpha.Inc All Rights Reserved.

割り切れるまで割ろう_10まで÷10まで(横)_問題

名前：＿＿＿＿＿＿＿＿＿＿＿＿＿＿＿＿.

割り切れるまで計算してください

(01) 8÷10	(02) 9÷10	(03) 4÷5	(04) 1÷8
こたえ：	こたえ：	こたえ：	こたえ：

＿＿＿＿分＿＿＿＿秒

Copyright © Alpha.Inc All Rights Reserved.

割り切れるまで割ろう_10まで÷10まで(横)_問題

名前：＿＿＿＿＿＿＿＿＿＿＿＿＿＿＿＿.

割り切れるまで計算してください

(01) 2÷8	(02) 4÷5	(03) 6÷10	(04) 5÷8
こたえ：	こたえ：	こたえ：	こたえ：

＿＿＿＿分＿＿＿＿秒

Copyright © Alpha.Inc All Rights Reserved.

割り切れるまで割ろう_10まで÷10まで(横)_問題

名前：＿＿＿＿＿＿＿＿＿＿＿＿＿＿＿＿.

割り切れるまで計算してください

(01) 6÷4	(02) 2÷8	(03) 6÷5	(04) 4÷10
こたえ：	こたえ：	こたえ：	こたえ：

＿＿＿＿分＿＿＿＿秒

Copyright © Alpha.Inc All Rights Reserved.

割り切れるまで割ろう_10まで÷10まで(横)_問題

名前：＿＿＿＿＿＿＿＿＿＿＿＿＿＿＿＿.

割り切れるまで計算してください

(01) 1÷4	(02) 7÷4	(03) 4÷8	(04) 4÷5
こたえ：	こたえ：	こたえ：	こたえ：

＿＿＿＿分＿＿＿＿秒

Copyright © Alpha.Inc All Rights Reserved.

割り切れるまで割ろう_10まで÷10まで(横)_問題

名前：＿＿＿＿＿＿＿＿＿＿＿＿＿＿＿＿.

割り切れるまで計算してください

(01) 5÷8	(02) 9÷6	(03) 4÷8	(04) 8÷5
こたえ：	こたえ：	こたえ：	こたえ：

＿＿＿＿分＿＿＿＿秒

Copyright © Alpha.Inc All Rights Reserved.

割り切れるまで割ろう_10まで÷10まで(横)_問題

名前：＿＿＿＿＿＿＿＿＿＿＿＿＿＿＿＿.

割り切れるまで計算してください

(01) 1÷10	(02) 1÷2	(03) 1÷8	(04) 8÷5
こたえ：	こたえ：	こたえ：	こたえ：

＿＿＿＿分＿＿＿＿秒

Copyright © Alpha.Inc All Rights Reserved.

割り切れるまで割ろう_10まで÷10まで(横)_問題

名前：＿＿＿＿＿＿＿＿＿＿＿＿＿＿＿＿.

割り切れるまで計算してください

(01) 3÷5	(02) 6÷8	(03) 2÷4	(04) 5÷10
こたえ：	こたえ：	こたえ：	こたえ：

＿＿＿＿分＿＿＿＿秒

Copyright © Alpha.Inc All Rights Reserved.

割り切れるまで割ろう_10まで÷10まで(横)_問題

名前：＿＿＿＿＿＿＿＿＿＿＿＿＿＿＿＿.

割り切れるまで計算してください

(01) 4÷5	(02) 5÷4	(03) 1÷10	(04) 1÷5
こたえ：	こたえ：	こたえ：	こたえ：

＿＿＿＿分＿＿＿＿秒

Copyright © Alpha.Inc All Rights Reserved.

割り切れるまで割ろう_10まで÷10まで(横)_問題

名前：＿＿＿＿＿＿＿＿＿＿＿＿＿＿＿＿.

割り切れるまで計算してください

(01) 9÷8	(02) 2÷5	(03) 3÷10	(04) 1÷5
こたえ：	こたえ：	こたえ：	こたえ：

＿＿＿＿分＿＿＿＿秒

Copyright © Alpha.Inc All Rights Reserved.

割り切れるまで割ろう_10まで÷10まで(横)_問題

名前：＿＿＿＿＿＿＿＿＿＿＿＿＿＿＿＿.

割り切れるまで計算してください

(01) 7÷8	(02) 10÷8	(03) 1÷4	(04) 3÷2
こたえ：	こたえ：	こたえ：	こたえ：

＿＿＿＿分＿＿＿＿秒

Copyright © Alpha.Inc All Rights Reserved.

割り切れるまで割ろう_10まで÷10まで(横)_問題

名前：＿＿＿＿＿＿＿＿＿＿＿＿＿＿＿＿.

割り切れるまで計算してください

(01) 1÷5	(02) 9÷2	(03) 2÷8	(04) 5÷10
こたえ：	こたえ：	こたえ：	こたえ：

＿＿＿＿分＿＿＿＿秒

Copyright © Alpha.Inc All Rights Reserved.

割り切れるまで割ろう_10まで÷10まで(横)_問題

名前：＿＿＿＿＿＿＿＿＿＿＿＿＿＿＿＿.

割り切れるまで計算してください

(01) 9÷4	(02) 7÷2	(03) 7÷10	(04) 3÷5
こたえ：	こたえ：	こたえ：	こたえ：

＿＿＿＿分＿＿＿＿秒

Copyright © Alpha.Inc All Rights Reserved.

割り切れるまで割ろう_10まで÷10まで(横)_問題

名前：＿＿＿＿＿＿＿＿＿＿＿＿＿＿＿＿.

割り切れるまで計算してください

(01) 1÷8	(02) 6÷10	(03) 3÷10	(04) 3÷6
こたえ：	こたえ：	こたえ：	こたえ：

＿＿＿＿分＿＿＿＿秒

Copyright © Alpha.Inc All Rights Reserved.

割り切れるまで割ろう_10まで÷10まで(横)_問題

名前：＿＿＿＿＿＿＿＿＿＿＿＿＿＿＿＿.

割り切れるまで計算してください

(01) 6÷10	(02) 5÷4	(03) 3÷8	(04) 6÷8
こたえ：	こたえ：	こたえ：	こたえ：

＿＿＿＿分＿＿＿＿秒

Copyright © Alpha.Inc All Rights Reserved.

割り切れるまで割ろう_10まで÷10まで(横)_問題

名前：＿＿＿＿＿＿＿＿＿＿＿＿＿＿＿＿.

割り切れるまで計算してください

(01) 2÷8	(02) 9÷2	(03) 7÷10	(04) 6÷10
こたえ：	こたえ：	こたえ：	こたえ：

＿＿＿＿分＿＿＿＿秒

Copyright © Alpha.Inc All Rights Reserved.

割り切れるまで割ろう_10まで÷10まで(横)_問題

名前：＿＿＿＿＿＿＿＿＿＿＿＿＿＿＿＿.

割り切れるまで計算してください

(01) 7÷5	(02) 7÷2	(03) 2÷10	(04) 9÷2
こたえ：	こたえ：	こたえ：	こたえ：

＿＿＿＿分＿＿＿＿秒

Copyright © Alpha.Inc All Rights Reserved.

割り切れるまで割ろう_10まで÷10まで(横)_問題

名前：＿＿＿＿＿＿＿＿＿＿＿＿＿＿＿＿.

割り切れるまで計算してください

(01) 2÷5	(02) 5÷10	(03) 3÷6	(04) 1÷5
こたえ：	こたえ：	こたえ：	こたえ：

＿＿＿＿分＿＿＿＿秒

Copyright © Alpha.Inc All Rights Reserved.

割り切れるまで割ろう_10まで÷10まで(横)_問題

名前：＿＿＿＿＿＿＿＿＿＿＿＿＿＿＿＿.

割り切れるまで計算してください

(01) 7÷8	(02) 3÷8	(03) 6÷8	(04) 10÷8
こたえ：	こたえ：	こたえ：	こたえ：

＿＿＿＿分＿＿＿＿秒

Copyright © Alpha.Inc All Rights Reserved.

割り切れるまで割ろう_10まで÷10まで(横)_問題

名前：＿＿＿＿＿＿＿＿＿＿＿＿＿＿＿＿.

割り切れるまで計算してください

(01) 3÷10	(02) 8÷10	(03) 8÷5	(04) 6÷5
こたえ：	こたえ：	こたえ：	こたえ：

＿＿＿＿分＿＿＿＿秒

Copyright © Alpha.Inc All Rights Reserved.

割り切れるまで割ろう_10まで÷10まで(横)_問題

名前：＿＿＿＿＿＿＿＿＿＿＿＿＿＿＿＿.

割り切れるまで計算してください

(01) 2÷8	(02) 9÷5	(03) 3÷2	(04) 7÷4
こたえ：	こたえ：	こたえ：	こたえ：

＿＿＿＿分＿＿＿＿秒

Copyright © Alpha.Inc All Rights Reserved.

割り切れるまで割ろう_10まで÷10まで(横)_問題

名前：＿＿＿＿＿＿＿＿＿＿＿＿＿＿＿＿.

割り切れるまで計算してください

(01) 4÷8	(02) 6÷8	(03) 1÷8	(04) 10÷4
こたえ：	こたえ：	こたえ：	こたえ：

＿＿＿＿分＿＿＿＿秒

Copyright © Alpha.Inc All Rights Reserved.

割り切れるまで割ろう_10まで÷10まで(横)_問題

名前：＿＿＿＿＿＿＿＿＿＿＿＿＿＿＿＿.

割り切れるまで計算してください

(01) 2÷8	(02) 2÷5	(03) 6÷5	(04) 5÷4
こたえ：	こたえ：	こたえ：	こたえ：

＿＿＿＿分＿＿＿＿秒

Copyright © Alpha.Inc All Rights Reserved.

割り切れるまで割ろう_10まで÷10まで(横)_問題

名前：＿＿＿＿＿＿＿＿＿＿＿＿＿＿＿＿.

割り切れるまで計算してください

(01) 6÷10	(02) 9÷10	(03) 5÷4	(04) 9÷4
こたえ：	こたえ：	こたえ：	こたえ：

＿＿＿＿分＿＿＿＿秒

Copyright © Alpha.Inc All Rights Reserved.

割り切れるまで割ろう_10まで÷10まで(横)_問題

名前：＿＿＿＿＿＿＿＿＿＿＿＿＿＿＿＿.

割り切れるまで計算してください

(01) 2÷8	(02) 3÷4	(03) 6÷8	(04) 1÷8
こたえ：	こたえ：	こたえ：	こたえ：

＿＿＿＿分＿＿＿＿秒

Copyright © Alpha.Inc All Rights Reserved.

割り切れるまで割ろう_10まで÷10まで(横)_問題

名前：＿＿＿＿＿＿＿＿＿＿＿＿＿＿＿＿.

割り切れるまで計算してください

(01) 1÷10	(02) 8÷5	(03) 3÷8	(04) 9÷10
こたえ：	こたえ：	こたえ：	こたえ：

＿＿＿＿分＿＿＿＿秒

Copyright © Alpha.Inc All Rights Reserved.

割り切れるまで割ろう_10まで÷10まで(横)_問題

名前：＿＿＿＿＿＿＿＿＿＿＿＿＿＿＿＿.

割り切れるまで計算してください

(01) 1÷8	(02) 5÷4	(03) 10÷8	(04) 7÷10
こたえ：	こたえ：	こたえ：	こたえ：

＿＿＿＿分＿＿＿＿秒

Copyright © Alpha.Inc All Rights Reserved.

割り切れるまで割ろう_10まで÷10まで(横)_問題

名前：＿＿＿＿＿＿＿＿＿＿＿＿＿＿＿＿.

割り切れるまで計算してください

(01) 5÷8	(02) 2÷8	(03) 3÷6	(04) 2÷10
こたえ：	こたえ：	こたえ：	こたえ：

＿＿＿＿分＿＿＿＿秒

Copyright © Alpha.Inc All Rights Reserved.

割り切れるまで割ろう_10まで÷10まで(横)_問題

名前：＿＿＿＿＿＿＿＿＿＿＿＿＿＿＿＿.

割り切れるまで計算してください

(01) 9÷10	(02) 10÷8	(03) 1÷2	(04) 1÷10
こたえ：	こたえ：	こたえ：	こたえ：

＿＿＿＿分＿＿＿＿秒

Copyright © Alpha.Inc All Rights Reserved.

割り切れるまで割ろう_10まで÷10まで(横)_問題

名前：＿＿＿＿＿＿＿＿＿＿＿＿＿＿＿＿.

割り切れるまで計算してください

(01) 10÷8	(02) 1÷10	(03) 3÷5	(04) 3÷2
こたえ：	こたえ：	こたえ：	こたえ：

＿＿＿＿分＿＿＿＿秒

Copyright © Alpha.Inc All Rights Reserved.

割り切れるまで割ろう_10まで÷10まで(横)_問題

名前：＿＿＿＿＿＿＿＿＿＿＿＿＿＿＿＿.

割り切れるまで計算してください

(01) 5÷4	(02) 1÷4	(03) 10÷4	(04) 7÷4
こたえ：	こたえ：	こたえ：	こたえ：

＿＿＿＿分＿＿＿＿秒

Copyright © Alpha.Inc All Rights Reserved.

割り切れるまで割ろう_10まで÷10まで(横)_問題

名前：＿＿＿＿＿＿＿＿＿＿＿＿＿＿＿＿.

割り切れるまで計算してください

(01) 9÷2	(02) 6÷4	(03) 5÷2	(04) 1÷8
こたえ：	こたえ：	こたえ：	こたえ：

＿＿＿＿分＿＿＿＿秒

Copyright © Alpha.Inc All Rights Reserved.

割り切れるまで割ろう_10まで÷10まで(横)_問題

名前：＿＿＿＿＿＿＿＿＿＿＿＿＿＿＿＿.

割り切れるまで計算してください

(01) 8÷10	(02) 3÷2	(03) 7÷8	(04) 5÷4
こたえ：	こたえ：	こたえ：	こたえ：

＿＿＿＿分＿＿＿＿秒

Copyright © Alpha.Inc All Rights Reserved.

割り切れるまで割ろう_10まで÷10まで(横)_問題

名前：＿＿＿＿＿＿＿＿＿＿＿＿＿＿＿＿.

割り切れるまで計算してください

(01) 7÷5	(02) 1÷4	(03) 9÷2	(04) 2÷8
こたえ：	こたえ：	こたえ：	こたえ：

＿＿＿＿分＿＿＿＿秒

Copyright © Alpha.Inc All Rights Reserved.

割り切れるまで割ろう_10まで÷10まで(横)_問題

名前：＿＿＿＿＿＿＿＿＿＿＿＿＿＿＿＿.

割り切れるまで計算してください

(01) 9÷5	(02) 10÷8	(03) 7÷10	(04) 1÷10
こたえ：	こたえ：	こたえ：	こたえ：

＿＿＿＿分＿＿＿＿秒

Copyright © Alpha.Inc All Rights Reserved.

割り切れるまで割ろう_10まで÷10まで(横)_問題

名前：＿＿＿＿＿＿＿＿＿＿＿＿＿＿＿＿.

割り切れるまで計算してください

(01) 9÷8	(02) 6÷10	(03) 5÷4	(04) 4÷10
こたえ：	こたえ：	こたえ：	こたえ：

＿＿＿＿分＿＿＿＿秒

Copyright © Alpha.Inc All Rights Reserved.

割り切れるまで割ろう_10まで÷10まで(横)_問題

名前：＿＿＿＿＿＿＿＿＿＿＿＿＿＿＿＿.

割り切れるまで計算してください

(01) 8÷5	(02) 6÷8	(03) 4÷10	(04) 3÷8
こたえ：	こたえ：	こたえ：	こたえ：

＿＿＿＿分＿＿＿＿秒

Copyright © Alpha.Inc All Rights Reserved.

割り切れるまで割ろう_10まで÷10まで(横)_問題

名前：＿＿＿＿＿＿＿＿＿＿＿＿＿＿＿＿.

割り切れるまで計算してください

(01) 4÷8	(02) 3÷6	(03) 9÷5	(04) 2÷4
こたえ：	こたえ：	こたえ：	こたえ：

＿＿＿＿分＿＿＿＿秒

Copyright © Alpha.Inc All Rights Reserved.

割り切れるまで割ろう_10まで÷10まで(横)_問題

名前：＿＿＿＿＿＿＿＿＿＿＿＿＿＿＿＿.

割り切れるまで計算してください

(01) 5÷8	(02) 9÷6	(03) 7÷8	(04) 10÷4
こたえ：	こたえ：	こたえ：	こたえ：

＿＿＿＿分＿＿＿＿秒

Copyright © Alpha.Inc All Rights Reserved.

割り切れるまで割ろう_10まで÷10まで(横)_問題

名前：＿＿＿＿＿＿＿＿＿＿＿＿＿＿＿＿.

割り切れるまで計算してください

(01) 3÷5	(02) 7÷5	(03) 2÷10	(04) 5÷8
こたえ：	こたえ：	こたえ：	こたえ：

＿＿＿＿分＿＿＿＿秒

Copyright © Alpha.Inc All Rights Reserved.

割り切れるまで割ろう_10まで÷10まで(横)_問題

名前：＿＿＿＿＿＿＿＿＿＿＿＿＿＿＿＿.

割り切れるまで計算してください

(01) 2÷8	(02) 2÷10	(03) 5÷10	(04) 9÷8
こたえ：	こたえ：	こたえ：	こたえ：

＿＿＿＿分＿＿＿＿秒

Copyright © Alpha.Inc All Rights Reserved.

割り切れるまで割ろう_10まで÷10まで(横)_問題

名前：＿＿＿＿＿＿＿＿＿＿＿＿＿＿＿＿.

割り切れるまで計算してください

(01) 2÷10	(02) 9÷5	(03) 2÷5	(04) 5÷10
こたえ：	こたえ：	こたえ：	こたえ：

＿＿＿＿分＿＿＿＿秒

Copyright © Alpha.Inc All Rights Reserved.

割り切れるまで割ろう_10まで÷10まで(横)_問題

名前：＿＿＿＿＿＿＿＿＿＿＿＿＿＿＿＿.

割り切れるまで計算してください

(01) 6÷4	(02) 3÷10	(03) 6÷8	(04) 2÷5
こたえ：	こたえ：	こたえ：	こたえ：

＿＿＿＿分＿＿＿＿秒

Copyright © Alpha.Inc All Rights Reserved.

割り切れるまで割ろう_10まで÷10まで(横)_問題

名前：＿＿＿＿＿＿＿＿＿＿＿＿＿＿＿＿.

割り切れるまで計算してください

(01) 6÷4	(02) 6÷10	(03) 2÷5	(04) 10÷4
こたえ：	こたえ：	こたえ：	こたえ：

＿＿＿＿分＿＿＿＿秒

Copyright © Alpha.Inc All Rights Reserved.

割り切れるまで割ろう_10まで÷10まで(横)_問題

名前：＿＿＿＿＿＿＿＿＿＿＿＿＿＿＿＿.

割り切れるまで計算してください

(01) 1÷2	(02) 6÷10	(03) 4÷8	(04) 6÷8
こたえ：	こたえ：	こたえ：	こたえ：

＿＿＿＿分＿＿＿＿秒

Copyright © Alpha.Inc All Rights Reserved.

割り切れるまで割ろう_10まで÷10まで(横)_問題

名前：＿＿＿＿＿＿＿＿＿＿＿＿＿＿＿＿.

割り切れるまで計算してください

(01) 6÷8	(02) 9÷2	(03) 2÷5	(04) 2÷4
こたえ：	こたえ：	こたえ：	こたえ：

＿＿＿＿分＿＿＿＿秒

Copyright © Alpha.Inc All Rights Reserved.

割り切れるまで割ろう_10まで÷10まで(横)_問題

名前：＿＿＿＿＿＿＿＿＿＿＿＿＿＿＿＿.

割り切れるまで計算してください

(01) 2÷4	(02) 3÷10	(03) 4÷8	(04) 3÷8
こたえ：	こたえ：	こたえ：	こたえ：

＿＿＿＿分＿＿＿＿秒

Copyright © Alpha.Inc All Rights Reserved.

割り切れるまで割ろう_10まで÷10まで(横)_問題

名前：＿＿＿＿＿＿＿＿＿＿＿＿＿＿＿＿.

割り切れるまで計算してください

(01) 2÷4	(02) 2÷5	(03) 6÷8	(04) 2÷8
こたえ：	こたえ：	こたえ：	こたえ：

＿＿＿＿分＿＿＿＿秒

Copyright © Alpha.Inc All Rights Reserved.

割り切れるまで割ろう_10まで÷10まで(横)_問題

名前：＿＿＿＿＿＿＿＿＿＿＿＿＿＿＿＿.

割り切れるまで計算してください

(01) 7÷8	(02) 8÷10	(03) 2÷5	(04) 7÷5
こたえ：	こたえ：	こたえ：	こたえ：

＿＿＿＿分＿＿＿＿秒

Copyright © Alpha.Inc All Rights Reserved.

割り切れるまで割ろう_10まで÷10まで(横)_問題

名前：＿＿＿＿＿＿＿＿＿＿＿＿＿＿＿＿.

割り切れるまで計算してください

(01) 2÷10	(02) 9÷8	(03) 9÷10	(04) 7÷4
こたえ：	こたえ：	こたえ：	こたえ：

＿＿＿＿分＿＿＿＿秒

Copyright © Alpha.Inc All Rights Reserved.

割り切れるまで割ろう_10まで÷10まで(横)_問題

名前：＿＿＿＿＿＿＿＿＿＿＿＿＿＿＿＿.

割り切れるまで計算してください

(01) 10÷8	(02) 8÷5	(03) 9÷6	(04) 1÷2
こたえ：	こたえ：	こたえ：	こたえ：

＿＿＿＿分＿＿＿＿秒

Copyright © Alpha.Inc All Rights Reserved.

割り切れるまで割ろう_10まで÷10まで(横)_問題

名前：＿＿＿＿＿＿＿＿＿＿＿＿＿＿＿＿.

割り切れるまで計算してください

(01) 9÷2	(02) 1÷8	(03) 10÷4	(04) 6÷4
こたえ：	こたえ：	こたえ：	こたえ：

＿＿＿＿分＿＿＿＿秒

Copyright © Alpha.Inc All Rights Reserved.

割り切れるまで割ろう_10まで÷10まで(横)_問題

名前：＿＿＿＿＿＿＿＿＿＿＿＿＿＿＿＿.

割り切れるまで計算してください

(01) 4÷5	(02) 6÷10	(03) 10÷8	(04) 3÷4
こたえ：	こたえ：	こたえ：	こたえ：

＿＿＿＿分＿＿＿＿秒

Copyright © Alpha.Inc All Rights Reserved.

割り切れるまで割ろう_10まで÷10まで(横)_問題

名前：＿＿＿＿＿＿＿＿＿＿＿＿＿＿＿＿.

割り切れるまで計算してください

(01) 1÷2	(02) 9÷6	(03) 9÷4	(04) 6÷4
こたえ：	こたえ：	こたえ：	こたえ：

＿＿＿＿分＿＿＿＿秒

Copyright © Alpha.Inc All Rights Reserved.

割り切れるまで割ろう_10まで÷10まで(横)_問題

名前：＿＿＿＿＿＿＿＿＿＿＿＿＿＿＿＿.

割り切れるまで計算してください

(01) 2÷4	(02) 1÷8	(03) 3÷8	(04) 9÷10
こたえ：	こたえ：	こたえ：	こたえ：

＿＿＿＿分＿＿＿＿秒

Copyright © Alpha.Inc All Rights Reserved.

割り切れるまで割ろう_10まで÷10まで(横)_問題

名前：＿＿＿＿＿＿＿＿＿＿＿＿＿＿＿＿.

割り切れるまで計算してください

(01) 3÷10	(02) 5÷4	(03) 9÷6	(04) 7÷2
こたえ：	こたえ：	こたえ：	こたえ：

＿＿＿＿分＿＿＿＿秒

Copyright © Alpha.Inc All Rights Reserved.

割り切れるまで割ろう_10まで÷10まで(横)_問題

名前：＿＿＿＿＿＿＿＿＿＿＿＿＿＿＿＿.

割り切れるまで計算してください

(01) 9÷6	(02) 3÷6	(03) 5÷4	(04) 1÷8
こたえ：	こたえ：	こたえ：	こたえ：

＿＿＿＿分＿＿＿＿秒

Copyright © Alpha.Inc All Rights Reserved.

割り切れるまで割ろう_10まで÷10まで(横)_問題

名前：＿＿＿＿＿＿＿＿＿＿＿＿＿＿＿＿.

割り切れるまで計算してください

(01) 9÷10	(02) 7÷5	(03) 1÷10	(04) 10÷4
こたえ：	こたえ：	こたえ：	こたえ：

＿＿＿＿分＿＿＿＿秒

Copyright © Alpha.Inc All Rights Reserved.

割り切れるまで割ろう_10まで÷10まで(横)_問題

名前：＿＿＿＿＿＿＿＿＿＿＿＿＿＿＿＿.

割り切れるまで計算してください

(01) 3÷10	(02) 9÷2	(03) 2÷5	(04) 4÷10
こたえ：	こたえ：	こたえ：	こたえ：

＿＿＿＿分＿＿＿＿秒

Copyright © Alpha.Inc All Rights Reserved.

割り切れるまで割ろう_10まで÷10まで(横)_問題

名前：＿＿＿＿＿＿＿＿＿＿＿＿＿＿＿＿.

割り切れるまで計算してください

(01) 7÷5	(02) 8÷10	(03) 1÷2	(04) 10÷8
こたえ：	こたえ：	こたえ：	こたえ：

＿＿＿＿分＿＿＿＿秒

Copyright © Alpha.Inc All Rights Reserved.

割り切れるまで割ろう_10まで÷10まで(横)_問題

名前：＿＿＿＿＿＿＿＿＿＿＿＿＿＿＿＿.

割り切れるまで計算してください

(01) 7÷2	(02) 3÷5	(03) 5÷4	(04) 1÷10
こたえ：	こたえ：	こたえ：	こたえ：

＿＿＿＿分＿＿＿＿秒

Copyright © Alpha.Inc All Rights Reserved.

割り切れるまで割ろう_10まで÷10まで(横)_問題

名前：＿＿＿＿＿＿＿＿＿＿＿＿＿＿＿＿.

割り切れるまで計算してください

(01) 9÷4	(02) 10÷8	(03) 9÷2	(04) 2÷4
こたえ：	こたえ：	こたえ：	こたえ：

＿＿＿＿分＿＿＿＿秒

Copyright © Alpha.Inc All Rights Reserved.

割り切れるまで割ろう_10まで÷10まで(横)_問題

名前：＿＿＿＿＿＿＿＿＿＿＿＿＿＿＿＿.

割り切れるまで計算してください

(01) 3÷10	(02) 9÷8	(03) 9÷5	(04) 9÷6
こたえ：	こたえ：	こたえ：	こたえ：

＿＿＿＿分＿＿＿＿秒

Copyright © Alpha.Inc All Rights Reserved.

割り切れるまで割ろう_10まで÷10まで(横)_問題

名前：＿＿＿＿＿＿＿＿＿＿＿＿＿＿＿＿.

割り切れるまで計算してください

(01) 8÷5	(02) 1÷4	(03) 9÷5	(04) 3÷4
こたえ：	こたえ：	こたえ：	こたえ：

＿＿＿＿分＿＿＿＿秒

Copyright © Alpha.Inc All Rights Reserved.

割り切れるまで割ろう_10まで÷10まで(横)_問題

名前：＿＿＿＿＿＿＿＿＿＿＿＿＿＿＿＿.

割り切れるまで計算してください

(01) 3÷8	(02) 1÷4	(03) 8÷5	(04) 1÷10
こたえ：	こたえ：	こたえ：	こたえ：

＿＿＿＿分＿＿＿＿秒

Copyright © Alpha.Inc All Rights Reserved.

割り切れるまで割ろう_10まで÷10まで(横)_問題

名前：＿＿＿＿＿＿＿＿＿＿＿＿＿＿＿＿.

割り切れるまで計算してください

(01) 4÷8	(02) 10÷8	(03) 5÷4	(04) 6÷10
こたえ：	こたえ：	こたえ：	こたえ：

＿＿＿＿分＿＿＿＿秒

Copyright © Alpha.Inc All Rights Reserved.

割り切れるまで割ろう_10まで÷10まで(横)_問題

名前：＿＿＿＿＿＿＿＿＿＿＿＿＿＿＿＿.

割り切れるまで計算してください

(01) 3÷5	(02) 3÷10	(03) 7÷5	(04) 8÷5
こたえ：	こたえ：	こたえ：	こたえ：

＿＿＿＿分＿＿＿＿秒

Copyright © Alpha.Inc All Rights Reserved.

割り切れるまで割ろう_10まで÷10まで(横)_問題

名前：＿＿＿＿＿＿＿＿＿＿＿＿＿＿＿＿.

割り切れるまで計算してください

(01) 9÷4	(02) 5÷8	(03) 7÷10	(04) 2÷4
こたえ：	こたえ：	こたえ：	こたえ：

＿＿＿＿分＿＿＿＿秒

Copyright © Alpha.Inc All Rights Reserved.

割り切れるまで割ろう_10まで÷10まで(横)_問題

名前：＿＿＿＿＿＿＿＿＿＿＿＿＿＿＿＿.

割り切れるまで計算してください

(01) 4÷5	(02) 1÷10	(03) 8÷10	(04) 2÷8
こたえ：	こたえ：	こたえ：	こたえ：

＿＿＿＿分＿＿＿＿秒

Copyright © Alpha.Inc All Rights Reserved.

割り切れるまで割ろう_10まで÷10まで(横)_問題

名前：＿＿＿＿＿＿＿＿＿＿＿＿＿＿＿＿.

割り切れるまで計算してください

(01) 3÷6	(02) 4÷10	(03) 5÷10	(04) 9÷4
こたえ：	こたえ：	こたえ：	こたえ：

＿＿＿＿分＿＿＿＿秒

Copyright © Alpha.Inc All Rights Reserved.

割り切れるまで割ろう_10まで÷10まで(横)_問題

名前：＿＿＿＿＿＿＿＿＿＿＿＿＿＿＿＿.

割り切れるまで計算してください

(01) 1÷10	(02) 5÷4	(03) 6÷10	(04) 7÷4
こたえ：	こたえ：	こたえ：	こたえ：

＿＿＿＿分＿＿＿＿秒

Copyright © Alpha.Inc All Rights Reserved.

割り切れるまで割ろう_10まで÷10まで(横)_問題

名前：＿＿＿＿＿＿＿＿＿＿＿＿＿＿＿＿.

割り切れるまで計算してください

(01) 5÷2	(02) 1÷8	(03) 4÷10	(04) 3÷4
こたえ：	こたえ：	こたえ：	こたえ：

＿＿＿＿分＿＿＿＿秒

Copyright © Alpha.Inc All Rights Reserved.

割り切れるまで割ろう_10まで÷10まで(横)_問題

名前：＿＿＿＿＿＿＿＿＿＿＿＿＿＿＿＿.

割り切れるまで計算してください

(01) 1÷10	(02) 2÷10	(03) 7÷10	(04) 3÷5
こたえ：	こたえ：	こたえ：	こたえ：

＿＿＿＿分＿＿＿＿秒

Copyright © Alpha.Inc All Rights Reserved.

割り切れるまで割ろう_10まで÷10まで(横)_問題

名前：＿＿＿＿＿＿＿＿＿＿＿＿＿＿＿＿.

割り切れるまで計算してください

(01) 5÷10	(02) 7÷2	(03) 6÷8	(04) 9÷5
こたえ：	こたえ：	こたえ：	こたえ：

＿＿＿＿分＿＿＿＿秒

Copyright © Alpha.Inc All Rights Reserved.

割り切れるまで割ろう_10まで÷10まで(横)_問題

名前：＿＿＿＿＿＿＿＿＿＿＿＿＿＿＿＿.

割り切れるまで計算してください

(01) 9÷2	(02) 7÷4	(03) 2÷10	(04) 1÷2
こたえ：	こたえ：	こたえ：	こたえ：

＿＿＿＿分＿＿＿＿秒

Copyright © Alpha.Inc All Rights Reserved.

割り切れるまで割ろう_10まで÷10まで(横)_問題

名前：＿＿＿＿＿＿＿＿＿＿＿＿＿＿＿＿.

割り切れるまで計算してください

(01) 7÷5	(02) 7÷10	(03) 3÷4	(04) 2÷10
こたえ：	こたえ：	こたえ：	こたえ：

＿＿＿＿分＿＿＿＿秒

Copyright © Alpha.Inc All Rights Reserved.

割り切れるまで割ろう_10まで÷10まで(横)_問題

名前：＿＿＿＿＿＿＿＿＿＿＿＿＿＿＿＿.

割り切れるまで計算してください

(01) 7÷5	(02) 1÷2	(03) 9÷5	(04) 1÷10
こたえ：	こたえ：	こたえ：	こたえ：

＿＿＿＿分＿＿＿＿秒

Copyright © Alpha.Inc All Rights Reserved.

割り切れるまで割ろう_10まで÷10まで(横)_問題

名前：＿＿＿＿＿＿＿＿＿＿＿＿＿＿＿＿.

割り切れるまで計算してください

(01) 1÷5	(02) 6÷10	(03) 5÷4	(04) 3÷5
こたえ：	こたえ：	こたえ：	こたえ：

＿＿＿＿分＿＿＿＿秒

Copyright © Alpha.Inc All Rights Reserved.

割り切れるまで割ろう_10まで÷10まで(横)_問題

名前：＿＿＿＿＿＿＿＿＿＿＿＿＿＿＿＿.

割り切れるまで計算してください

(01) 8÷5	(02) 9÷10	(03) 5÷10	(04) 7÷8
こたえ：	こたえ：	こたえ：	こたえ：

＿＿＿＿分＿＿＿＿秒

Copyright © Alpha.Inc All Rights Reserved.

割り切れるまで割ろう_10まで÷10まで(横)_問題

名前：＿＿＿＿＿＿＿＿＿＿＿＿＿＿＿＿.

割り切れるまで計算してください

(01) 6÷10	(02) 2÷4	(03) 7÷2	(04) 7÷8
こたえ：	こたえ：	こたえ：	こたえ：

＿＿＿＿分＿＿＿＿秒

Copyright © Alpha.Inc All Rights Reserved.

割り切れるまで割ろう_10まで÷10まで(横)_問題

名前：＿＿＿＿＿＿＿＿＿＿＿＿＿＿＿＿.

割り切れるまで計算してください

(01) 7÷5	(02) 5÷8	(03) 7÷10	(04) 1÷4
こたえ：	こたえ：	こたえ：	こたえ：

＿＿＿＿分＿＿＿＿秒

Copyright © Alpha.Inc All Rights Reserved.

割り切れるまで割ろう_10まで÷10まで(横)_問題

名前：＿＿＿＿＿＿＿＿＿＿＿＿＿＿＿＿.

割り切れるまで計算してください

(01) 1÷5	(02) 7÷4	(03) 5÷8	(04) 3÷4
こたえ：	こたえ：	こたえ：	こたえ：

＿＿＿＿分＿＿＿＿秒

Copyright © Alpha.Inc All Rights Reserved.

割り切れるまで割ろう_10まで÷10まで(横)_問題

名前：＿＿＿＿＿＿＿＿＿＿＿＿＿＿＿＿.

割り切れるまで計算してください

(01) 6÷5	(02) 5÷2	(03) 2÷5	(04) 7÷10
こたえ：	こたえ：	こたえ：	こたえ：

＿＿＿＿分＿＿＿＿秒

Copyright © Alpha.Inc All Rights Reserved.

割り切れるまで割ろう_10まで÷10まで(横)_問題

名前：＿＿＿＿＿＿＿＿＿＿＿＿＿＿＿＿.

割り切れるまで計算してください

(01) 5÷8	(02) 4÷8	(03) 9÷4	(04) 5÷4
こたえ：	こたえ：	こたえ：	こたえ：

＿＿＿＿分＿＿＿＿秒

Copyright © Alpha.Inc All Rights Reserved.

割り切れるまで割ろう_10まで÷10まで(横)_問題

名前：＿＿＿＿＿＿＿＿＿＿＿＿＿＿＿＿.

割り切れるまで計算してください

(01) 3÷8	(02) 1÷2	(03) 2÷4	(04) 5÷4
こたえ：	こたえ：	こたえ：	こたえ：

＿＿＿＿分＿＿＿＿秒

Copyright © Alpha.Inc All Rights Reserved.

割り切れるまで割ろう_10まで÷10まで(横)_問題

名前：＿＿＿＿＿＿＿＿＿＿＿＿＿＿＿＿.

割り切れるまで計算してください

(01) 9÷2	(02) 6÷5	(03) 6÷8	(04) 7÷4
こたえ：	こたえ：	こたえ：	こたえ：

＿＿＿＿分＿＿＿＿秒

Copyright © Alpha.Inc All Rights Reserved.

割り切れるまで割ろう_10まで÷10まで(横)_問題

名前：＿＿＿＿＿＿＿＿＿＿＿＿＿＿＿＿.

割り切れるまで計算してください

(01) 3÷5	(02) 7÷4	(03) 3÷2	(04) 9÷10
こたえ：	こたえ：	こたえ：	こたえ：

＿＿＿＿分＿＿＿＿秒

Copyright © Alpha.Inc All Rights Reserved.

割り切れるまで割ろう_10まで÷10まで(横)_問題

名前：＿＿＿＿＿＿＿＿＿＿＿＿＿＿＿＿.

割り切れるまで計算してください

(01) 5÷2	(02) 1÷2	(03) 2÷10	(04) 9÷8
こたえ：	こたえ：	こたえ：	こたえ：

＿＿＿＿分＿＿＿＿秒

Copyright © Alpha.Inc All Rights Reserved.

割り切れるまで割ろう_10まで÷10まで(横)_問題

名前：＿＿＿＿＿＿＿＿＿＿＿＿＿＿＿＿.

割り切れるまで計算してください

(01) 8÷10	(02) 2÷5	(03) 3÷4	(04) 7÷4
こたえ：	こたえ：	こたえ：	こたえ：

＿＿＿＿分＿＿＿＿秒

Copyright © Alpha.Inc All Rights Reserved.

割り切れるまで割ろう_10まで÷10まで(横)_問題

名前：＿＿＿＿＿＿＿＿＿＿＿＿＿＿＿＿.

割り切れるまで計算してください

(01) 9÷6	(02) 4÷8	(03) 9÷2	(04) 3÷5
こたえ：	こたえ：	こたえ：	こたえ：

＿＿＿＿分＿＿＿＿秒

Copyright © Alpha.Inc All Rights Reserved.

割り切れるまで割ろう_10まで÷10まで(横)_問題

名前：＿＿＿＿＿＿＿＿＿＿＿＿＿＿＿＿.

割り切れるまで計算してください

(01) 6÷8	(02) 2÷10	(03) 8÷10	(04) 5÷10
こたえ：	こたえ：	こたえ：	こたえ：

＿＿＿＿分＿＿＿＿秒

Copyright © Alpha.Inc All Rights Reserved.

割り切れるまで割ろう_10まで÷10まで(横)_問題

名前：＿＿＿＿＿＿＿＿＿＿＿＿＿＿＿＿.

割り切れるまで計算してください

(01) 3÷4	(02) 1÷8	(03) 10÷4	(04) 10÷8
こたえ：	こたえ：	こたえ：	こたえ：

＿＿＿＿分＿＿＿＿秒

Copyright © Alpha.Inc All Rights Reserved.

割り切れるまで割ろう_10まで÷10まで(横)_問題

名前：＿＿＿＿＿＿＿＿＿＿＿＿＿＿＿＿.

割り切れるまで計算してください

(01) 3÷8	(02) 3÷2	(03) 5÷2	(04) 6÷8
こたえ：	こたえ：	こたえ：	こたえ：

＿＿＿＿分＿＿＿＿秒

Copyright © Alpha.Inc All Rights Reserved.

割り切れるまで割ろう_10まで÷10まで(横)_問題

名前：＿＿＿＿＿＿＿＿＿＿＿＿＿＿＿＿.

割り切れるまで計算してください

(01) 2÷8	(02) 8÷10	(03) 2÷10	(04) 4÷10
こたえ：	こたえ：	こたえ：	こたえ：

＿＿＿＿分＿＿＿＿秒

Copyright © Alpha.Inc All Rights Reserved.

割り切れるまで割ろう_10まで÷10まで(横)_問題

名前：＿＿＿＿＿＿＿＿＿＿＿＿＿＿＿＿.

割り切れるまで計算してください

(01) 2÷5	(02) 2÷8	(03) 3÷4	(04) 2÷10
こたえ：	こたえ：	こたえ：	こたえ：

＿＿＿＿分＿＿＿＿秒

Copyright © Alpha.Inc All Rights Reserved.

割り切れるまで割ろう_10まで÷10まで(横)_問題

名前：＿＿＿＿＿＿＿＿＿＿＿＿＿＿＿＿.

割り切れるまで計算してください

(01) 8÷5	(02) 5÷2	(03) 5÷8	(04) 3÷5
こたえ：	こたえ：	こたえ：	こたえ：

＿＿＿＿分＿＿＿＿秒

Copyright © Alpha.Inc All Rights Reserved.

割り切れるまで割ろう_10まで÷10まで(横)_問題

名前：＿＿＿＿＿＿＿＿＿＿＿＿＿＿＿＿.

割り切れるまで計算してください

(01) 9÷2	(02) 3÷2	(03) 6÷8	(04) 3÷8
こたえ：	こたえ：	こたえ：	こたえ：

＿＿＿＿分＿＿＿＿秒

Copyright © Alpha.Inc All Rights Reserved.

割り切れるまで割ろう_10まで÷10まで(横)_問題

名前：＿＿＿＿＿＿＿＿＿＿＿＿＿＿＿＿.

割り切れるまで計算してください

(01) 6÷10	(02) 5÷2	(03) 9÷10	(04) 5÷10
こたえ：	こたえ：	こたえ：	こたえ：

＿＿＿＿分＿＿＿＿秒

Copyright © Alpha.Inc All Rights Reserved.

割り切れるまで割ろう_10まで÷10まで(横)_問題

名前：＿＿＿＿＿＿＿＿＿＿＿＿＿＿＿＿.

割り切れるまで計算してください

(01) 3÷5	(02) 4÷8	(03) 1÷5	(04) 8÷5
こたえ：	こたえ：	こたえ：	こたえ：

＿＿＿＿分＿＿＿＿秒

Copyright © Alpha.Inc All Rights Reserved.

割り切れるまで割ろう_10まで÷10まで(横)_問題

名前：＿＿＿＿＿＿＿＿＿＿＿＿＿＿＿＿.

割り切れるまで計算してください

(01) 5÷2	(02) 5÷8	(03) 3÷4	(04) 6÷10
こたえ：	こたえ：	こたえ：	こたえ：

＿＿＿＿分＿＿＿＿秒

Copyright © Alpha.Inc All Rights Reserved.

割り切れるまで割ろう_10まで÷10まで(横)_問題

名前：＿＿＿＿＿＿＿＿＿＿＿＿＿＿＿＿.

割り切れるまで計算してください

(01) 4÷10	(02) 10÷8	(03) 9÷4	(04) 2÷8
こたえ：	こたえ：	こたえ：	こたえ：

＿＿＿＿分＿＿＿＿秒

Copyright © Alpha.Inc All Rights Reserved.

割り切れるまで割ろう_10まで÷10まで(横)_問題

名前：＿＿＿＿＿＿＿＿＿＿＿＿＿＿＿＿.

割り切れるまで計算してください

(01) 7÷2	(02) 7÷5	(03) 5÷4	(04) 5÷2
こたえ：	こたえ：	こたえ：	こたえ：

＿＿＿＿分＿＿＿＿秒

Copyright © Alpha.Inc All Rights Reserved.

割り切れるまで割ろう_10まで÷10まで(横)_問題

名前：＿＿＿＿＿＿＿＿＿＿＿＿＿＿＿＿.

割り切れるまで計算してください

(01) 4÷10	(02) 7÷10	(03) 1÷8	(04) 1÷2
こたえ：	こたえ：	こたえ：	こたえ：

＿＿＿＿分＿＿＿＿秒

Copyright © Alpha.Inc All Rights Reserved.

割り切れるまで割ろう_10まで÷10まで(横)_問題

名前：＿＿＿＿＿＿＿＿＿＿＿＿＿＿＿＿.

割り切れるまで計算してください

(01) 6÷5	(02) 9÷5	(03) 9÷8	(04) 3÷10
こたえ：	こたえ：	こたえ：	こたえ：

＿＿＿＿分＿＿＿＿秒

Copyright © Alpha.Inc All Rights Reserved.

割り切れるまで割ろう_10まで÷10まで(横)_問題

名前：＿＿＿＿＿＿＿＿＿＿＿＿＿＿＿＿.

割り切れるまで計算してください

(01) 3÷4	(02) 5÷4	(03) 3÷5	(04) 3÷2
こたえ：	こたえ：	こたえ：	こたえ：

＿＿＿＿分＿＿＿＿秒

Copyright © Alpha.Inc All Rights Reserved.

割り切れるまで割ろう_10まで÷10まで(横)_問題

名前：＿＿＿＿＿＿＿＿＿＿＿＿＿＿＿＿.

割り切れるまで計算してください

(01) 8÷5	(02) 2÷5	(03) 3÷2	(04) 7÷10
こたえ：	こたえ：	こたえ：	こたえ：

＿＿＿＿分＿＿＿＿秒

Copyright © Alpha.Inc All Rights Reserved.

割り切れるまで割ろう_10まで÷10まで(横)_問題

名前：＿＿＿＿＿＿＿＿＿＿＿＿＿＿＿＿.

割り切れるまで計算してください

(01) 7÷4	(02) 1÷5	(03) 2÷10	(04) 9÷5
こたえ：	こたえ：	こたえ：	こたえ：

＿＿＿＿分＿＿＿＿秒

Copyright © Alpha.Inc All Rights Reserved.

割り切れるまで割ろう_10まで÷10まで(横)_問題

名前：＿＿＿＿＿＿＿＿＿＿＿＿＿＿＿＿.

割り切れるまで計算してください

(01) 9÷6	(02) 5÷8	(03) 5÷4	(04) 2÷5
こたえ：	こたえ：	こたえ：	こたえ：

＿＿＿＿分＿＿＿＿秒

Copyright © Alpha.Inc All Rights Reserved.

割り切れるまで割ろう_10まで÷10まで(横)_問題

名前：＿＿＿＿＿＿＿＿＿＿＿＿＿＿＿＿.

割り切れるまで計算してください

(01) 3÷4	(02) 5÷2	(03) 9÷8	(04) 5÷10
こたえ：	こたえ：	こたえ：	こたえ：

＿＿＿＿分＿＿＿＿秒

Copyright © Alpha.Inc All Rights Reserved.

割り切れるまで割ろう_10まで÷10まで(横)_問題

名前：＿＿＿＿＿＿＿＿＿＿＿＿＿＿＿＿.

割り切れるまで計算してください

(01) 6÷10	(02) 8÷10	(03) 9÷8	(04) 3÷5
こたえ：	こたえ：	こたえ：	こたえ：

＿＿＿＿分＿＿＿＿秒

Copyright © Alpha.Inc All Rights Reserved.

割り切れるまで割ろう_10まで÷10まで(横)_問題

名前：＿＿＿＿＿＿＿＿＿＿＿＿＿＿＿＿.

割り切れるまで計算してください

(01) 7÷10	(02) 6÷5	(03) 5÷10	(04) 1÷4
こたえ：	こたえ：	こたえ：	こたえ：

＿＿＿＿分＿＿＿＿秒

Copyright © Alpha.Inc All Rights Reserved.

割り切れるまで割ろう_10まで÷10まで(横)_問題

名前：＿＿＿＿＿＿＿＿＿＿＿＿＿＿＿＿.

割り切れるまで計算してください

(01) 1÷2	(02) 4÷10	(03) 4÷8	(04) 2÷8
こたえ：	こたえ：	こたえ：	こたえ：

＿＿＿＿分＿＿＿＿秒

Copyright © Alpha.Inc All Rights Reserved.

割り切れるまで割ろう_10まで÷10まで(横)_問題

名前：＿＿＿＿＿＿＿＿＿＿＿＿＿＿＿＿.

割り切れるまで計算してください

(01) 5÷2	(02) 6÷4	(03) 6÷5	(04) 1÷2
こたえ：	こたえ：	こたえ：	こたえ：

＿＿＿＿分＿＿＿＿秒

Copyright © Alpha.Inc All Rights Reserved.

割り切れるまで割ろう_10まで÷10まで(横)_問題

名前：＿＿＿＿＿＿＿＿＿＿＿＿＿＿＿＿.

割り切れるまで計算してください

(01) 9÷8	(02) 3÷6	(03) 2÷8	(04) 1÷4
こたえ：	こたえ：	こたえ：	こたえ：

＿＿＿＿分＿＿＿＿秒

Copyright © Alpha.Inc All Rights Reserved.

割り切れるまで割ろう_10まで÷10まで(横)_問題

名前：＿＿＿＿＿＿＿＿＿＿＿＿＿＿＿＿.

割り切れるまで計算してください

(01) 6÷10	(02) 1÷4	(03) 5÷2	(04) 1÷2
こたえ：	こたえ：	こたえ：	こたえ：

＿＿＿＿分＿＿＿＿秒

Copyright © Alpha.Inc All Rights Reserved.

割り切れるまで割ろう_10まで÷10まで(横)_問題

名前：＿＿＿＿＿＿＿＿＿＿＿＿＿＿＿＿.

割り切れるまで計算してください

(01) 6÷10	(02) 8÷5	(03) 1÷10	(04) 2÷10
こたえ：	こたえ：	こたえ：	こたえ：

＿＿＿＿分＿＿＿＿秒

Copyright © Alpha.Inc All Rights Reserved.

割り切れるまで割ろう_10まで÷10まで(横)_問題

名前：＿＿＿＿＿＿＿＿＿＿＿＿＿＿＿＿.

割り切れるまで計算してください

(01) 7÷10	(02) 10÷8	(03) 1÷2	(04) 9÷2
こたえ：	こたえ：	こたえ：	こたえ：

＿＿＿＿分＿＿＿＿秒

Copyright © Alpha.Inc All Rights Reserved.

割り切れるまで割ろう_10まで÷10まで(横)_問題

名前：＿＿＿＿＿＿＿＿＿＿＿＿＿＿＿＿.

割り切れるまで計算してください

(01) 6÷10	(02) 9÷2	(03) 6÷5	(04) 7÷4
こたえ：	こたえ：	こたえ：	こたえ：

＿＿＿＿分＿＿＿＿秒

Copyright © Alpha.Inc All Rights Reserved.

割り切れるまで割ろう_10まで÷10まで(横)_問題

名前：＿＿＿＿＿＿＿＿＿＿＿＿＿＿＿＿.

割り切れるまで計算してください

(01) 2÷4	(02) 9÷6	(03) 6÷8	(04) 7÷4
こたえ：	こたえ：	こたえ：	こたえ：

＿＿＿＿分＿＿＿＿秒

Copyright © Alpha.Inc All Rights Reserved.

割り切れるまで割ろう_10まで÷10まで(横)_問題

名前：＿＿＿＿＿＿＿＿＿＿＿＿＿＿＿＿.

割り切れるまで計算してください

(01) 3÷2	(02) 3÷6	(03) 9÷6	(04) 3÷5
こたえ：	こたえ：	こたえ：	こたえ：

＿＿＿＿分＿＿＿＿秒

Copyright © Alpha.Inc All Rights Reserved.

割り切れるまで割ろう_10まで÷10まで(横)_問題

名前：＿＿＿＿＿＿＿＿＿＿＿＿＿＿＿＿.

割り切れるまで計算してください

(01) 3÷6	(02) 5÷8	(03) 9÷10	(04) 1÷2
こたえ：	こたえ：	こたえ：	こたえ：

＿＿＿＿分＿＿＿＿秒

Copyright © Alpha.Inc All Rights Reserved.

割り切れるまで割ろう_10まで÷10まで(横)_問題

名前：＿＿＿＿＿＿＿＿＿＿＿＿＿＿＿＿.

割り切れるまで計算してください

(01) 3÷2	(02) 1÷8	(03) 9÷6	(04) 1÷5
こたえ：	こたえ：	こたえ：	こたえ：

＿＿＿＿分＿＿＿＿秒

Copyright © Alpha.Inc All Rights Reserved.

割り切れるまで割ろう_10まで÷10まで(横)_問題

名前：＿＿＿＿＿＿＿＿＿＿＿＿＿＿＿＿.

割り切れるまで計算してください

(01) 9÷10	(02) 7÷2	(03) 9÷8	(04) 10÷8
こたえ：	こたえ：	こたえ：	こたえ：

＿＿＿＿分＿＿＿＿秒

Copyright © Alpha.Inc All Rights Reserved.

割り切れるまで割ろう_10まで÷10まで(横)_問題

名前：＿＿＿＿＿＿＿＿＿＿＿＿＿＿＿＿.

割り切れるまで計算してください

(01) 2÷10	(02) 4÷10	(03) 2÷8	(04) 9÷8
こたえ：	こたえ：	こたえ：	こたえ：

＿＿＿＿分＿＿＿＿秒

Copyright © Alpha.Inc All Rights Reserved.

割り切れるまで割ろう_10まで÷10まで(横)_問題

名前：＿＿＿＿＿＿＿＿＿＿＿＿＿＿＿＿.

割り切れるまで計算してください

(01) 1÷8	(02) 7÷10	(03) 8÷5	(04) 3÷6
こたえ：	こたえ：	こたえ：	こたえ：

＿＿＿＿分＿＿＿＿秒

Copyright © Alpha.Inc All Rights Reserved.

割り切れるまで割ろう_10まで÷10まで(横)_問題

名前：＿＿＿＿＿＿＿＿＿＿＿＿＿＿＿＿.

割り切れるまで計算してください

(01) 9÷8	(02) 2÷4	(03) 6÷4	(04) 6÷5
こたえ：	こたえ：	こたえ：	こたえ：

＿＿＿＿分＿＿＿＿秒

Copyright © Alpha.Inc All Rights Reserved.

割り切れるまで割ろう_10まで÷10まで(横)_問題

名前：＿＿＿＿＿＿＿＿＿＿＿＿＿＿＿＿.

割り切れるまで計算してください

(01) 5÷4	(02) 2÷8	(03) 4÷5	(04) 1÷10
こたえ：	こたえ：	こたえ：	こたえ：

＿＿＿＿分＿＿＿＿秒

Copyright © Alpha.Inc All Rights Reserved.

割り切れるまで割ろう_10まで÷10まで(横)_問題

名前：＿＿＿＿＿＿＿＿＿＿＿＿＿＿＿＿.

割り切れるまで計算してください

(01) 1÷4	(02) 5÷4	(03) 1÷8	(04) 8÷10
こたえ：	こたえ：	こたえ：	こたえ：

＿＿＿＿分＿＿＿＿秒

Copyright © Alpha.Inc All Rights Reserved.

割り切れるまで割ろう_10まで÷10まで(横)_問題

名前：＿＿＿＿＿＿＿＿＿＿＿＿＿＿＿＿.

割り切れるまで計算してください

(01) 5÷4	(02) 5÷8	(03) 2÷4	(04) 9÷5
こたえ：	こたえ：	こたえ：	こたえ：

＿＿＿＿分＿＿＿＿秒

Copyright © Alpha.Inc All Rights Reserved.

割り切れるまで割ろう_10まで÷10まで(横)_問題

名前：＿＿＿＿＿＿＿＿＿＿＿＿＿＿＿＿.

割り切れるまで計算してください

(01) 10÷4	(02) 2÷10	(03) 1÷4	(04) 9÷6
こたえ：	こたえ：	こたえ：	こたえ：

＿＿＿＿分＿＿＿＿秒

Copyright © Alpha.Inc All Rights Reserved.

割り切れるまで割ろう_10まで÷10まで(横)_問題

名前：＿＿＿＿＿＿＿＿＿＿＿＿＿＿＿＿.

割り切れるまで計算してください

(01) 5÷10	(02) 5÷4	(03) 7÷2	(04) 9÷10
こたえ：	こたえ：	こたえ：	こたえ：

＿＿＿＿分＿＿＿＿秒

Copyright © Alpha.Inc All Rights Reserved.

割り切れるまで割ろう_10まで÷10まで(横)_問題

名前：＿＿＿＿＿＿＿＿＿＿＿＿＿＿＿＿.

割り切れるまで計算してください

(01) 2÷10	(02) 1÷4	(03) 9÷10	(04) 2÷5
こたえ：	こたえ：	こたえ：	こたえ：

＿＿＿＿分＿＿＿＿秒

Copyright © Alpha.Inc All Rights Reserved.

割り切れるまで割ろう_10まで÷10まで(横)_問題

名前：＿＿＿＿＿＿＿＿＿＿＿＿＿＿＿＿.

割り切れるまで計算してください

(01) 9÷6	(02) 3÷5	(03) 6÷10	(04) 9÷10
こたえ：	こたえ：	こたえ：	こたえ：

＿＿＿＿分＿＿＿＿秒

Copyright © Alpha.Inc All Rights Reserved.

割り切れるまで割ろう_10まで÷10まで(横)_問題

名前：＿＿＿＿＿＿＿＿＿＿＿＿＿＿＿＿.

割り切れるまで計算してください

(01) 10÷4	(02) 4÷10	(03) 3÷4	(04) 9÷8
こたえ：	こたえ：	こたえ：	こたえ：

＿＿＿＿分＿＿＿＿秒

Copyright © Alpha.Inc All Rights Reserved.

割り切れるまで割ろう_10まで÷10まで(横)_問題

名前：＿＿＿＿＿＿＿＿＿＿＿＿＿＿＿＿.

割り切れるまで計算してください

(01) 7÷4	(02) 3÷2	(03) 8÷10	(04) 5÷4
こたえ：	こたえ：	こたえ：	こたえ：

＿＿＿＿分＿＿＿＿秒

Copyright © Alpha.Inc All Rights Reserved.

割り切れるまで割ろう_10まで÷10まで(横)_問題

名前：＿＿＿＿＿＿＿＿＿＿＿＿＿＿＿＿.

割り切れるまで計算してください

(01) 5÷4	(02) 5÷10	(03) 4÷5	(04) 9÷5
こたえ：	こたえ：	こたえ：	こたえ：

＿＿＿＿分＿＿＿＿秒

Copyright © Alpha.Inc All Rights Reserved.

割り切れるまで割ろう_10まで÷10まで(横)_問題

名前：＿＿＿＿＿＿＿＿＿＿＿＿＿＿＿＿.

割り切れるまで計算してください

(01) 3÷8	(02) 2÷5	(03) 1÷4	(04) 9÷2
こたえ：	こたえ：	こたえ：	こたえ：

＿＿＿＿分＿＿＿＿秒

Copyright © Alpha.Inc All Rights Reserved.

割り切れるまで割ろう_10まで÷10まで(横)_問題

名前：＿＿＿＿＿＿＿＿＿＿＿＿＿＿＿＿.

割り切れるまで計算してください

(01) 6÷10	(02) 6÷5	(03) 5÷2	(04) 3÷10
こたえ：	こたえ：	こたえ：	こたえ：

＿＿＿＿分＿＿＿＿秒

Copyright © Alpha.Inc All Rights Reserved.

割り切れるまで割ろう_10まで÷10まで(横)_問題

名前：＿＿＿＿＿＿＿＿＿＿＿＿＿＿＿＿.

割り切れるまで計算してください

(01) 6÷4	(02) 2÷10	(03) 5÷10	(04) 7÷5
こたえ：	こたえ：	こたえ：	こたえ：

＿＿＿＿分＿＿＿＿秒

Copyright © Alpha.Inc All Rights Reserved.

割り切れるまで割ろう_10まで÷10まで(横)_問題

名前：＿＿＿＿＿＿＿＿＿＿＿＿＿＿＿＿.

割り切れるまで計算してください

(01) 1÷2	(02) 5÷10	(03) 6÷8	(04) 9÷4
こたえ：	こたえ：	こたえ：	こたえ：

＿＿＿＿分＿＿＿＿秒

Copyright © Alpha.Inc All Rights Reserved.

割り切れるまで割ろう_10まで÷10まで(横)_問題

名前：＿＿＿＿＿＿＿＿＿＿＿＿＿＿＿＿.

割り切れるまで計算してください

(01) 5÷8	(02) 1÷10	(03) 7÷2	(04) 1÷5
こたえ：	こたえ：	こたえ：	こたえ：

＿＿＿＿分＿＿＿＿秒

Copyright © Alpha.Inc All Rights Reserved.

割り切れるまで割ろう_10まで÷10まで(横)_問題

名前：＿＿＿＿＿＿＿＿＿＿＿＿＿＿＿＿.

割り切れるまで計算してください

(01) 1÷5	(02) 2÷4	(03) 3÷6	(04) 5÷2
こたえ：	こたえ：	こたえ：	こたえ：

＿＿＿＿分＿＿＿＿秒

Copyright © Alpha.Inc All Rights Reserved.

割り切れるまで割ろう_10まで÷10まで(横)_問題

名前：＿＿＿＿＿＿＿＿＿＿＿＿＿＿＿＿.

割り切れるまで計算してください

(01) 7÷2	(02) 9÷2	(03) 8÷5	(04) 3÷2
こたえ：	こたえ：	こたえ：	こたえ：

＿＿＿＿分＿＿＿＿秒

Copyright © Alpha.Inc All Rights Reserved.

割り切れるまで割ろう_10まで÷10まで(横)_問題

名前：＿＿＿＿＿＿＿＿＿＿＿＿＿＿＿＿.

割り切れるまで計算してください

(01) 2÷10	(02) 3÷10	(03) 1÷4	(04) 7÷2
こたえ：	こたえ：	こたえ：	こたえ：

＿＿＿＿分＿＿＿＿秒

Copyright © Alpha.Inc All Rights Reserved.

割り切れるまで割ろう_10まで÷10まで(横)_問題

名前：＿＿＿＿＿＿＿＿＿＿＿＿＿＿＿＿.

割り切れるまで計算してください

(01) 3÷4	(02) 10÷8	(03) 6÷5	(04) 5÷10
こたえ：	こたえ：	こたえ：	こたえ：

＿＿＿＿分＿＿＿＿秒

Copyright © Alpha.Inc All Rights Reserved.

割り切れるまで割ろう_10まで÷10まで(横)_問題

名前：＿＿＿＿＿＿＿＿＿＿＿＿＿＿＿＿.

割り切れるまで計算してください

(01) 7÷2	(02) 8÷10	(03) 6÷4	(04) 9÷10
こたえ：	こたえ：	こたえ：	こたえ：

＿＿＿＿分＿＿＿＿秒

Copyright © Alpha.Inc All Rights Reserved.

割り切れるまで割ろう_10まで÷10まで(横)_問題

名前：＿＿＿＿＿＿＿＿＿＿＿＿＿＿＿＿.

割り切れるまで計算してください

(01) 3÷6	(02) 3÷10	(03) 4÷8	(04) 1÷8
こたえ：	こたえ：	こたえ：	こたえ：

＿＿＿＿分＿＿＿＿秒

Copyright © Alpha.Inc All Rights Reserved.

割り切れるまで割ろう_10まで÷10まで(横)_問題

名前：＿＿＿＿＿＿＿＿＿＿＿＿＿＿＿＿.

割り切れるまで計算してください

(01) 5÷10	(02) 3÷10	(03) 1÷2	(04) 10÷4
こたえ：	こたえ：	こたえ：	こたえ：

＿＿＿＿分＿＿＿＿秒

Copyright © Alpha.Inc All Rights Reserved.

割り切れるまで割ろう_10まで÷10まで(横)_問題

名前：＿＿＿＿＿＿＿＿＿＿＿＿＿＿＿＿.

割り切れるまで計算してください

(01) 1÷10	(02) 10÷4	(03) 3÷6	(04) 7÷8
こたえ：	こたえ：	こたえ：	こたえ：

＿＿＿＿分＿＿＿＿秒

Copyright © Alpha.Inc All Rights Reserved.

割り切れるまで割ろう_10まで÷10まで(横)_問題

名前：＿＿＿＿＿＿＿＿＿＿＿＿＿＿＿＿.

割り切れるまで計算してください

(01) 10÷8	(02) 10÷4	(03) 7÷8	(04) 8÷5
こたえ：	こたえ：	こたえ：	こたえ：

＿＿＿＿分＿＿＿＿秒

Copyright © Alpha.Inc All Rights Reserved.

割り切れるまで割ろう_10まで÷10まで(横)_問題

名前：＿＿＿＿＿＿＿＿＿＿＿＿＿＿＿＿.

割り切れるまで計算してください

(01) 7÷4	(02) 4÷8	(03) 10÷8	(04) 5÷10
こたえ：	こたえ：	こたえ：	こたえ：

＿＿＿＿分＿＿＿＿秒

Copyright © Alpha.Inc All Rights Reserved.

割り切れるまで割ろう_10まで÷10まで(横)_問題

名前：＿＿＿＿＿＿＿＿＿＿＿＿＿＿＿＿.

割り切れるまで計算してください

(01) 5÷8	(02) 5÷2	(03) 1÷8	(04) 2÷8
こたえ：	こたえ：	こたえ：	こたえ：

＿＿＿＿分＿＿＿＿秒

Copyright © Alpha.Inc All Rights Reserved.

割り切れるまで割ろう_10まで÷10まで(横)_問題

名前：＿＿＿＿＿＿＿＿＿＿＿＿＿＿＿＿.

割り切れるまで計算してください

(01) 4÷5	(02) 1÷8	(03) 2÷8	(04) 9÷5
こたえ：	こたえ：	こたえ：	こたえ：

＿＿＿＿分＿＿＿＿秒

Copyright © Alpha.Inc All Rights Reserved.

割り切れるまで割ろう_10まで÷10まで(横)_問題

名前：＿＿＿＿＿＿＿＿＿＿＿＿＿＿＿＿.

割り切れるまで計算してください

(01) 5÷4	(02) 4÷5	(03) 3÷8	(04) 2÷5
こたえ：	こたえ：	こたえ：	こたえ：

＿＿＿＿分＿＿＿＿秒

Copyright © Alpha.Inc All Rights Reserved.

割り切れるまで割ろう_10まで÷10まで(横)_問題

名前：＿＿＿＿＿＿＿＿＿＿＿＿＿＿＿＿.

割り切れるまで計算してください

(01) 1÷8	(02) 1÷2	(03) 2÷8	(04) 5÷4
こたえ：	こたえ：	こたえ：	こたえ：

＿＿＿＿分＿＿＿＿秒

Copyright © Alpha.Inc All Rights Reserved.

割り切れるまで割ろう_10まで÷10まで(横)_問題

名前：＿＿＿＿＿＿＿＿＿＿＿＿＿＿＿＿.

割り切れるまで計算してください

(01) 4÷8	(02) 6÷8	(03) 5÷2	(04) 10÷8
こたえ：	こたえ：	こたえ：	こたえ：

＿＿＿＿分＿＿＿＿秒

Copyright © Alpha.Inc All Rights Reserved.

割り切れるまで割ろう_10まで÷10まで(横)_問題

名前：＿＿＿＿＿＿＿＿＿＿＿＿＿＿＿＿.

割り切れるまで計算してください

(01) 4÷5	(02) 10÷8	(03) 9÷4	(04) 4÷8
こたえ：	こたえ：	こたえ：	こたえ：

＿＿＿＿分＿＿＿＿秒

Copyright © Alpha.Inc All Rights Reserved.

割り切れるまで割ろう_10まで÷10まで(横)_問題

名前：＿＿＿＿＿＿＿＿＿＿＿＿＿＿＿＿.

割り切れるまで計算してください

(01) 3÷2	(02) 9÷6	(03) 10÷4	(04) 4÷8
こたえ：	こたえ：	こたえ：	こたえ：

＿＿＿＿分＿＿＿＿秒

Copyright © Alpha.Inc All Rights Reserved.

割り切れるまで割ろう_10まで÷10まで(横)_問題

名前：＿＿＿＿＿＿＿＿＿＿＿＿＿＿＿＿.

割り切れるまで計算してください

(01) 3÷5	(02) 6÷8	(03) 1÷10	(04) 10÷8
こたえ：	こたえ：	こたえ：	こたえ：

＿＿＿＿分＿＿＿＿秒

Copyright © Alpha.Inc All Rights Reserved.

割り切れるまで割ろう_10まで÷10まで(横)_問題

名前：＿＿＿＿＿＿＿＿＿＿＿＿＿＿＿＿.

割り切れるまで計算してください

(01) 7÷2	(02) 9÷5	(03) 9÷8	(04) 9÷6
こたえ：	こたえ：	こたえ：	こたえ：

＿＿＿＿分＿＿＿＿秒

Copyright © Alpha.Inc All Rights Reserved.

割り切れるまで割ろう_10まで÷10まで(横)_問題

名前：＿＿＿＿＿＿＿＿＿＿＿＿＿＿＿＿.

割り切れるまで計算してください

(01) 9÷6	(02) 9÷8	(03) 7÷4	(04) 7÷2
こたえ：	こたえ：	こたえ：	こたえ：

＿＿＿＿分＿＿＿＿秒

Copyright © Alpha.Inc All Rights Reserved.

割り切れるまで割ろう_10まで÷10まで(横)_問題

名前：＿＿＿＿＿＿＿＿＿＿＿＿＿＿＿＿.

割り切れるまで計算してください

(01) 3÷8	(02) 8÷10	(03) 7÷10	(04) 2÷5
こたえ：	こたえ：	こたえ：	こたえ：

＿＿＿＿分＿＿＿＿秒

Copyright © Alpha.Inc All Rights Reserved.

割り切れるまで割ろう_10まで÷10まで(横)_問題

名前：＿＿＿＿＿＿＿＿＿＿＿＿＿＿＿＿.

割り切れるまで計算してください

(01) 2÷5	(02) 6÷10	(03) 4÷10	(04) 2÷4
こたえ：	こたえ：	こたえ：	こたえ：

＿＿＿＿分＿＿＿＿秒

Copyright © Alpha.Inc All Rights Reserved.

割り切れるまで割ろう_10まで÷10まで(横)_問題

名前：＿＿＿＿＿＿＿＿＿＿＿＿＿＿＿＿.

割り切れるまで計算してください

(01) 2÷8	(02) 4÷10	(03) 3÷6	(04) 7÷4
こたえ：	こたえ：	こたえ：	こたえ：

＿＿＿＿分＿＿＿＿秒

Copyright © Alpha.Inc All Rights Reserved.

割り切れるまで割ろう_10まで÷10まで(横)_問題

名前：＿＿＿＿＿＿＿＿＿＿＿＿＿＿＿＿.

割り切れるまで計算してください

(01) 2÷4	(02) 2÷8	(03) 3÷5	(04) 9÷10
こたえ：	こたえ：	こたえ：	こたえ：

＿＿＿＿分＿＿＿＿秒

Copyright © Alpha.Inc All Rights Reserved.

割り切れるまで割ろう_10まで÷10まで(横)_問題

名前：＿＿＿＿＿＿＿＿＿＿＿＿＿＿＿＿.

割り切れるまで計算してください

(01) 5÷2	(02) 3÷2	(03) 4÷10	(04) 6÷10
こたえ：	こたえ：	こたえ：	こたえ：

＿＿＿＿分＿＿＿＿秒

Copyright © Alpha.Inc All Rights Reserved.

割り切れるまで割ろう_10まで÷10まで(横)_問題

名前：＿＿＿＿＿＿＿＿＿＿＿＿＿＿＿＿.

割り切れるまで計算してください

(01) 3÷10	(02) 10÷8	(03) 9÷2	(04) 6÷10
こたえ：	こたえ：	こたえ：	こたえ：

＿＿＿＿分＿＿＿＿秒

Copyright © Alpha.Inc All Rights Reserved.

割り切れるまで割ろう_10まで÷10まで(横)_問題

名前：＿＿＿＿＿＿＿＿＿＿＿＿＿＿＿＿.

割り切れるまで計算してください

(01) 6÷8	(02) 4÷5	(03) 7÷8	(04) 6÷10
こたえ：	こたえ：	こたえ：	こたえ：

＿＿＿＿分＿＿＿＿秒

Copyright © Alpha.Inc All Rights Reserved.

割り切れるまで割ろう_10まで÷10まで(横)_問題

名前：＿＿＿＿＿＿＿＿＿＿＿＿＿＿＿＿.

割り切れるまで計算してください

(01) 4÷10	(02) 3÷6	(03) 7÷4	(04) 9÷6
こたえ：	こたえ：	こたえ：	こたえ：

＿＿＿＿分＿＿＿＿秒

Copyright © Alpha.Inc All Rights Reserved.

割り切れるまで割ろう_10まで÷10まで(横)_問題

名前：＿＿＿＿＿＿＿＿＿＿＿＿＿＿＿＿.

割り切れるまで計算してください

(01) 6÷5	(02) 7÷8	(03) 7÷5	(04) 6÷4
こたえ：	こたえ：	こたえ：	こたえ：

＿＿＿＿分＿＿＿＿秒

Copyright © Alpha.Inc All Rights Reserved.

割り切れるまで割ろう_10まで÷10まで(横)_問題

名前：＿＿＿＿＿＿＿＿＿＿＿＿＿＿＿＿.

割り切れるまで計算してください

(01) 5÷10	(02) 6÷5	(03) 10÷8	(04) 7÷8
こたえ：	こたえ：	こたえ：	こたえ：

＿＿＿＿分＿＿＿＿秒

Copyright © Alpha.Inc All Rights Reserved.

割り切れるまで割ろう_10まで÷10まで(横)_問題

名前：＿＿＿＿＿＿＿＿＿＿＿＿＿＿＿＿.

割り切れるまで計算してください

(01) 9÷5	(02) 9÷8	(03) 3÷4	(04) 7÷10
こたえ：	こたえ：	こたえ：	こたえ：

＿＿＿＿分＿＿＿＿秒

Copyright © Alpha.Inc All Rights Reserved.

割り切れるまで割ろう_10まで÷10まで(横)_問題

名前：＿＿＿＿＿＿＿＿＿＿＿＿＿＿＿＿.

割り切れるまで計算してください

(01) 1÷2	(02) 7÷8	(03) 10÷8	(04) 5÷8
こたえ：	こたえ：	こたえ：	こたえ：

＿＿＿＿分＿＿＿＿秒

Copyright © Alpha.Inc All Rights Reserved.

割り切れるまで割ろう_10まで÷10まで(横)_問題

名前：＿＿＿＿＿＿＿＿＿＿＿＿＿＿＿＿.

割り切れるまで計算してください

(01) 3÷4	(02) 5÷10	(03) 7÷4	(04) 5÷4
こたえ：	こたえ：	こたえ：	こたえ：

＿＿＿＿分＿＿＿＿秒

Copyright © Alpha.Inc All Rights Reserved.